Asignatura: MATEMÁTICAS

SEXTO GRADO, SEMANA 24

Tema: **UNA RESPUESTA INESPERADA**

Nombre del(a) Alumno(a): _____

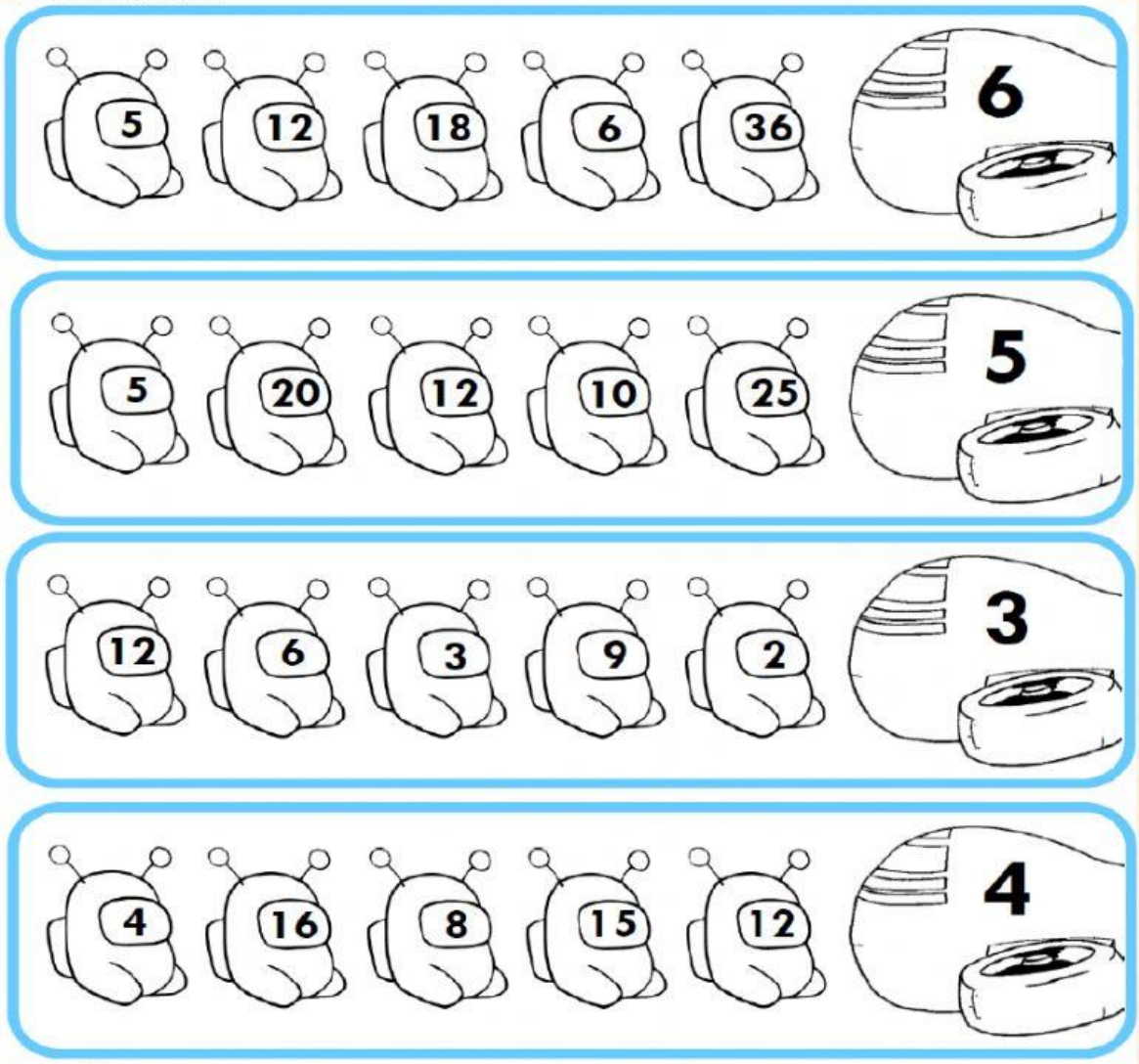

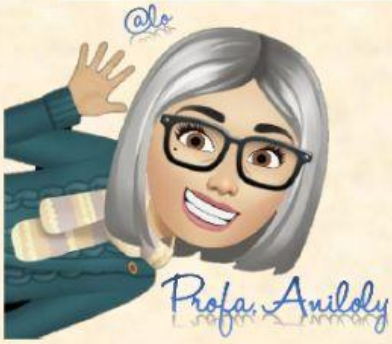

INDICACIÓN: Señala con una X a los personajes que sean múltiplos del número que aparece en la nave.

¡Bien hecho!

¡Hasta la próxima!

LIVEWORKSHEETS