Despegamos a la multiplicación

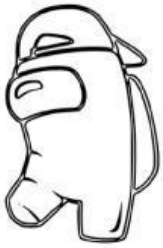

Instrucciones. Observa las imágenes y completa

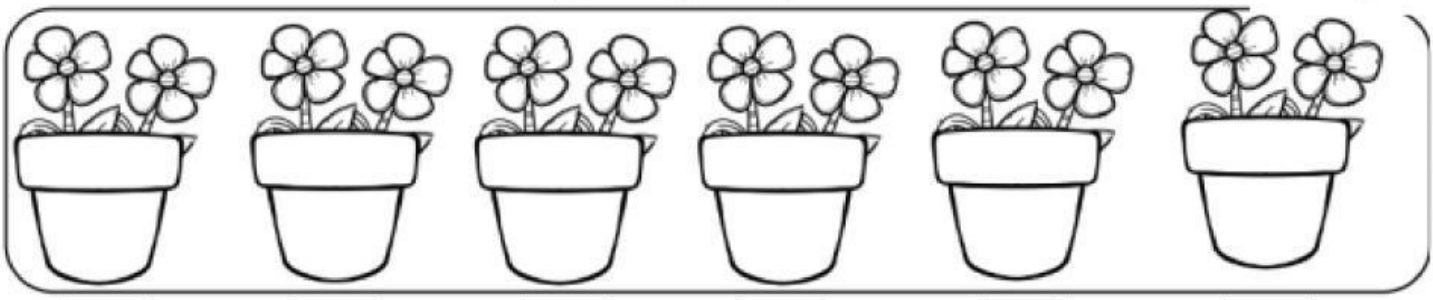

☐ + ☐ + ☐ + ☐ + ☐ + ☐

Hay ☐ maceteros. Cada macetero tiene ☐ flores.

En total hay ☐ flores.

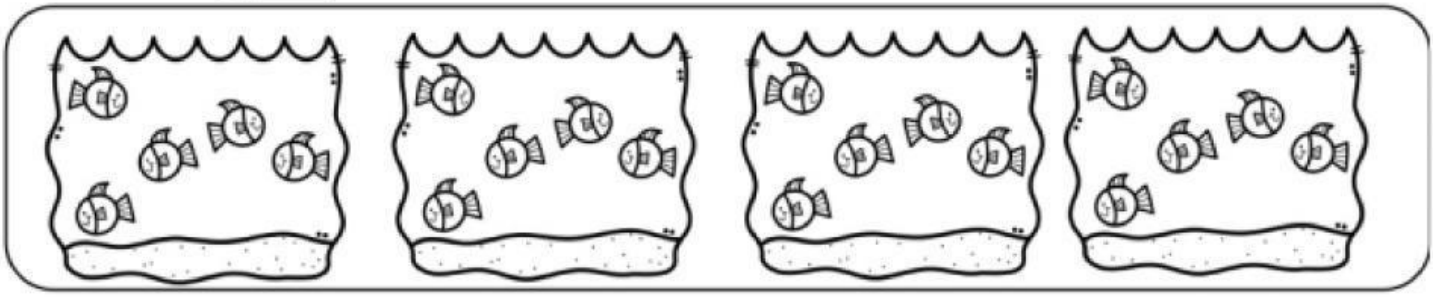

☐ + ☐ + ☐ + ☐

Hay ☐ peceras. Cada pecera tiene ☐ peces.

En total hay ☐ peces.

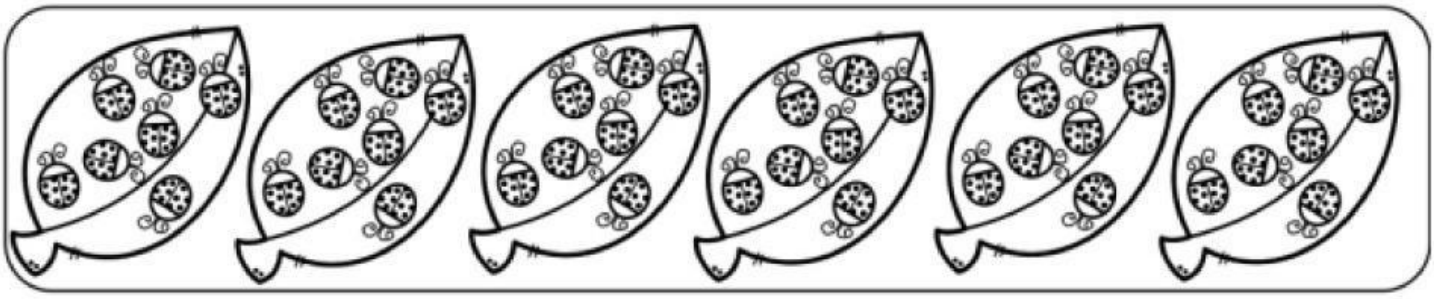

☐ + ☐ + ☐ + ☐ + ☐ + ☐

Hay ☐ hojas. Cada hoja tiene ☐ bichos.

En total hay ☐ bichos.

LIVEWORKSHEETS