CEIP Adriano del Valle. Sevilla

Área de otros polígonos

Observa Los cuadros del interior de los cuadriláteros y averigua sus áreas: Recuerda ■ =cm^2

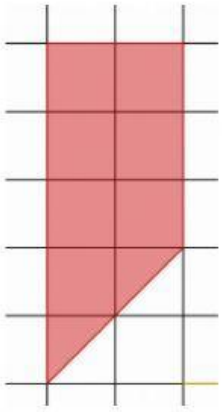

Área cm^2

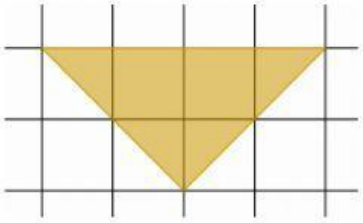

Área cm^2

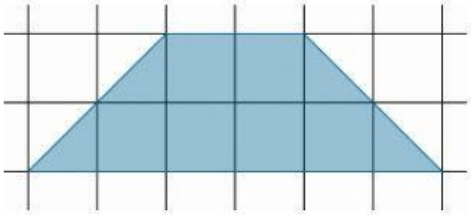

Área cm^2

Ahora calcula las superficies de estas figura. Y recuerda:

■ =cm^2

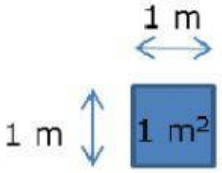

Área cm^2

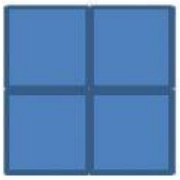

Área cm^2

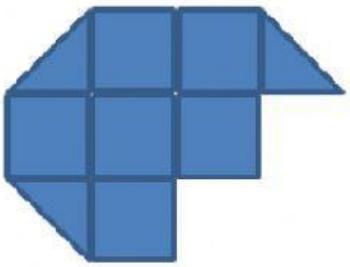

Área cm^2

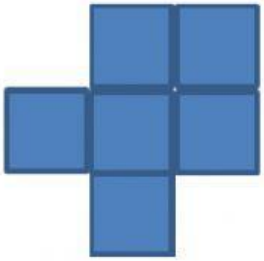

Área cm^2

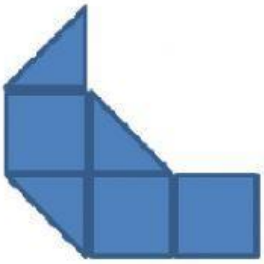

Área cm^2

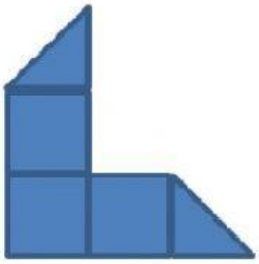

Área cm^2

LIVEWORKSHEETS

Ahora calcula las superficies coloreadas de estas figura. Y recuerda:

=cm^2

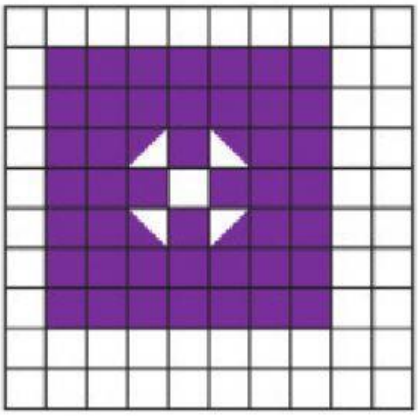

Área cm^2

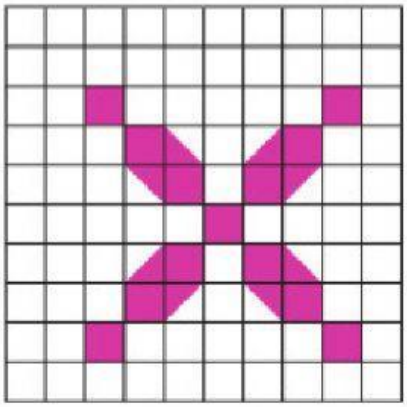

Área cm^2

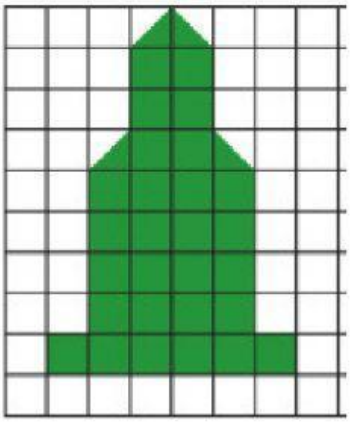

Área cm^2

LIVEWORKSHEETS