Esc. Primaria “Centenario de la Revolución Mexicana”
Ciclo Escolar 22-23

Nombre: _____ Grado/grupo:_____

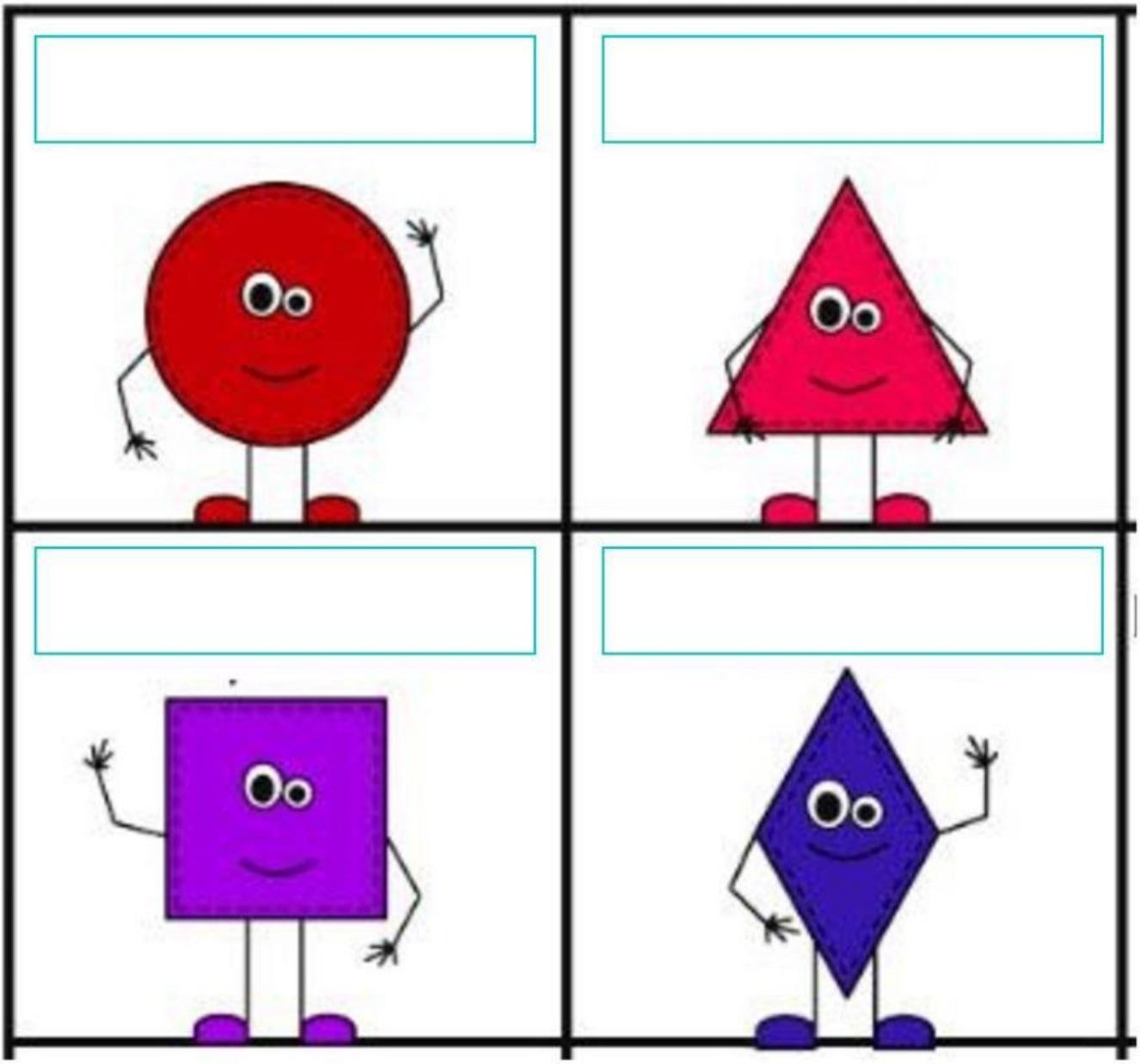

Instrucción. Escribe el nombre de cada figura geométrica. (/)

LIVEWORKSHEETS