Encontre as coordenadas dos objetos na tabela e escreva abaixo:

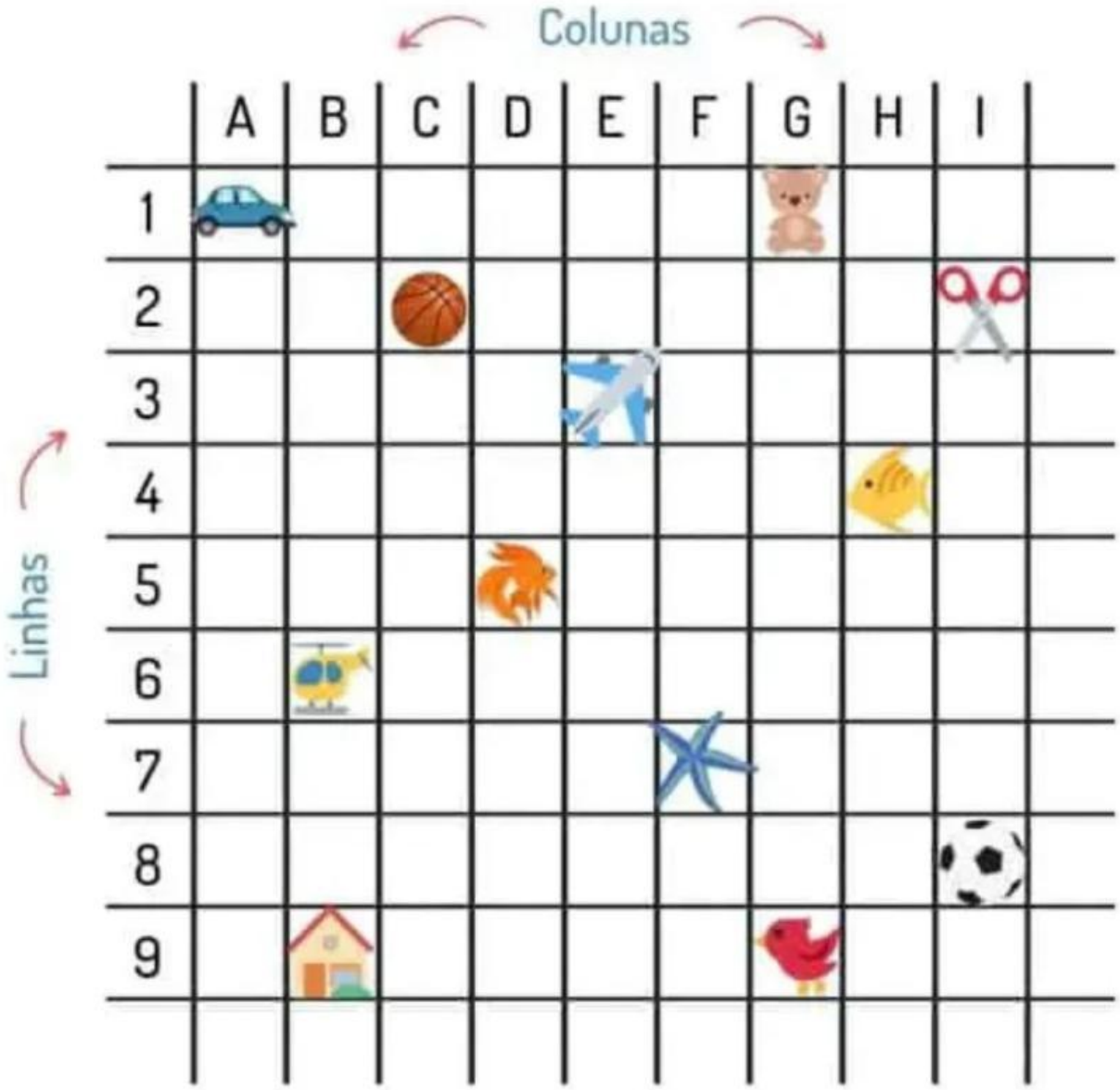

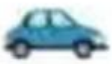

(A , 1)
Coluna Linha

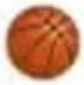

(..... , ...)

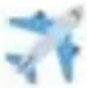

(..... , ...)

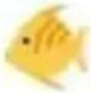

(..... , ...)

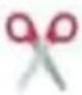

(..... , ...)

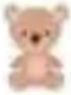

(..... , ...)

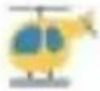

(..... , ...)

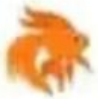

(..... , ...)

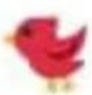

(..... , ...)

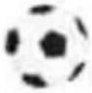

(..... , ...)

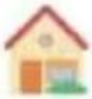

(..... , ...)

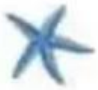

(..... , ...)

LIVEWORKSHEETS