Nombre_____ Grupo_____Fecha_____

Tipos de intervalos

Selecciona el tipo de intervalo (melódico, armónico) encontrado en cada compas.

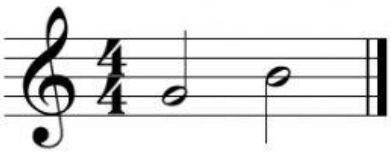

2

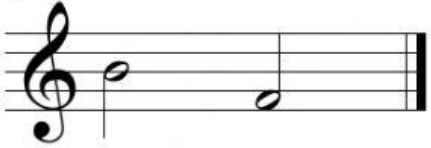

3

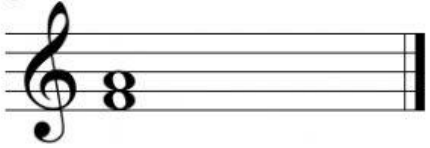

4

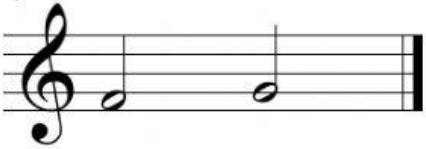

5

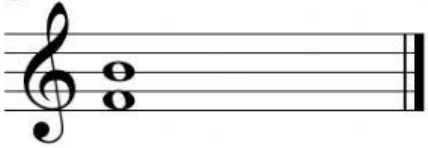

6

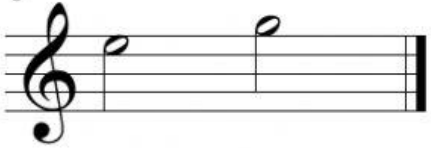

7

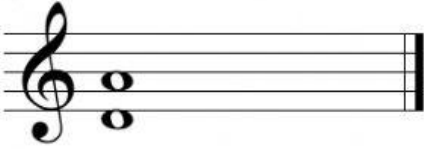

8

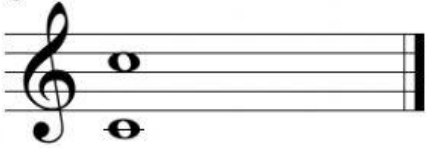

9

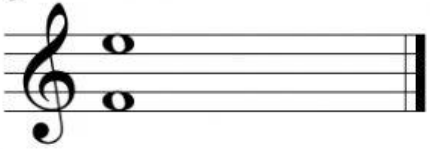

10

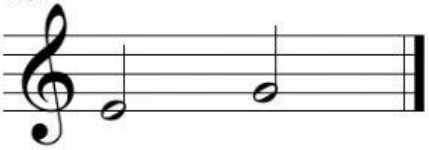

11

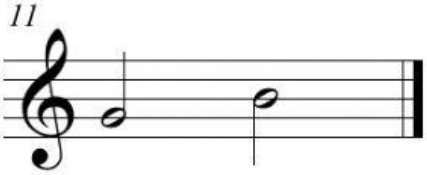

12

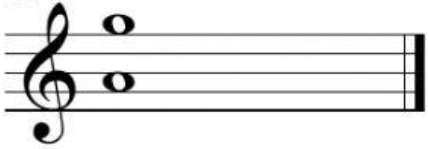

LIVEWORKSHEETS

Notas en el espacio

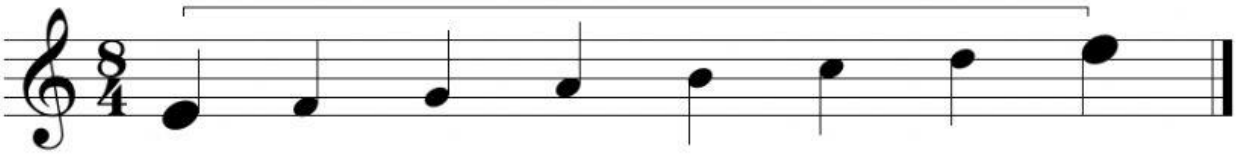

En el siguiente intervalo caben 8 notas

Observa cuidadosamente y determina
...si cada uno de los intervalos siguientes son ascendentes o descendentes
... cuantas notas caben en cada intervalo

2

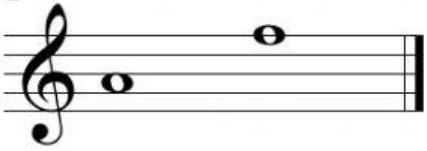

3

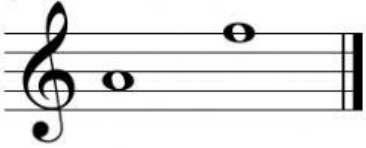

4

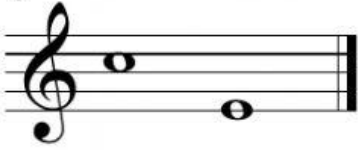

5

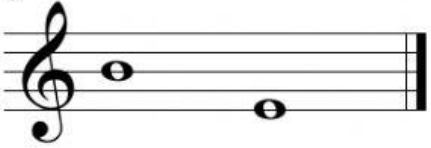

6

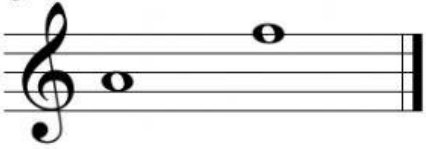

7

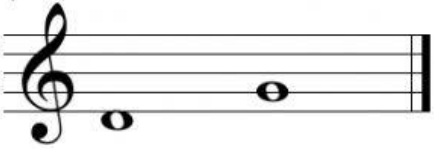

8

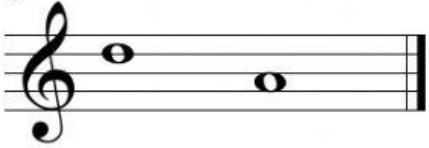

9

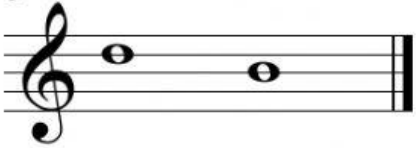

10

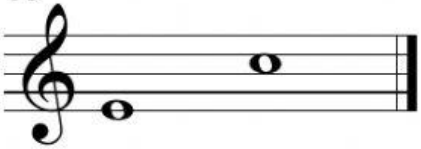

11

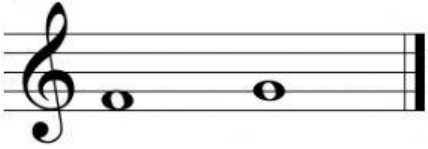

12

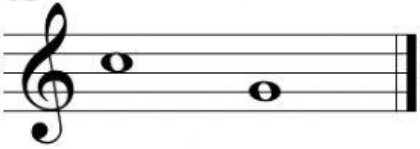

13

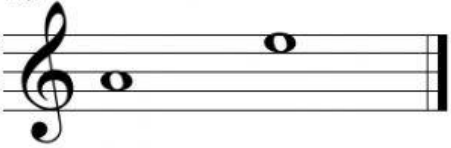

LIVEWORKSHEETS

Nombre:_____Grupo:_____Fecha:_____

EM 2049 Identificacion de intervalos en su forma cuantitativa.

Identifica los intervalos existentes en cada par de notas y selecciona el numero correspondiente.

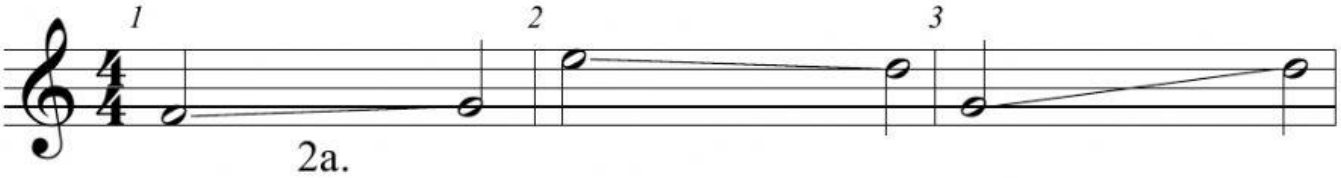

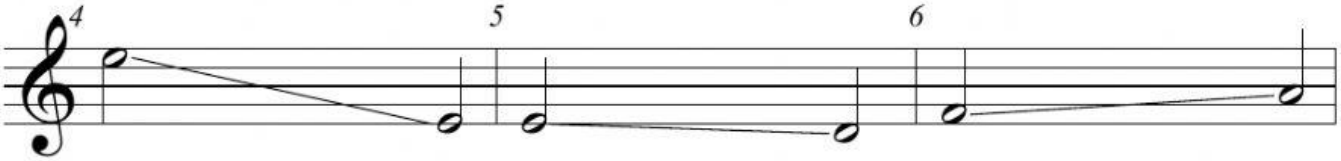

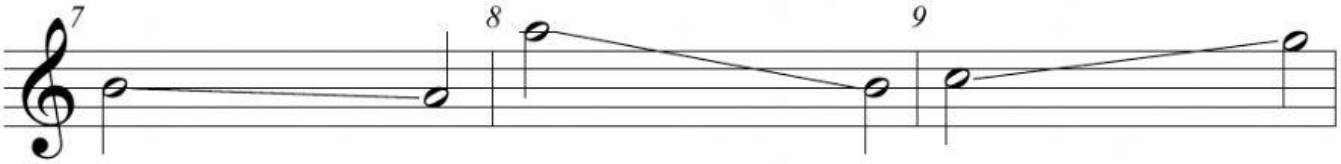

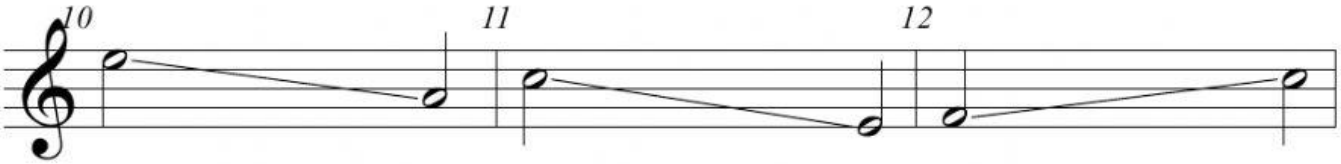

LIVEWORKSHEETS

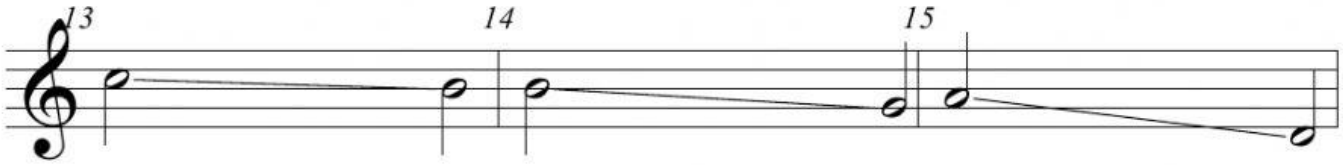

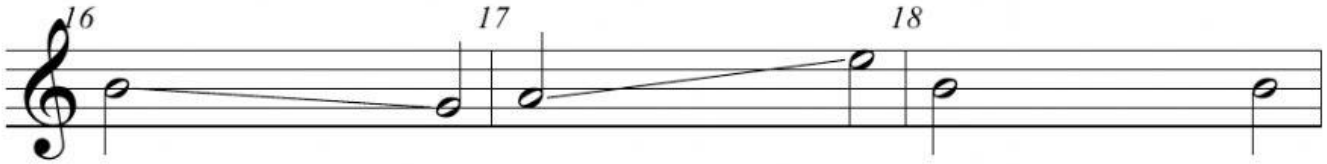

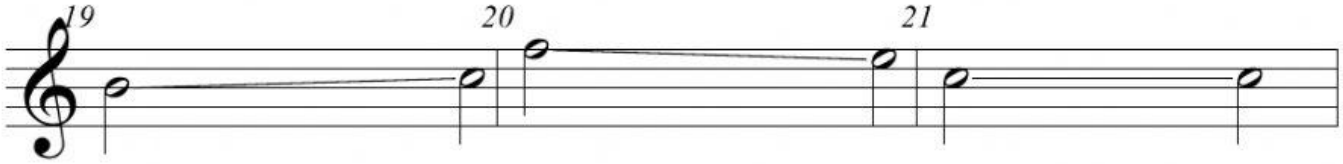

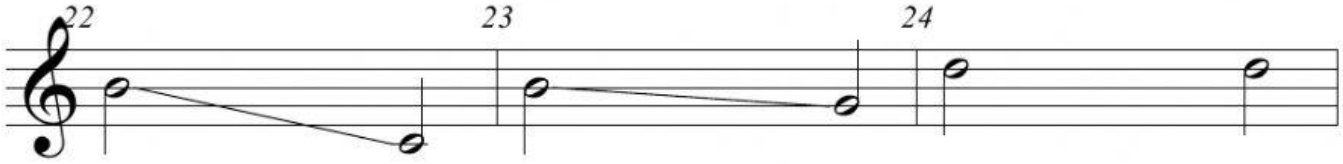

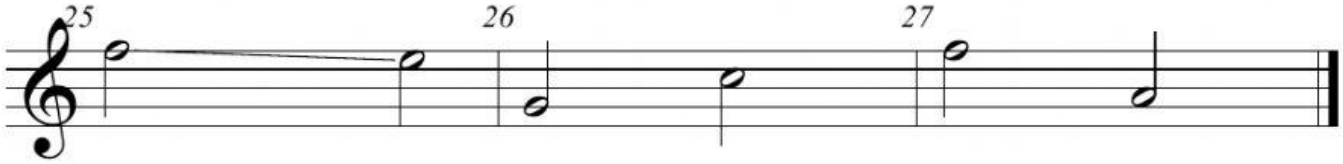

LIVEWORKSHEETS