1.

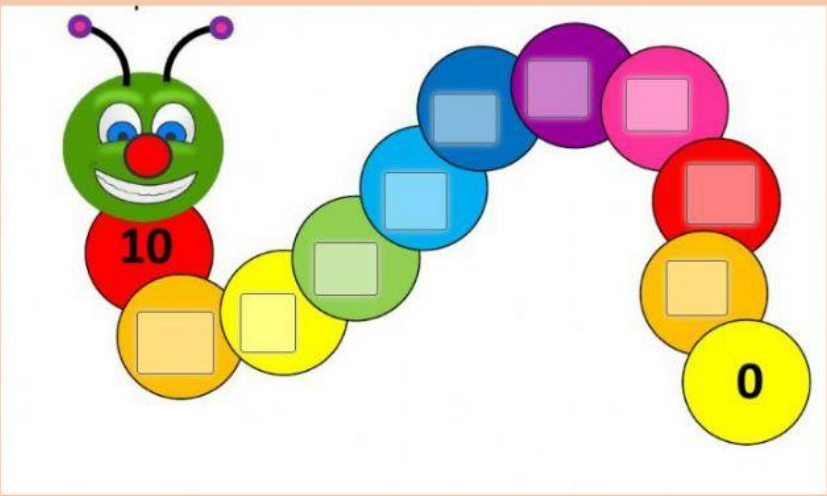

Completa contando hacia atrás

2.

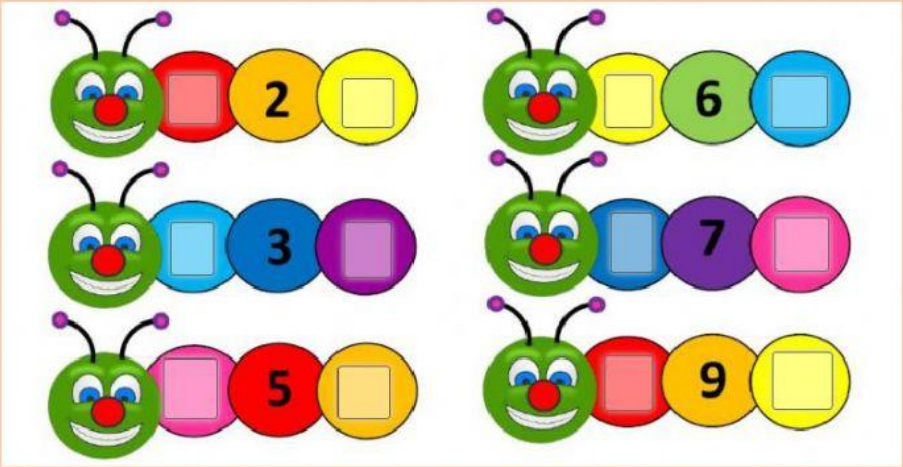

Escribe el número anterior y el posterior

3.

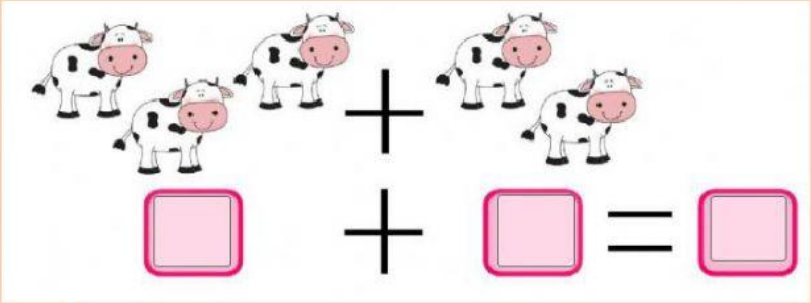

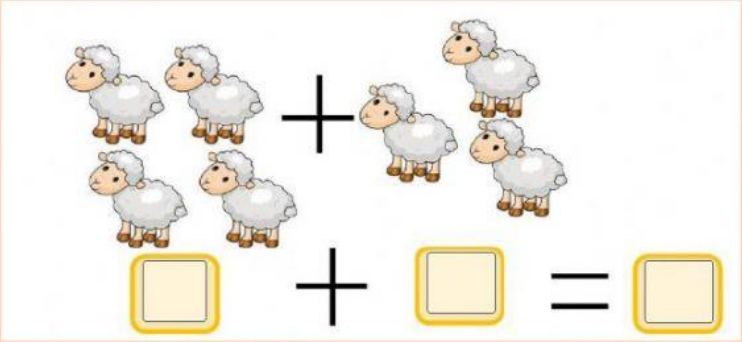

Realiza las siguientes sumas con animalitos domésticos

LIVEWORKSHEETS

4.

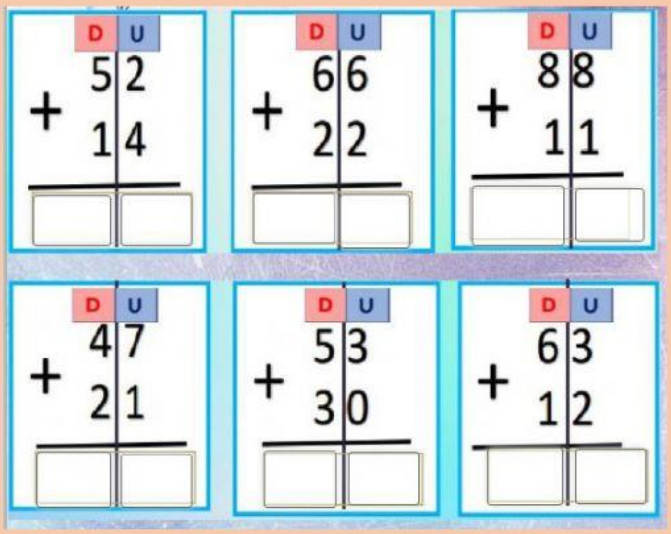

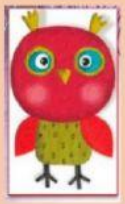

Escribe los resultados de las sumas. Comienza por las Unidades

5.

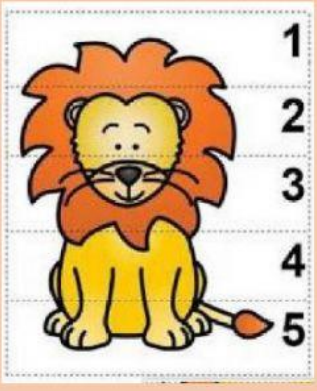

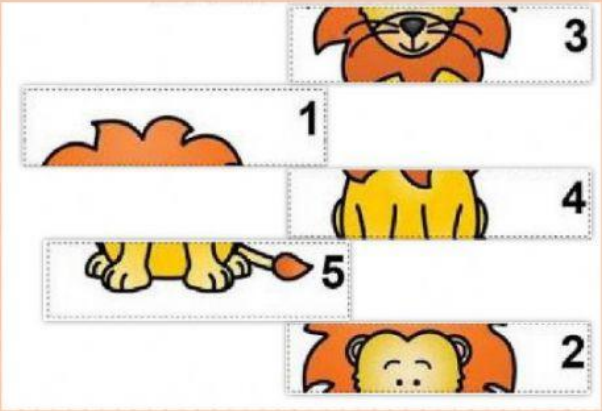

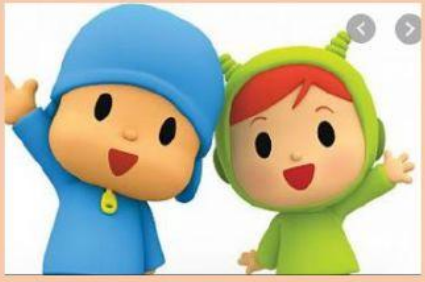

Arma el siguiente rompecabezas

FELICITACIONES

DOCENTE
KAREN MACIAS

LIVEWORKSHEETS