3º REPASO PRIMER TRIMESTRE

1.

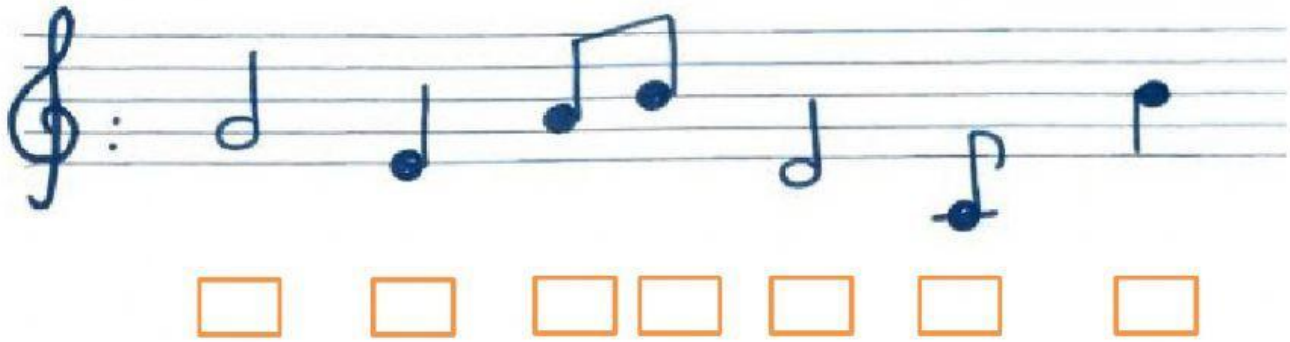

Escribe debajo el nombre a cada nota:

2.

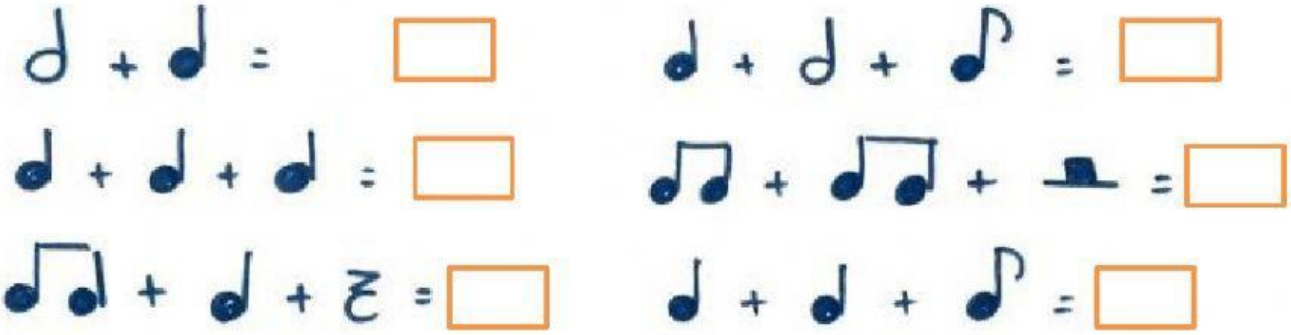

Suma las siguientes figuras musicales y escribe el resultado.

3.

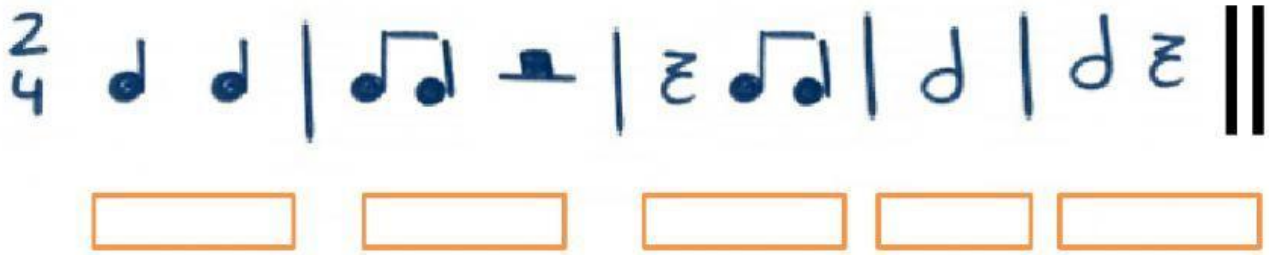

Escribe debajo de cada compás la palabra **BIEN** o **MAL**, según si suman los tiempos que se indican en el compás (2 tiempos).

4. Numera los timbres de los instrumentos por orden de escucha:

1. ☐
2. ☐
3. ☐
4. ☐
5. ☐
6. ☐

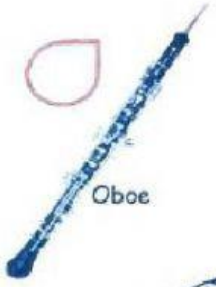

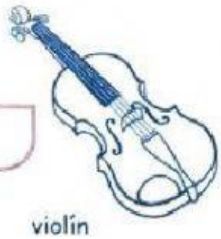

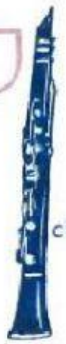

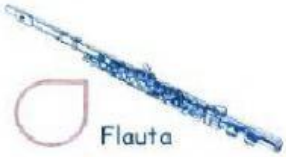

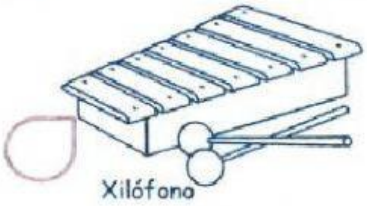

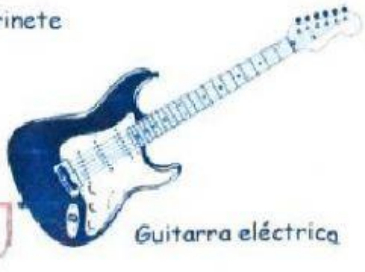

5. Elige la familia a la que pertenece cada instrumento entre las opciones dadas.

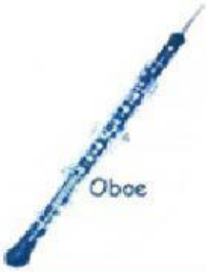

☐

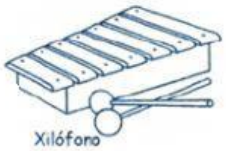

☐

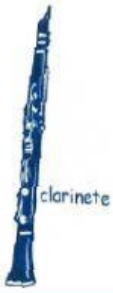

☐

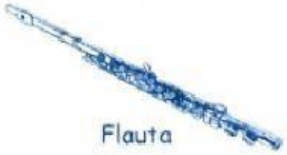

☐

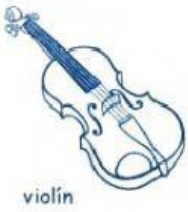

☐

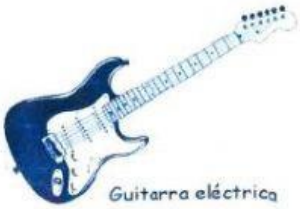

☐