Conta le forme e scrivi il numero in basso.

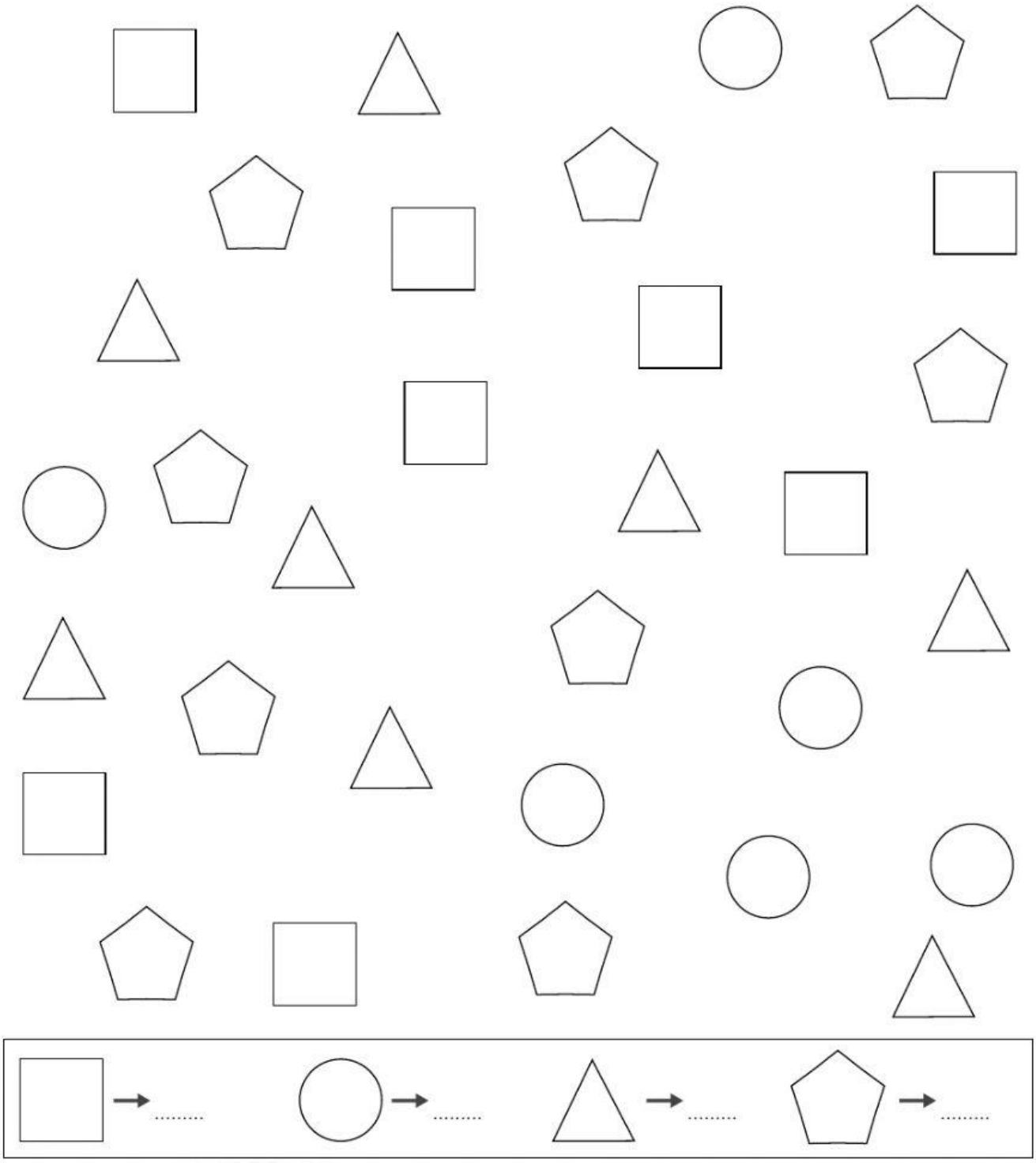

NOME: .....

COGNOME: .....

DATA: .....

Contare in senso progressivo e regressivo e per salti di 2, 5, 10

© Gruppo Editoriale il capitello