Tacha para restar; comienza de izquierda a derecha. Luego escribe la diferencia.

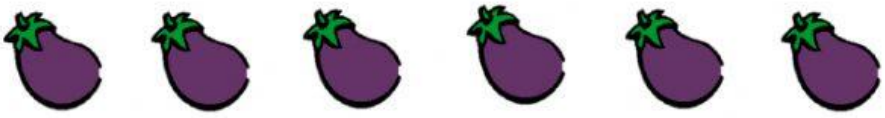 6 – 2 = ☐	X X
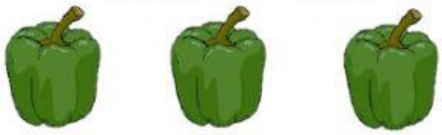 3 – 1 = ☐	X
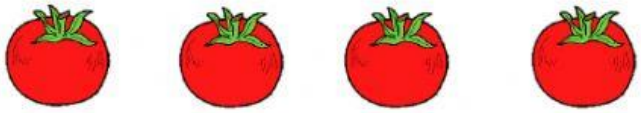 4 – 2 = ☐	X X
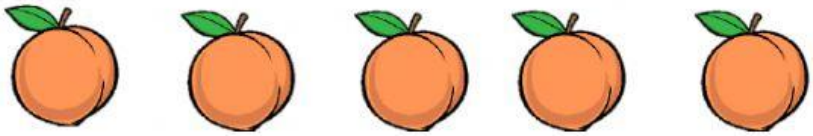 5 – 4 = ☐	X X X X