Mapas Felices

1.

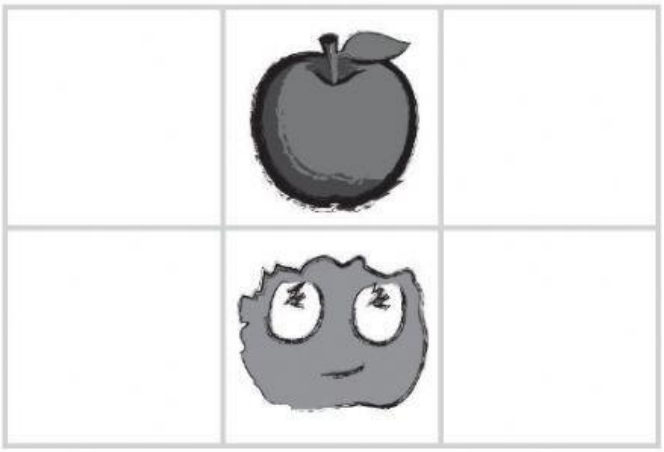

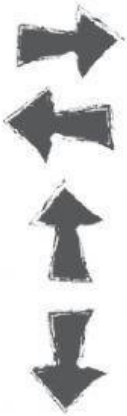

¿Qué camino debe dar el Flurb para llegar a la fruta?

2.

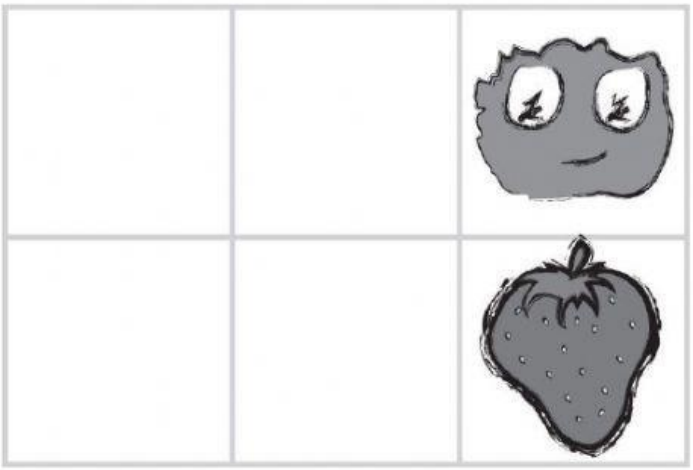

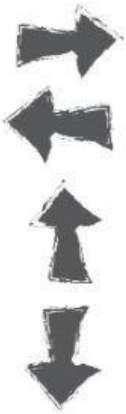

¿Qué camino debe dar el Flurb para llegar a la fruta?

Mapas Felices

3.

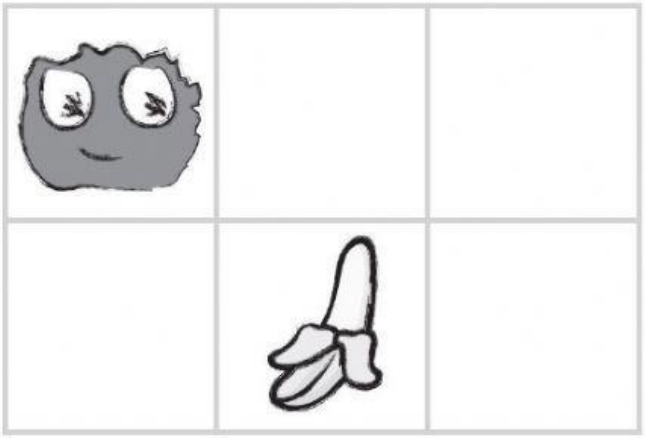

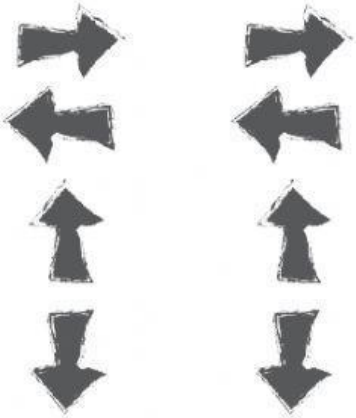

¿Cuáles son los dos caminos que debe dar Flurb para llegar a la fruta?

4.

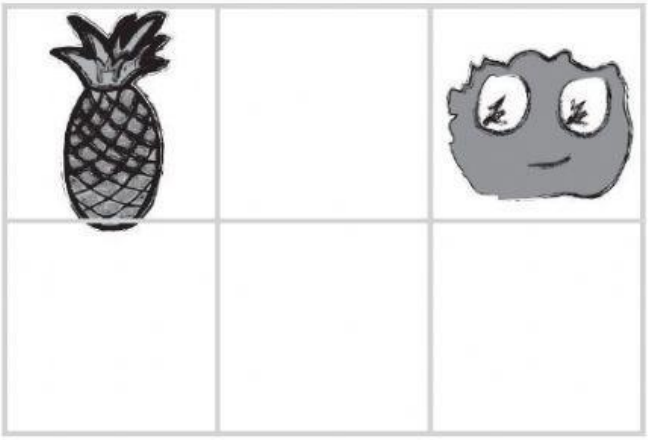

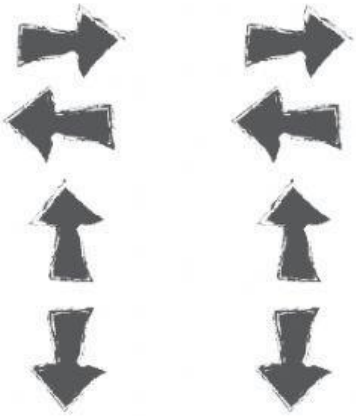

¿Cuáles son las dos vías que debe dar Flurb para llegar a la fruta?

Mapas Felices

5.

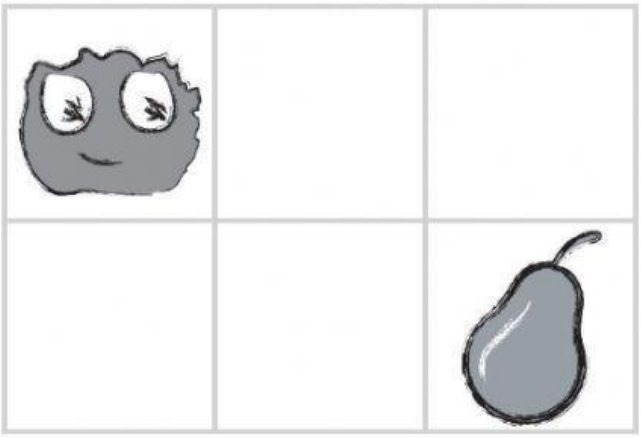

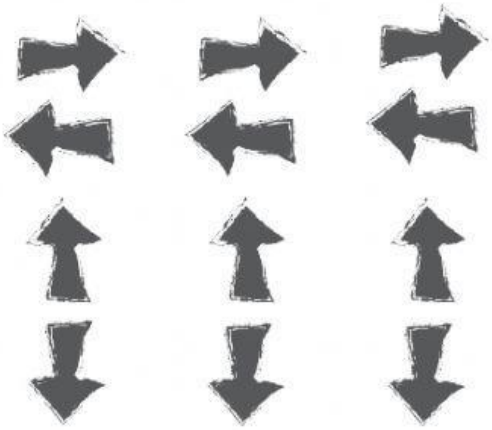

¿Qué debe hacer el Flurb para llegar a la fruta?

6.

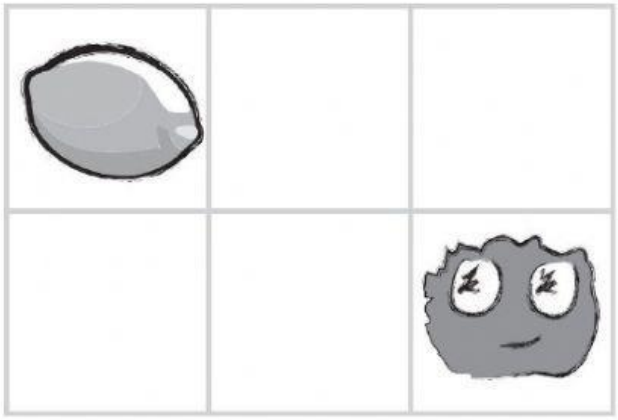

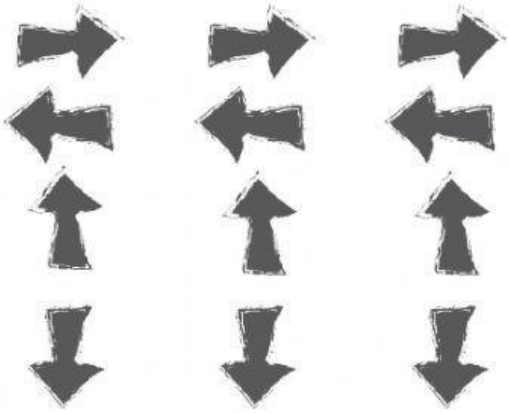

¿Qué debe hacer el Flurb para llegar a la fruta?