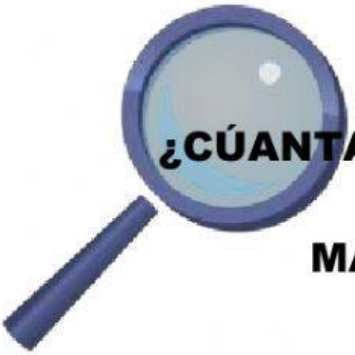

¿CÚANTAS MARIPOSAS HAY EN CADA TARJETA?

MARCA LA RESPUESTA CORRECTA.

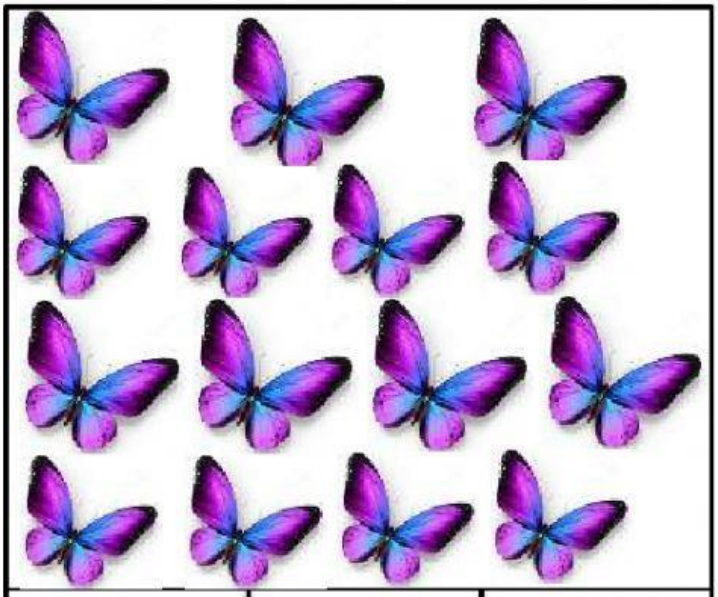

17	15	16

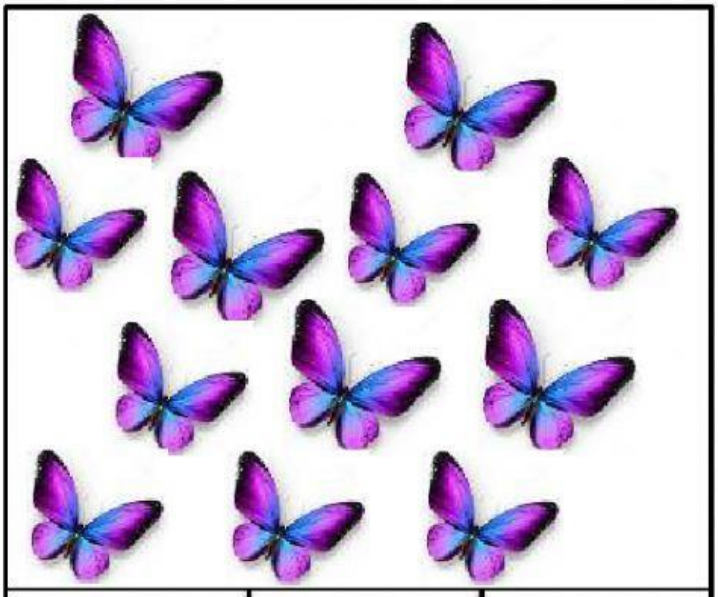

10	15	12

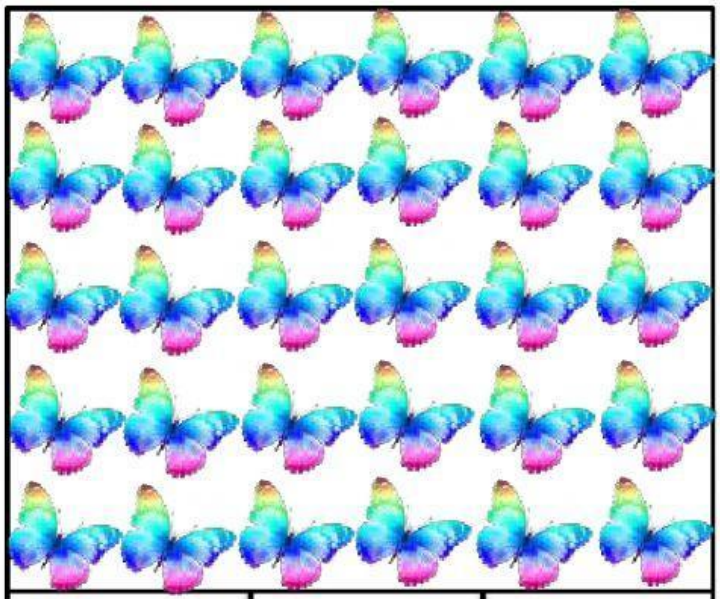

29	30	20

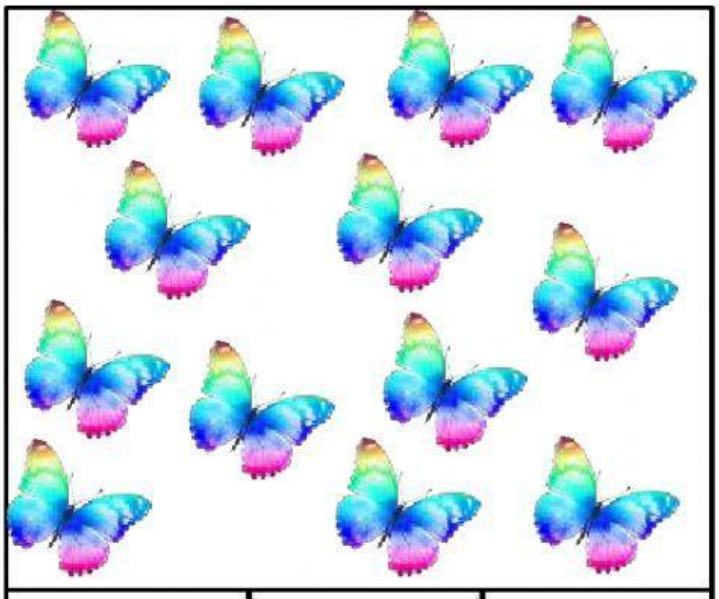

17	15	13