CUERPOS GEOMÉTRICOS

LOS CUERPOS GEOMÉTRICOS TIENEN NOMBRES Y CARACTERÍSTICAS ESPECIALES.
OBSERVA…

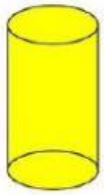	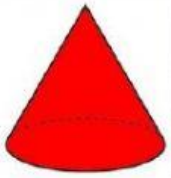	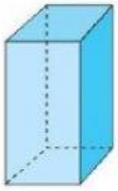	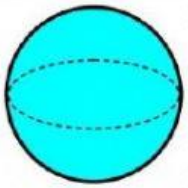	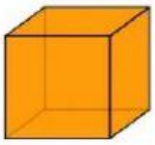	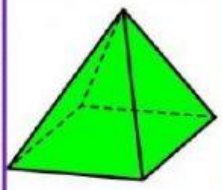
CILINDRO	**CONO**	**PRISMA**	**ESFERA**	**CUBO**	**PIRÁMIDE**

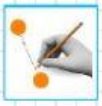

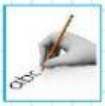

AHORA YA SABES LOS NOMBRES DE LAS FORMAS QUE TE RODEAN

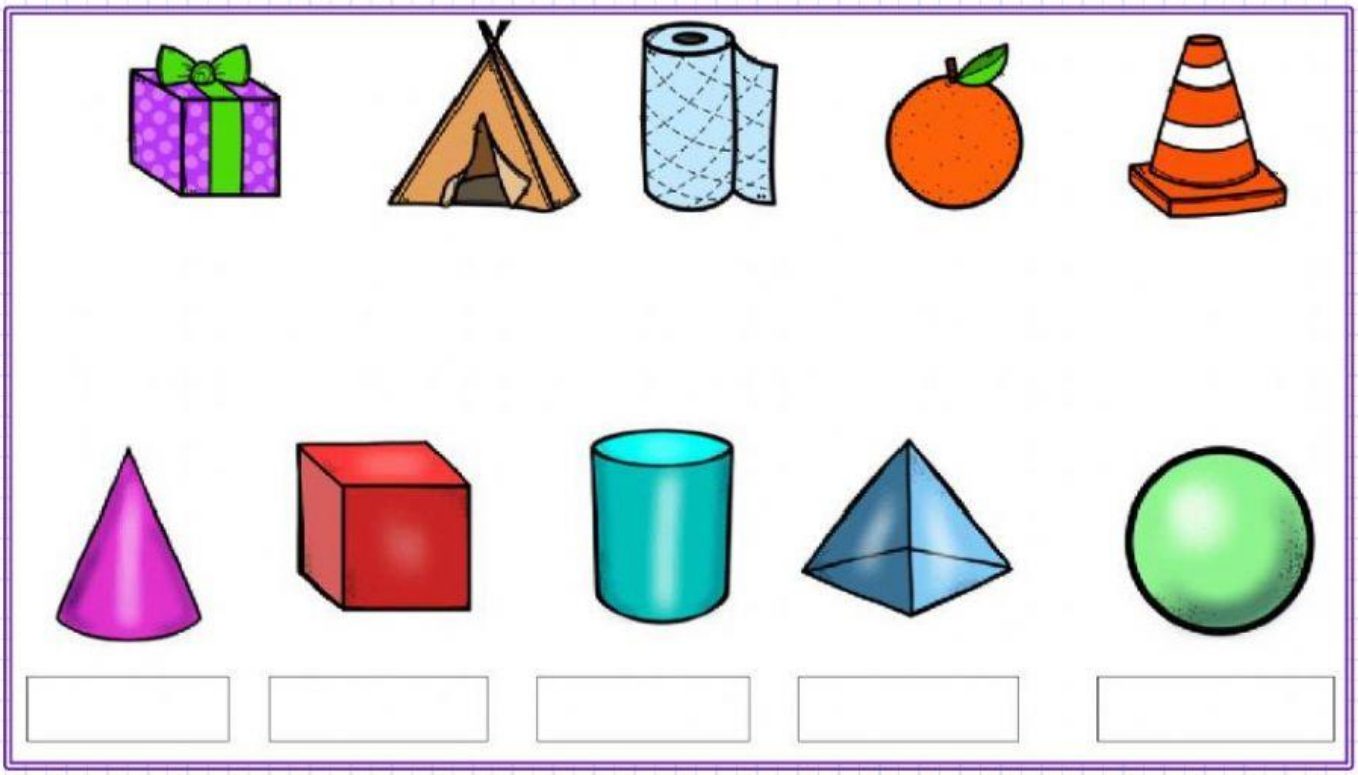

UNE CADA OBJETO CON EL CUERPO GEOMÉTRICO
Y LUEGO ESCRIBE EL NOMBRE DE CADA UNO.