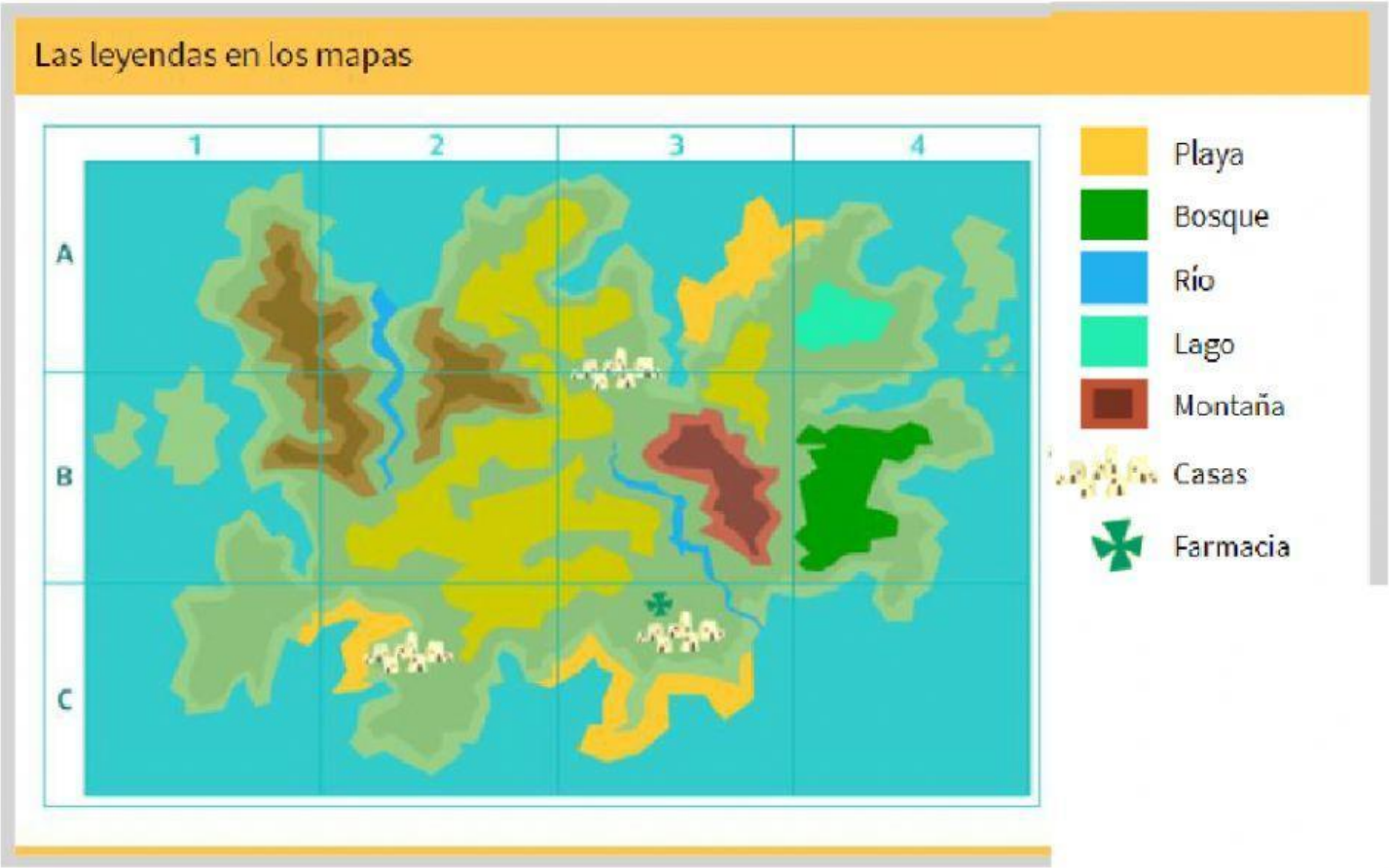

Escribe en que casillas del mapa se encuentran los elementos de la leyenda:

| | |
|---|---|
| Playa | 2C, 3A, 3C |
| Bosque | |
| Río | |
| Lago | |
| Montaña | |
| Casas | |
| Farmacia | |