Unidad 1 – Cómo nos organizamos

Matemáticas

2020 - 2021

1.

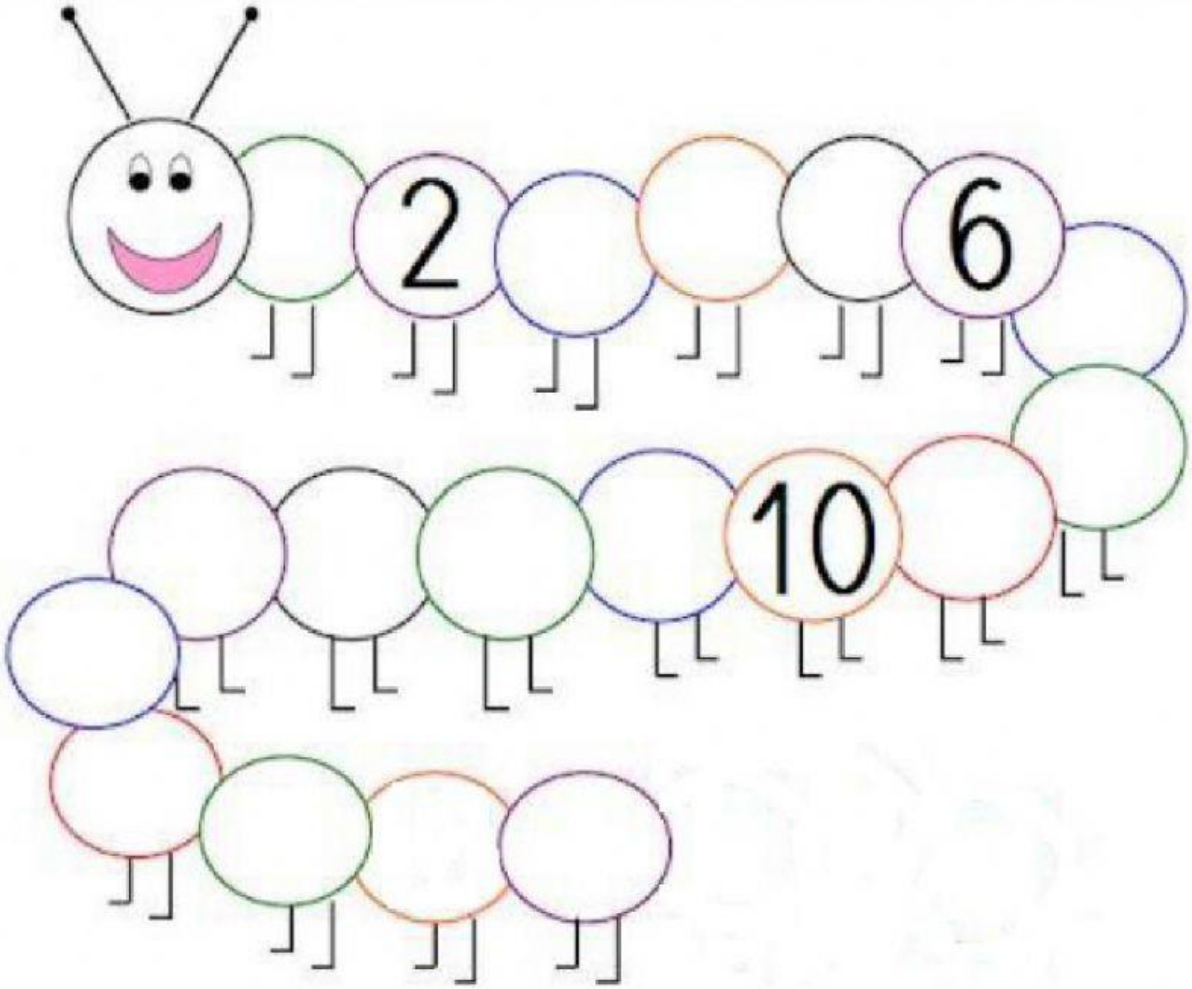

Completa el gusanito con los números del 0 al 19.

Reconoce y escribe los números del 0 al 19.	0, 25 ptos c/u

2.

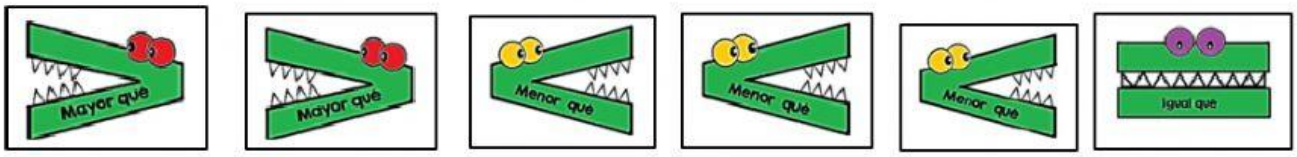

Compara los números y coloca los cocodrilos correctos según sean mayor que, menor que, igual que.

7		9
10		5
14		17
18		18
12		15
4		2

Compara cantidades y escribe el signo correctamente.	1 pto. c/u