ESCRIBE LOS AMIGOS DEL 6.

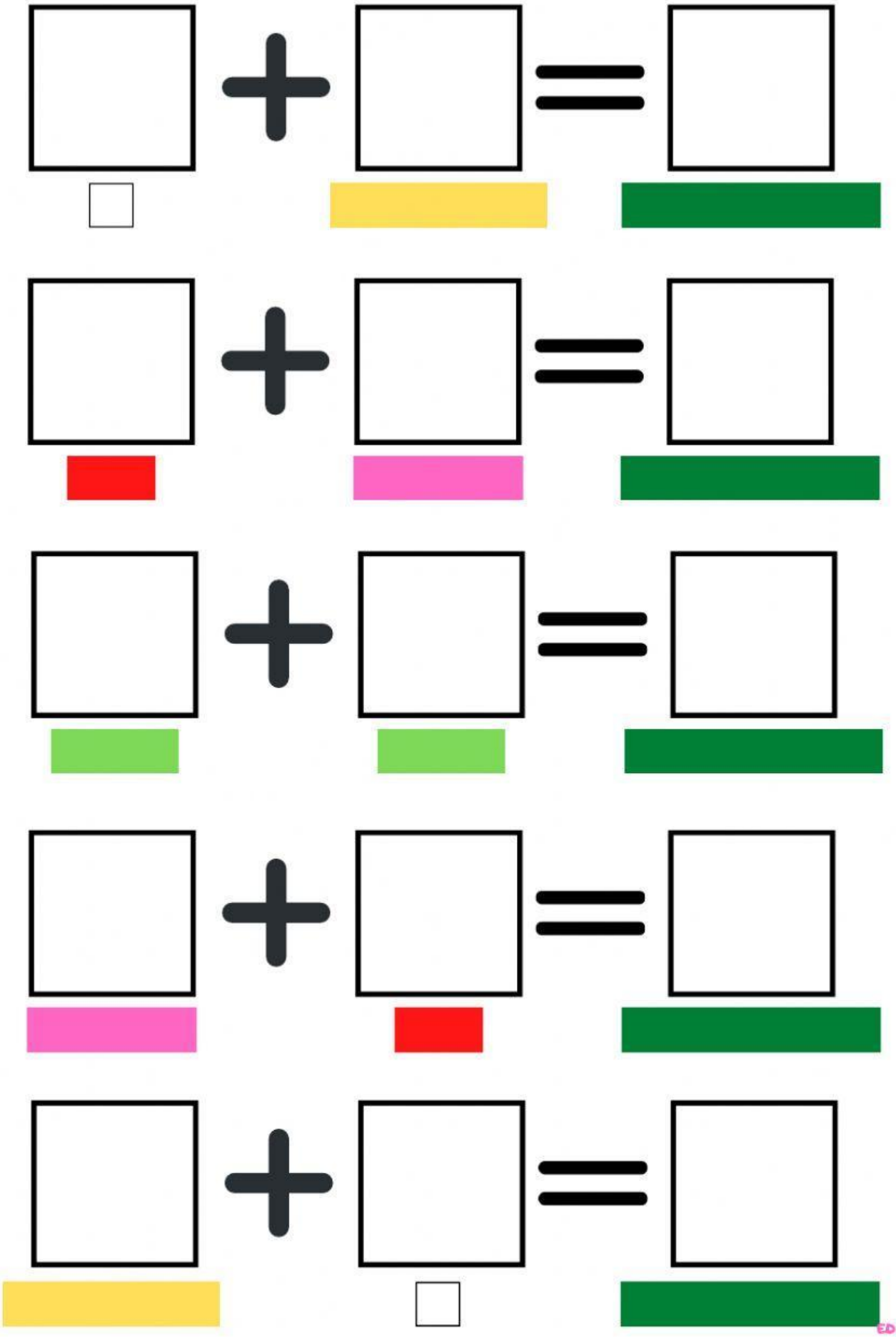

ED. INFANTIL

CEIP EN ARUCAS