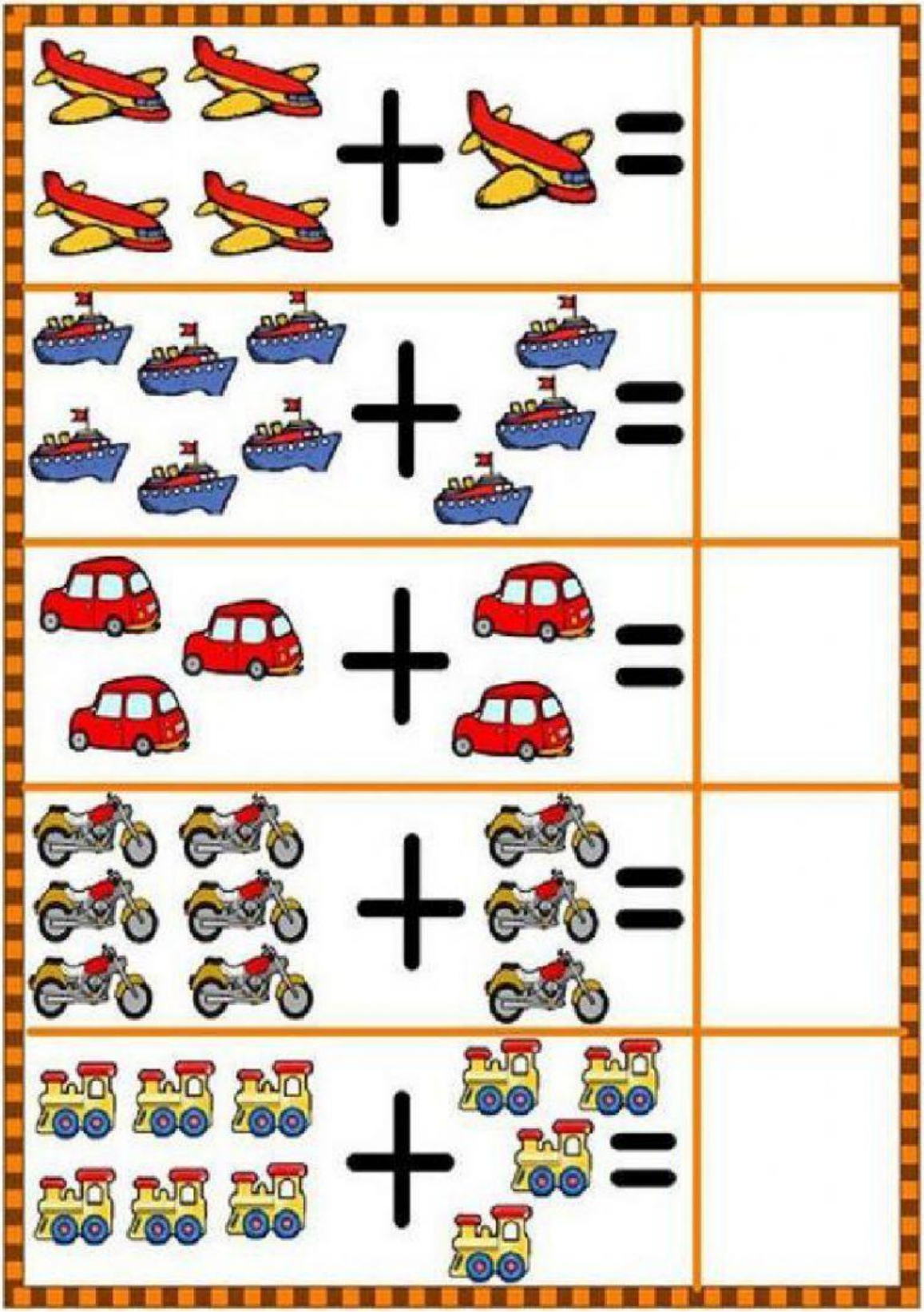

Instrucciones: cuenta la cantidad de elementos de cada conjunto y resuelve las sumas. Coloca la respuesta correcta en el espacio vacío.

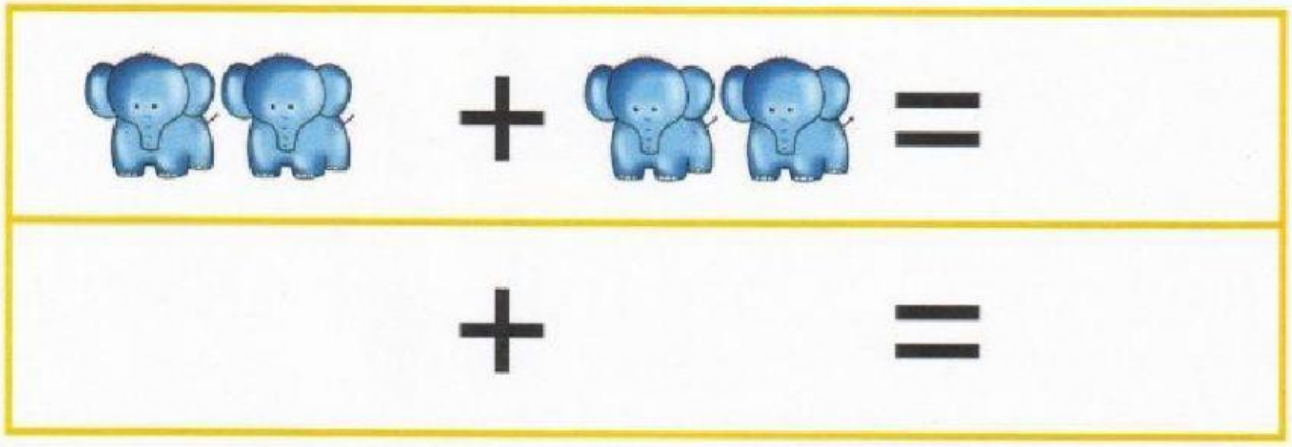

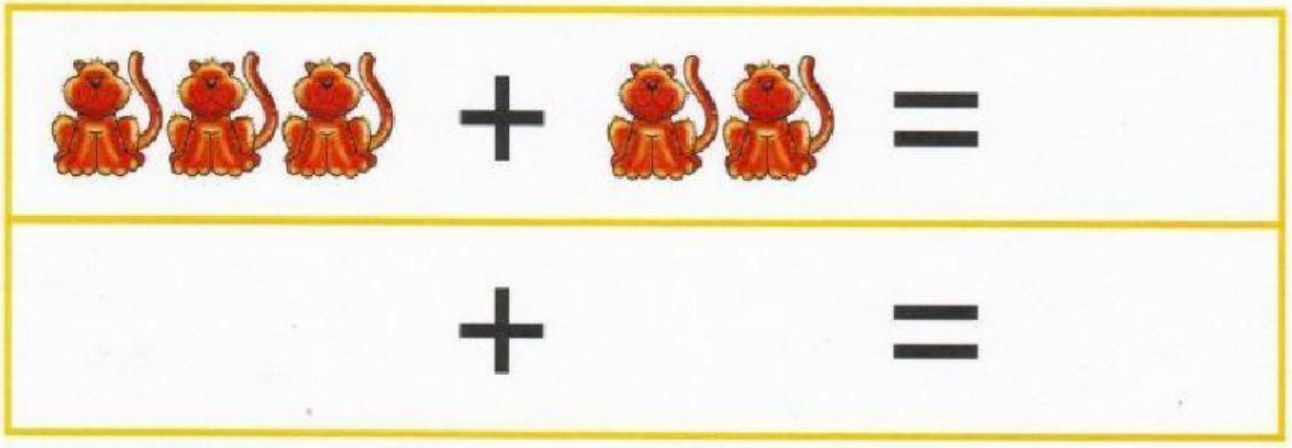

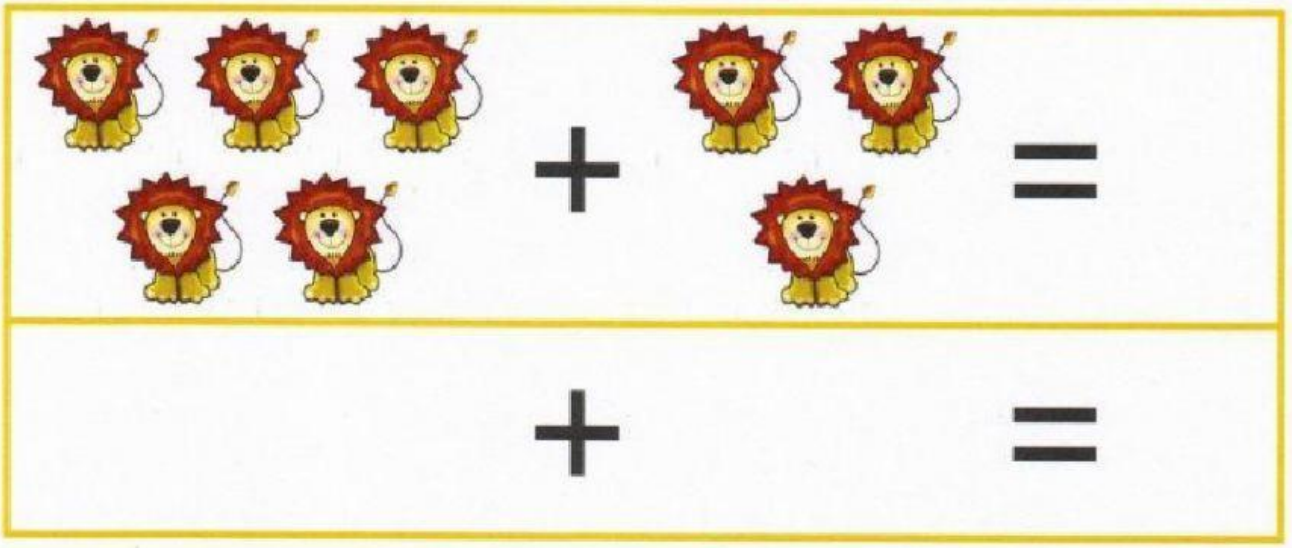

Instrucciones: Observa. Cuenta los elementos de cada conjunto y resuelve las sumas. Llena cada cuadrito con el número correspondiente.