Estudante 6º Ano

Profª

Perímetro e Área - POLIMINÓS

Poliminós são figuras geométricas planas formada por quadrados iguais, conectados entre si por um dos lados.

Agora complete a tabela seguindo o exemplo com as informações pedidas:

POLIMINÓ	Nº DE LADOS	NOME DO POLÍGONO	PERÍMETRO	ÁREA
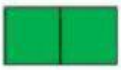	**4**	**quadrilátero**	**6**	**2**
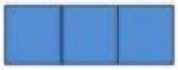				
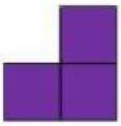				
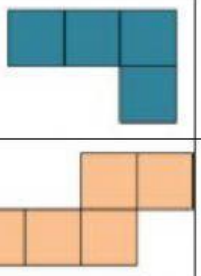				
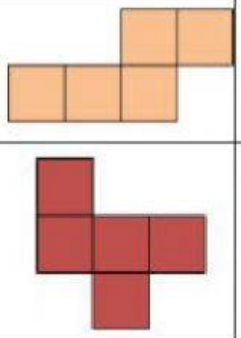				
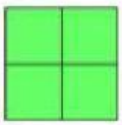				
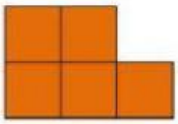				
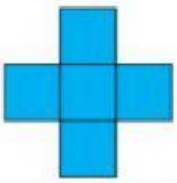				

Deixe o seu comentário sobre a atividade.