Cada cuadrado debajo representa un entero.

¿Qué número decimal representa la parte coloreada en cada inciso?

Escribe la respuesta con números en los rectángulos.

a)

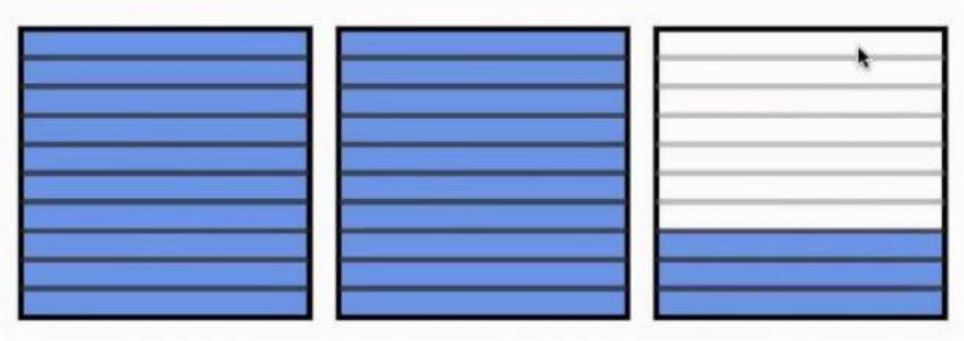

b)

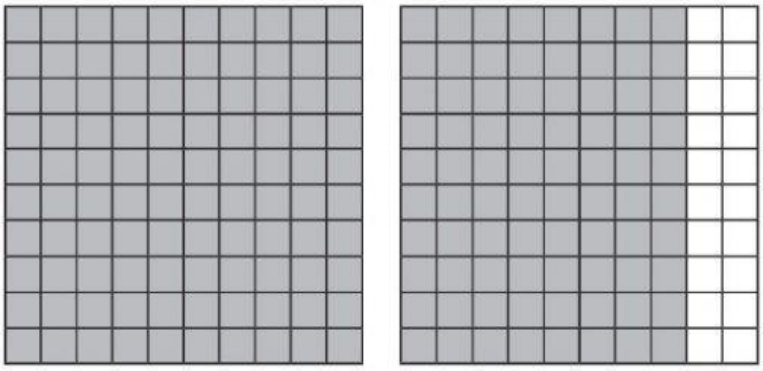

c)

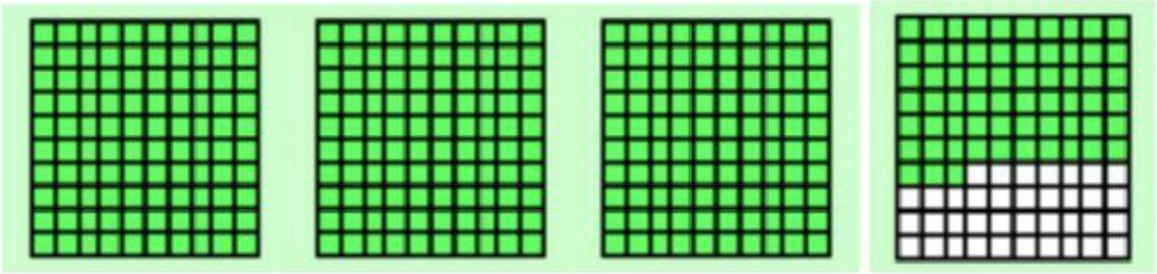

d)

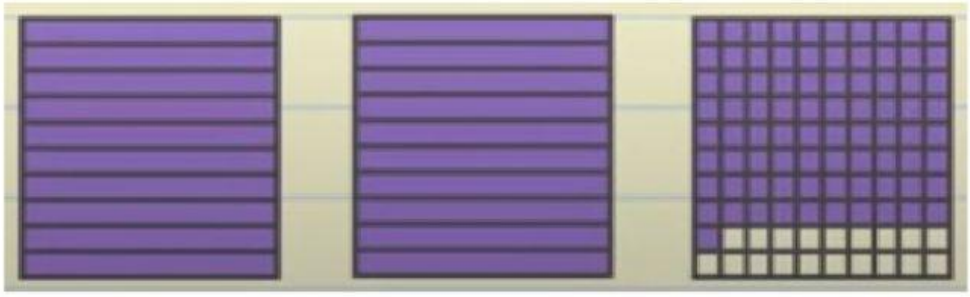