- Anote el nombre correcto de cada definición e imagen.

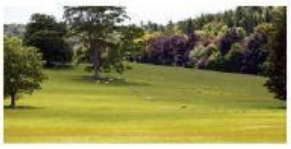		X
X		Zonas en la superficie terrestre ubicadas entre montañas.
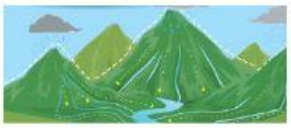		X
X		Son elevaciones que se caracterizan por su altitud e inclinaciones.
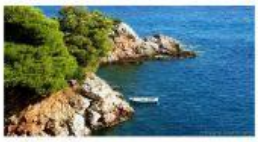		X