Thiago y Nacho jugaban a los dados mientras los chicos atendían "Los cocineritos".

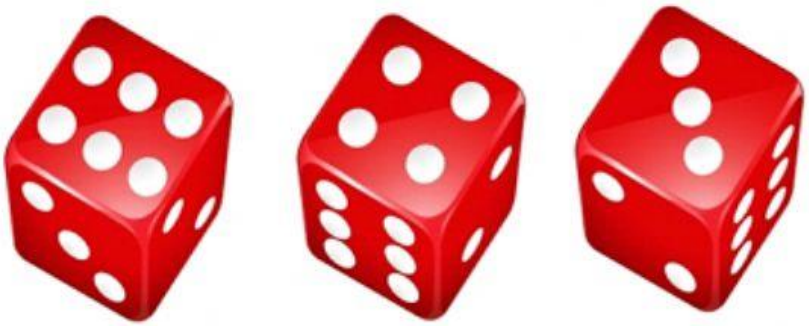

Observa los dados y escribe el número que formaban en cada jugada.

c d u

_____

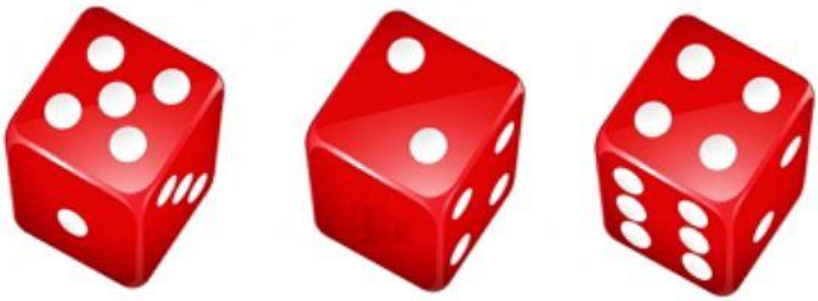

c d u

_____