Escribí tu nombre:

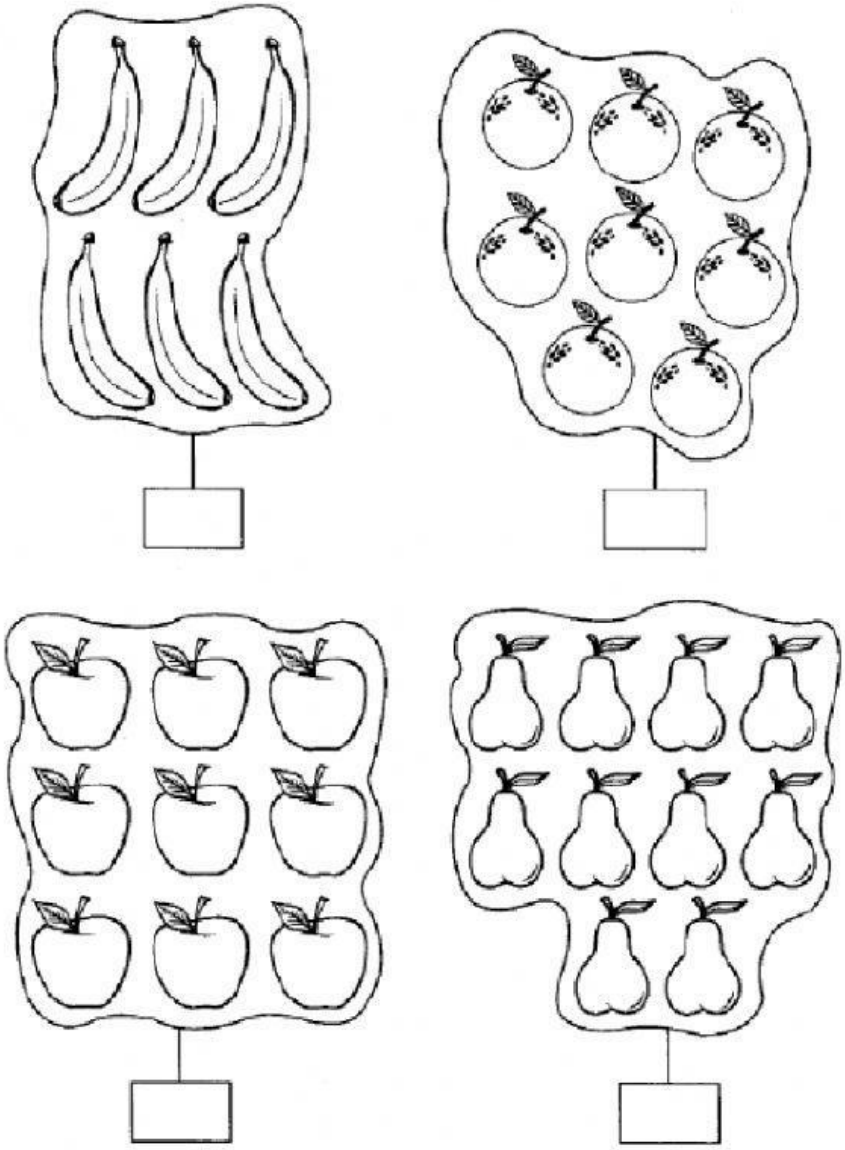

Cuenta y coloca el número que corresponde en cada conjunto.

Escribe la cantidad de manzanas y plátanos que compro maría y el total de frutas en su casillero correspondiente. Luego. Transcribe el ejercicio de la suma en el recuadro inferior.

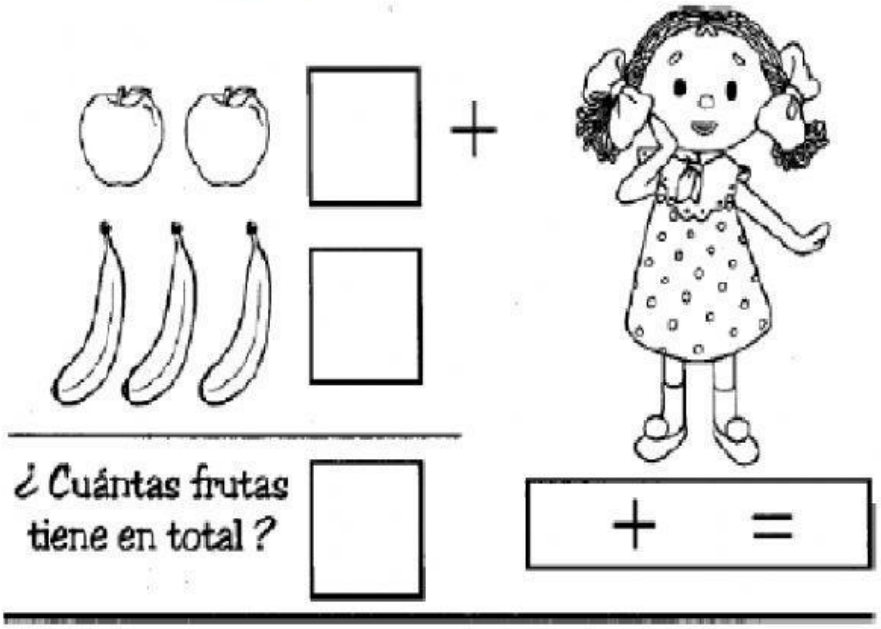

María fue al mercado y compro.

9 **Escribe** la cantidad de perritas y perritos que tuvo perlita y el total de perritos que tiene en los casilleros correspondientes.

Mi perrita Perlita tuvo perritas y perritos:

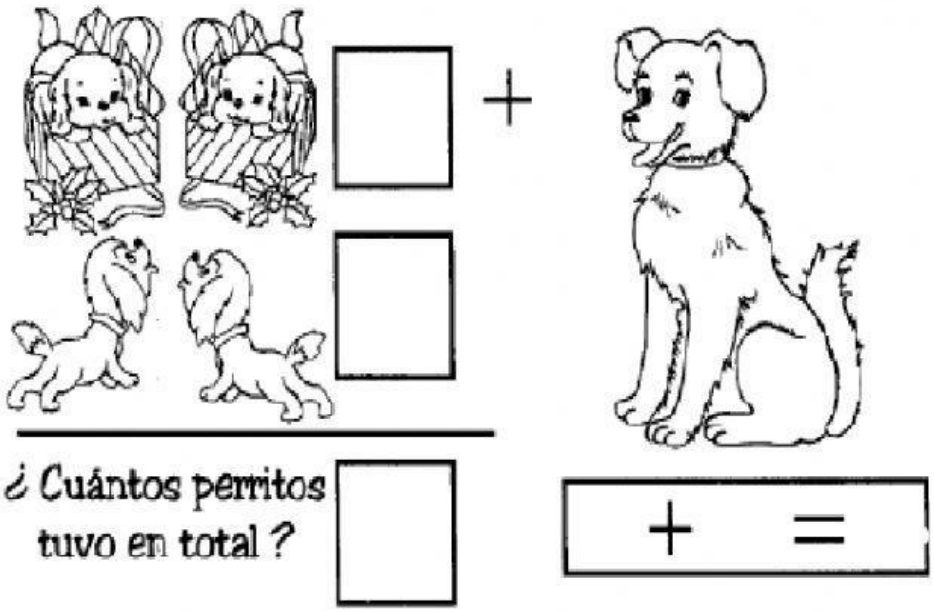

Escribe los números que faltan y completa la suma.

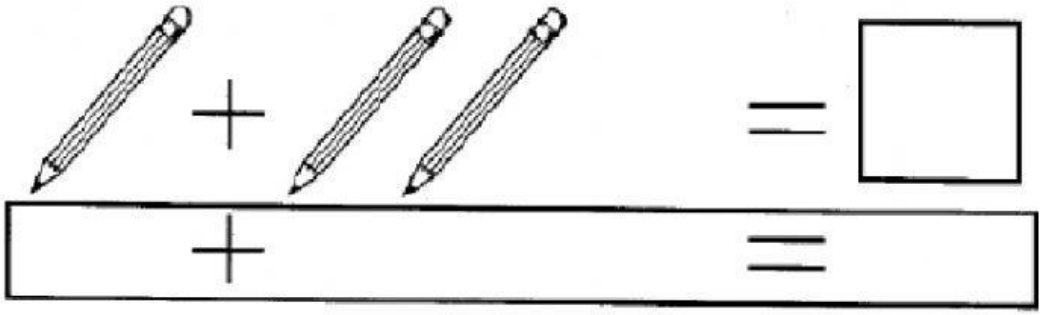

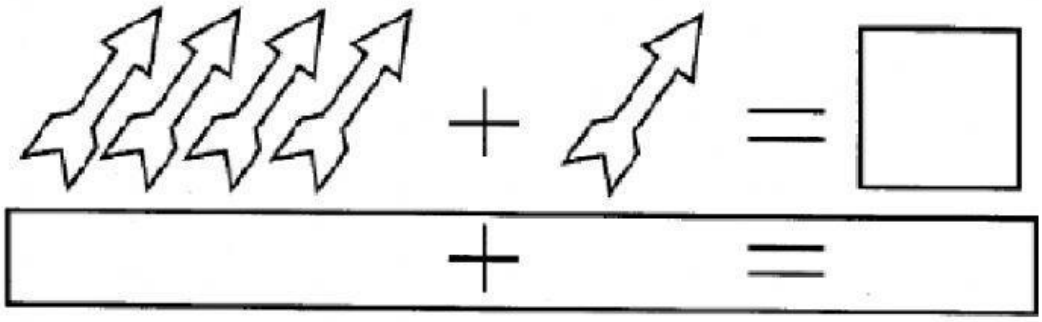

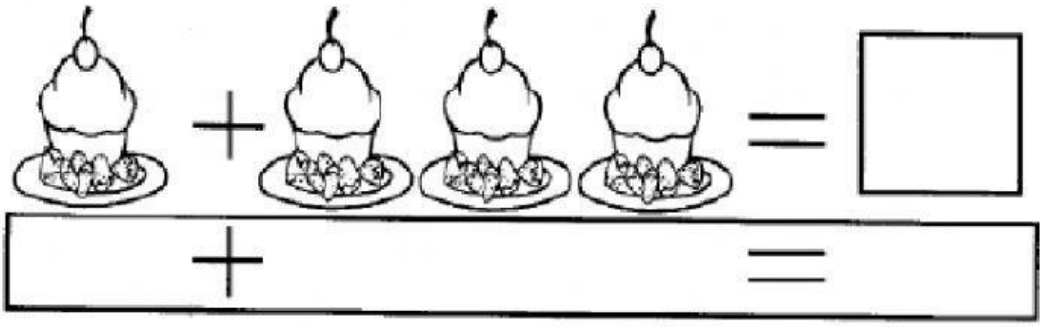

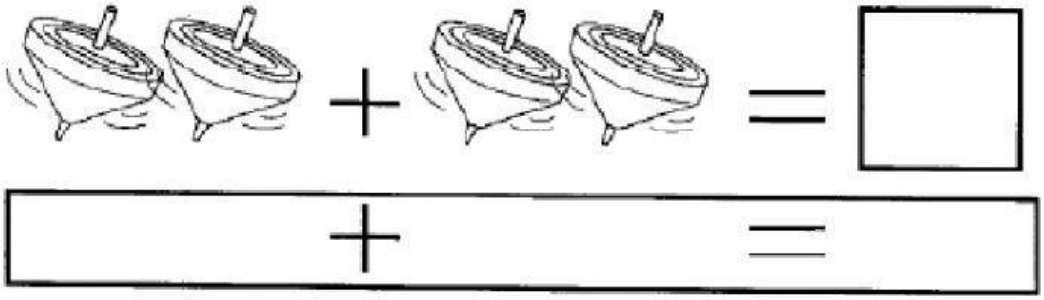