1.

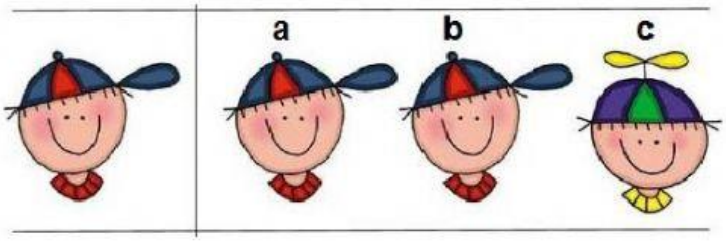

¿Qué imagen es la que es diferente a la imagen de la izquierda?

2.

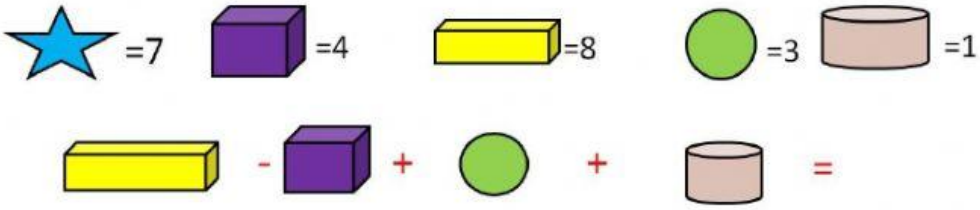

¿Cuál es el resultado de la siguiente operación?

7 9 8 5

3.

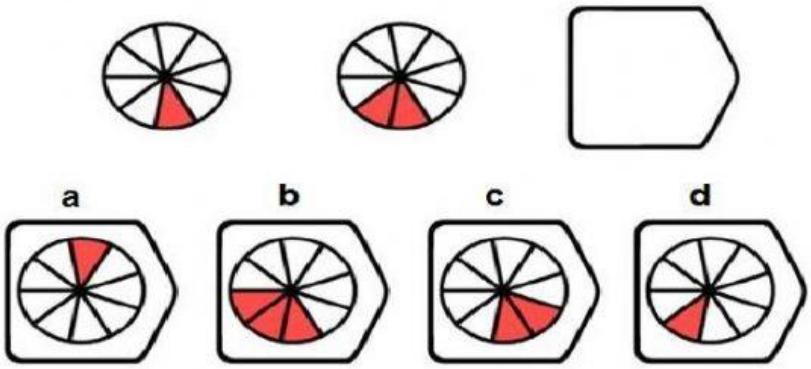

¿cuál es la figura que continúa?

4.

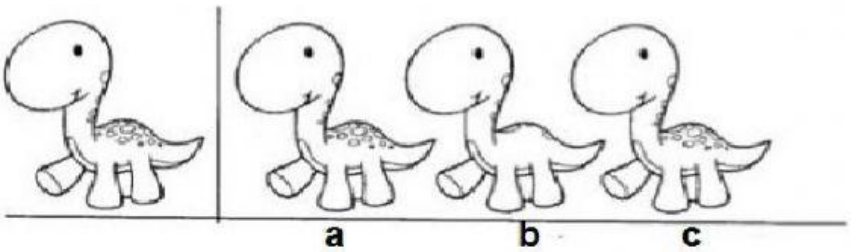

¿Qué imagen es la que es diferente a la imagen de la izquierda?

5.

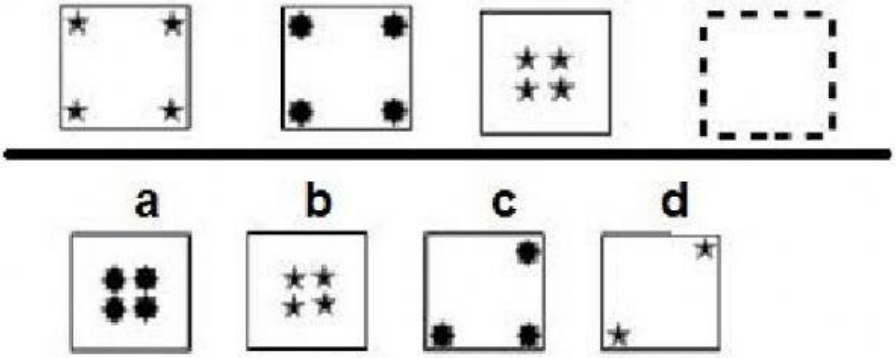

¿cuál es la figura que continúa?

6.

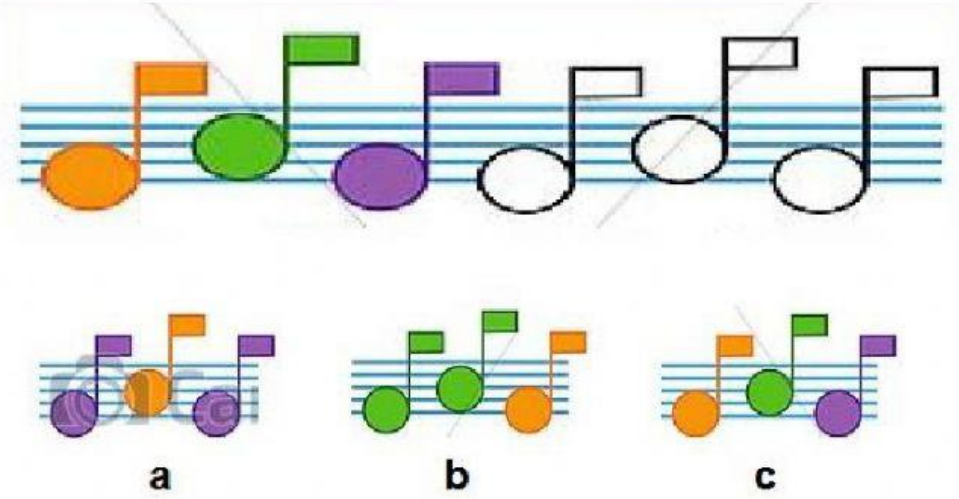

¿cuál es el patrón de secuencia de la siguiente imagen?