POLÍGONOS

En el siguiente vídeo aprenderás lo que es un polígono, el nombre de cada una de sus partes y su clasificación:

1.

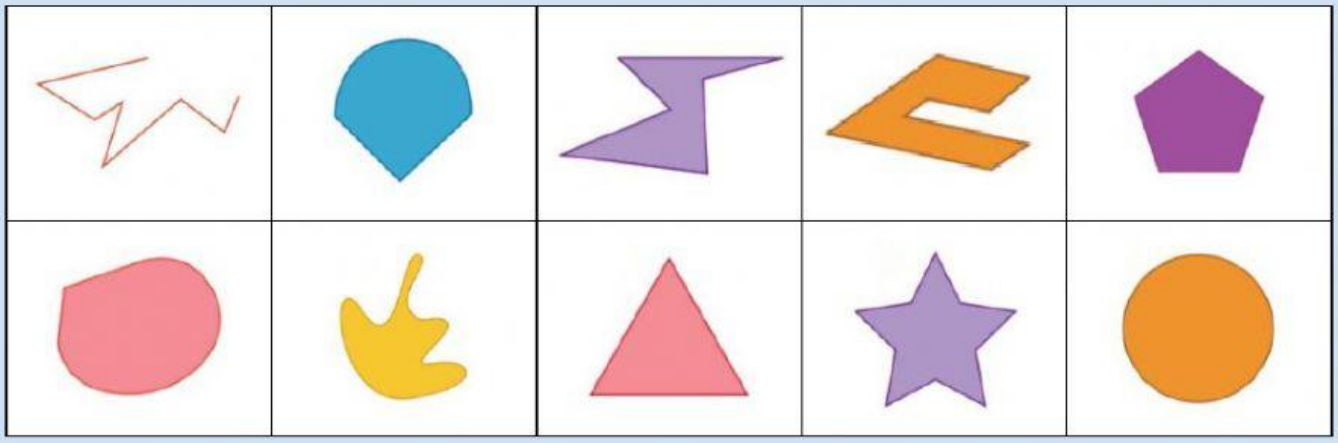

Señala todos los polígonos que encuentres:

2.

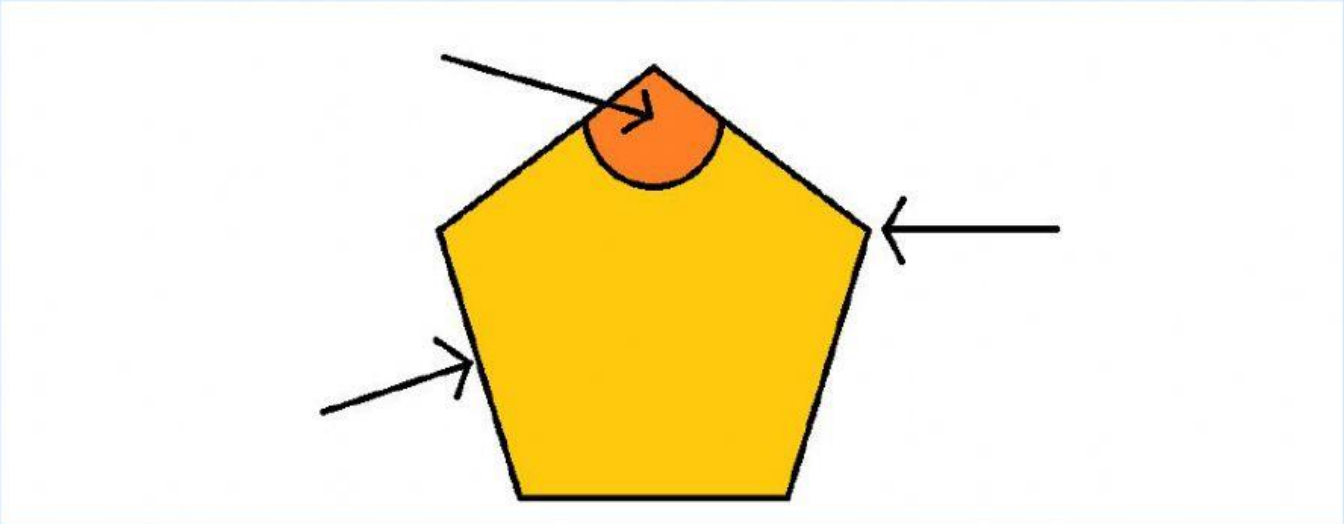

Escribe el nombre de las partes del siguiente polígono:

3. Completa la siguiente tabla:

Figura	Nº de lados	Nº de ángulos	Nº de vértices
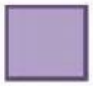			
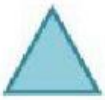			
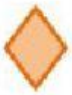			

4.

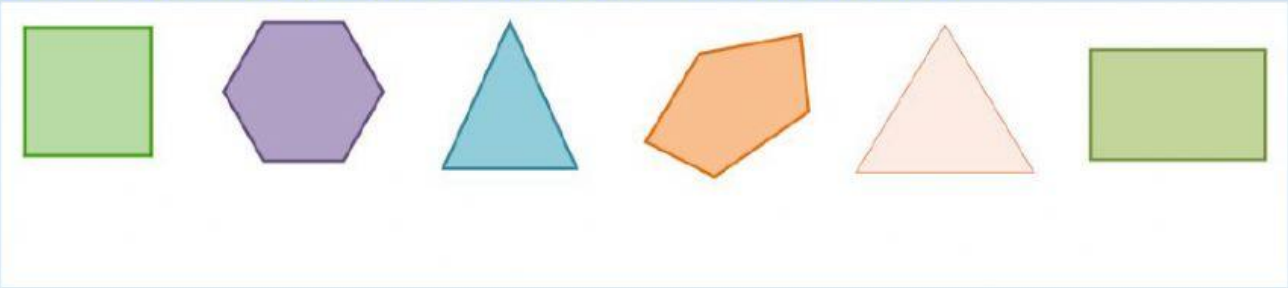

Di si los siguientes polígonos son regulares o irregulares:

5.

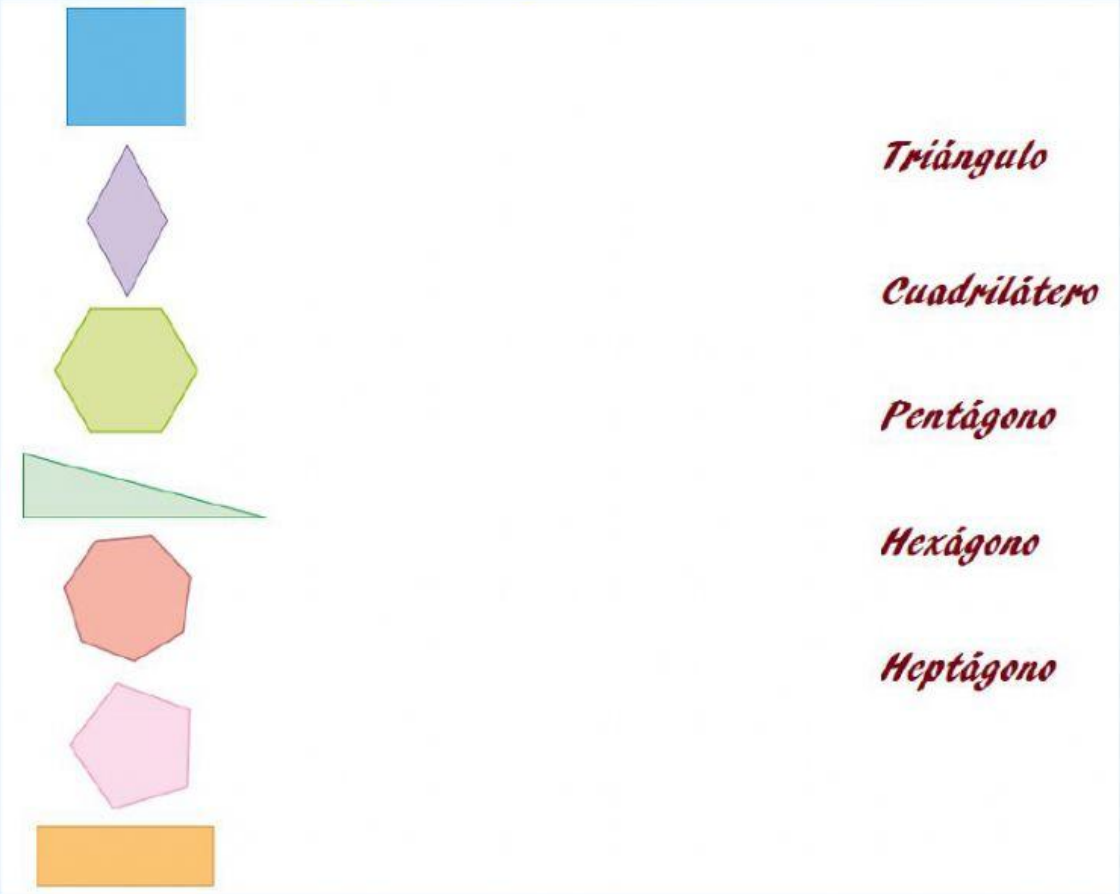

Clasifica los siguientes polígonos según su número de lados: