Unsur-Unsur Kubus, Balok, Prisma dan Limas

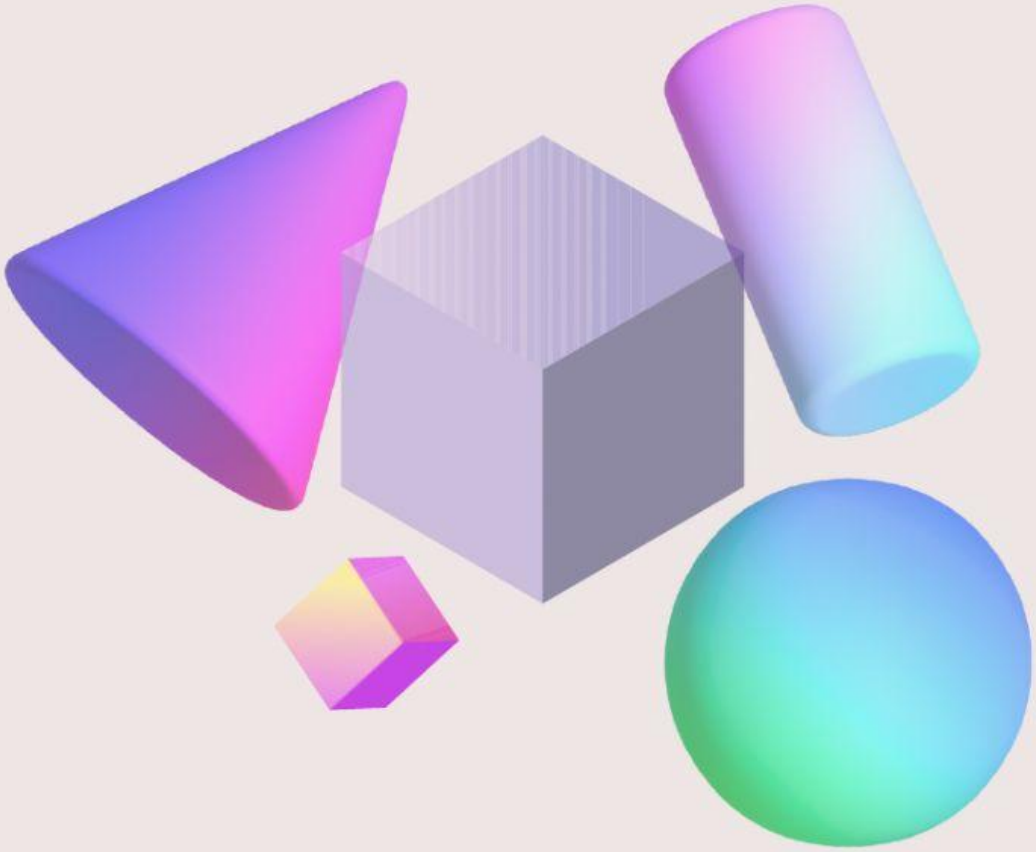

Name : _____

Class : _____

LIVEWORKSHEETS

I.

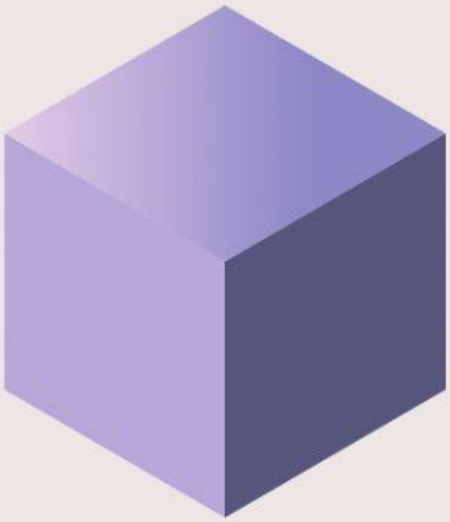

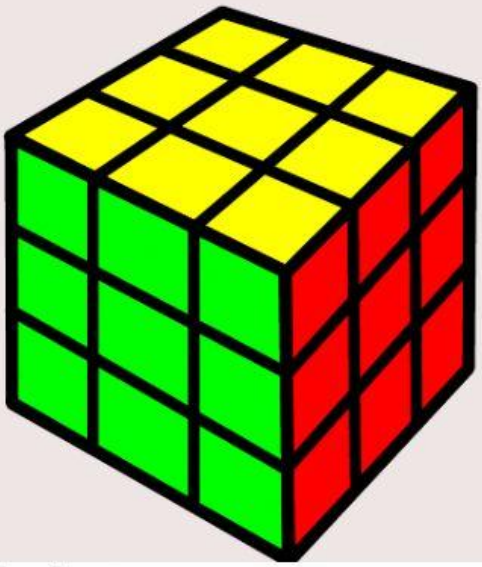

Perhatikan gambar di bawah ini, kemudian amatilah bentuk pada gambar tersebut.

Sebutkan dan ada berapakah unsur-unsur yang ada pada gambar tersebut !

Titik sudut :
Sisi :
Bidang samping :
Diagonal ruang :
Diagonal sisi :
Luas diagonal :

12 Buah

6 Buah

8 Buah

6 Buah

12 Buah

4 Buah

LIVEWORKSHEETS

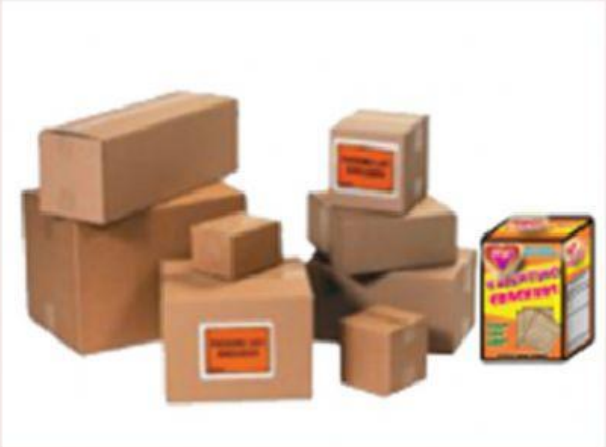

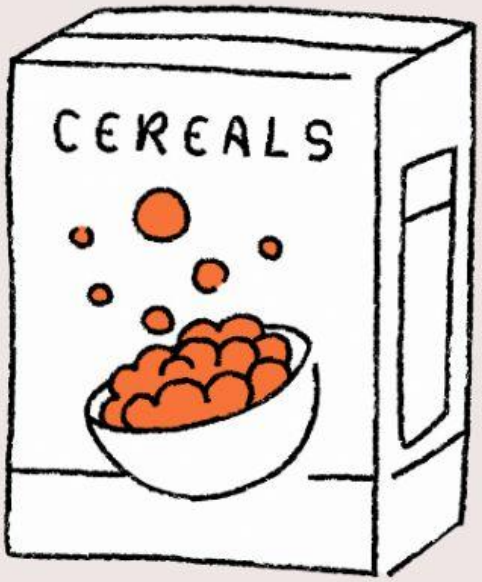

Titik sudut :
Bidang samping :
Diagonal ruang :
Diagonal sisi :
Luas diagonal :
Rusuk :

12 Buah	
	6 Buah
8 Buah	
	12 Buah
12 Buah	
	6 Buah

LIVEWORKSHEETS

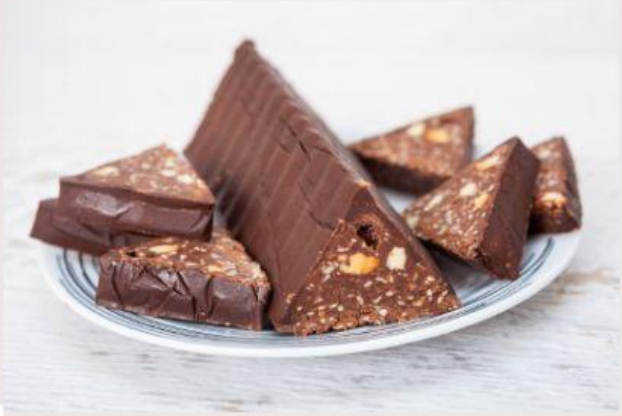

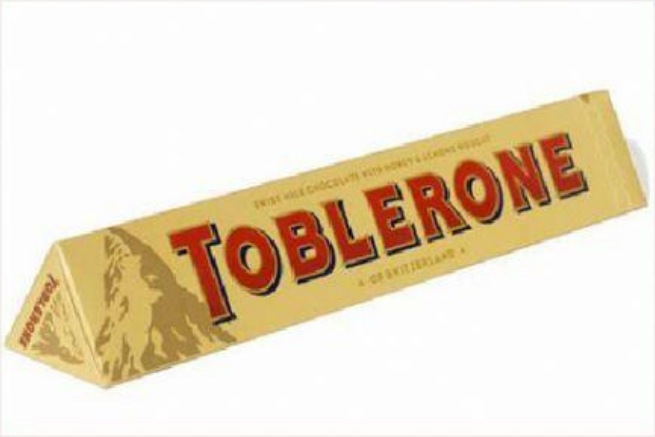

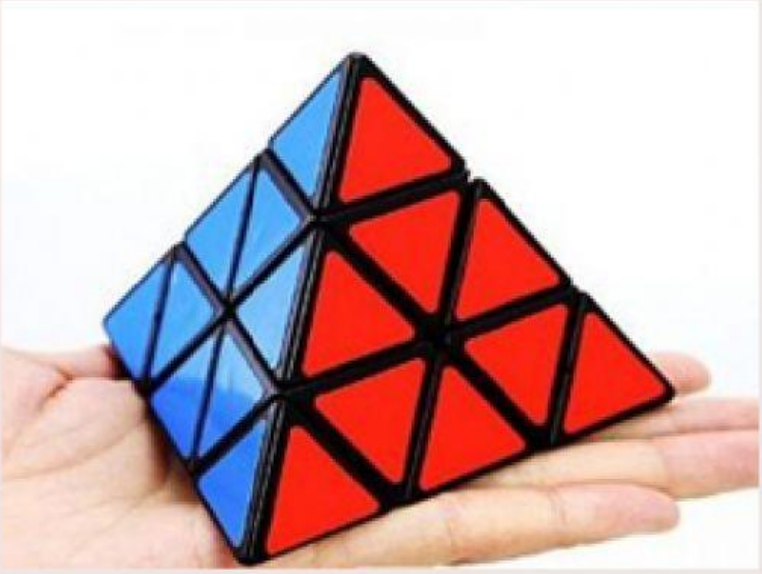

Titik sudut :

Sisi :

Rusuk :

Sisi Tegak :

3 Buah

6 Buah

9 Buah

5 Buah

LIVEWORKSHEETS

Titik sudut :
Sisi :
Sisi Tegak :
Rusuk :

8 Buah

5 Buah

5 Buah

4 Buah

LIVEWORKSHEETS