Escribe el nombre de cada nota musical.

𝅝	
𝅗𝅥	
𝅘𝅥	
𝅘𝅥𝅮	
𝅘𝅥𝅯	
𝅘𝅥𝅰	
𝅘𝅥𝅱	

Cual de estos Instrumentos son de la Familia de la Percusión

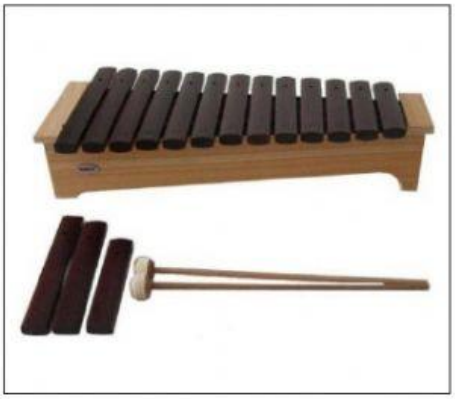
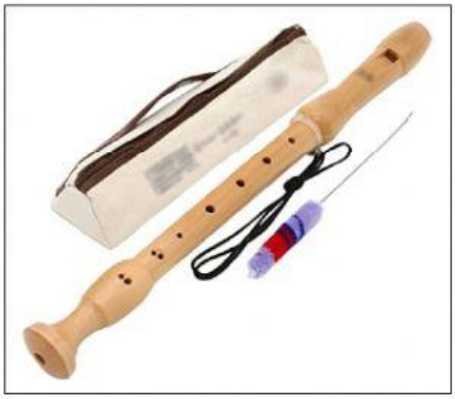
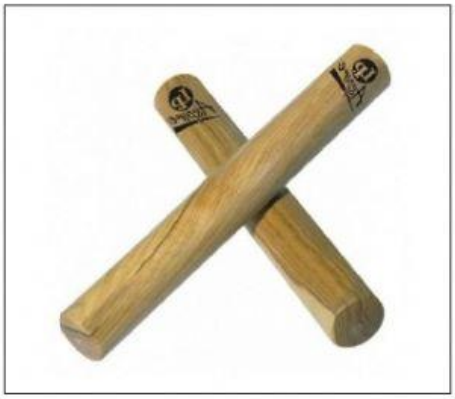
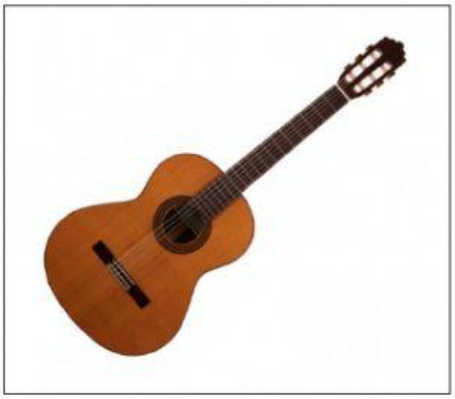
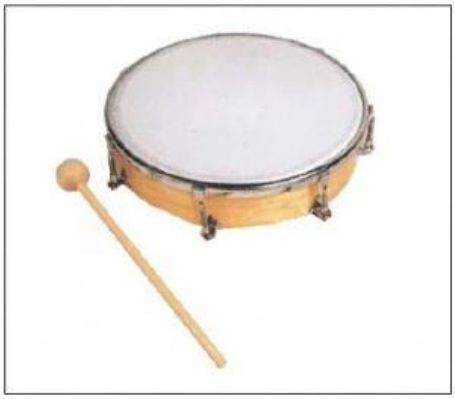
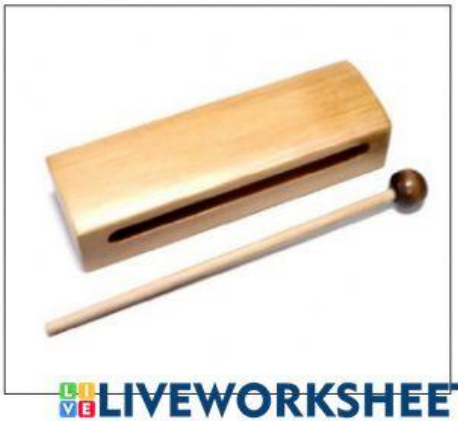

LIVEWORKSHEETS