6

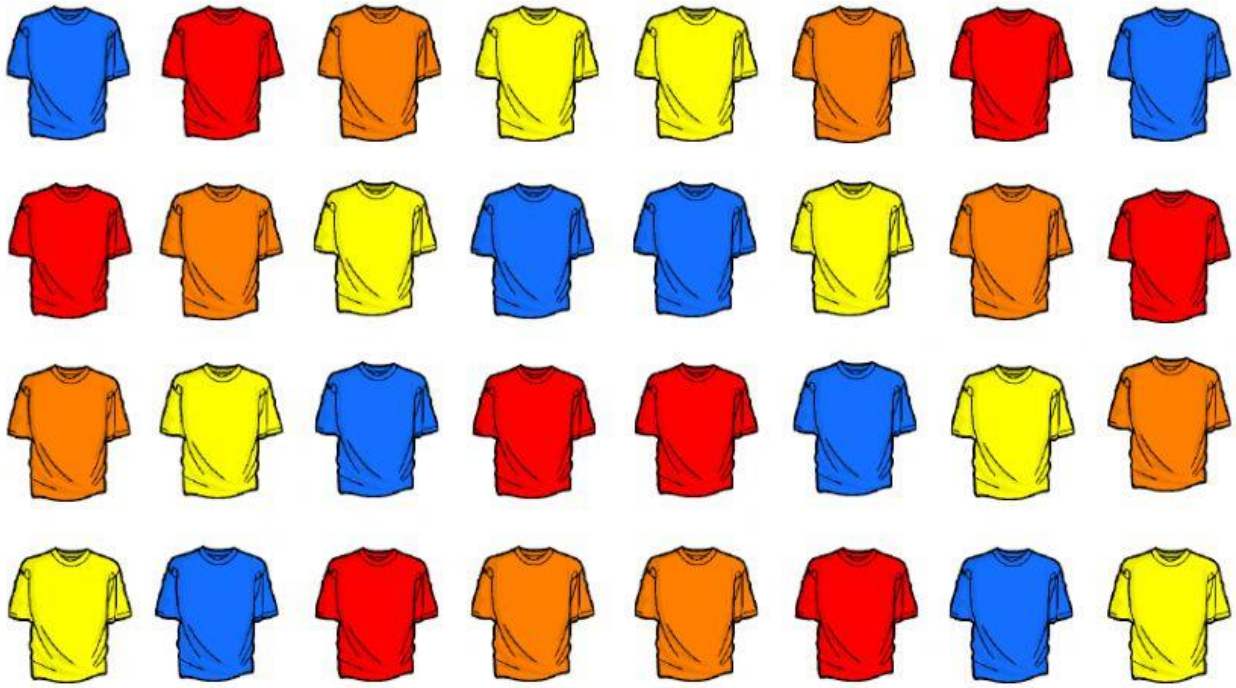

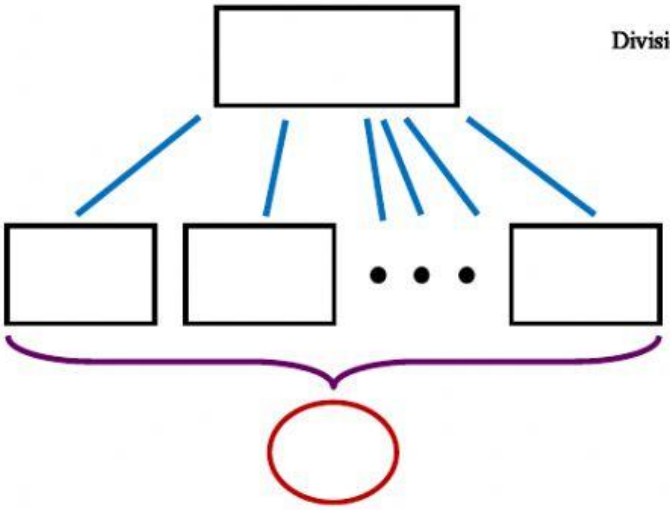

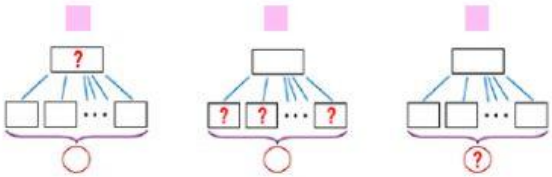

ORGANIZA LA INFORMACIÓN, ELIGE LA OPERACIÓN Y RESPONDE A LA PREGUNTA

Compramos estas camisetas para la peña por 5 € cada una.

¿Cuánto pagamos en total?

¿Qué tres cosas se relacionan en el problema?

¿Qué me dan y qué me piden?

- Número de partes → →
- Valor de cada parte → →
- Total → →

Multiplicación ☐

División ☐

Elige _____

Respuesta:

LIVEWORKSHEETS