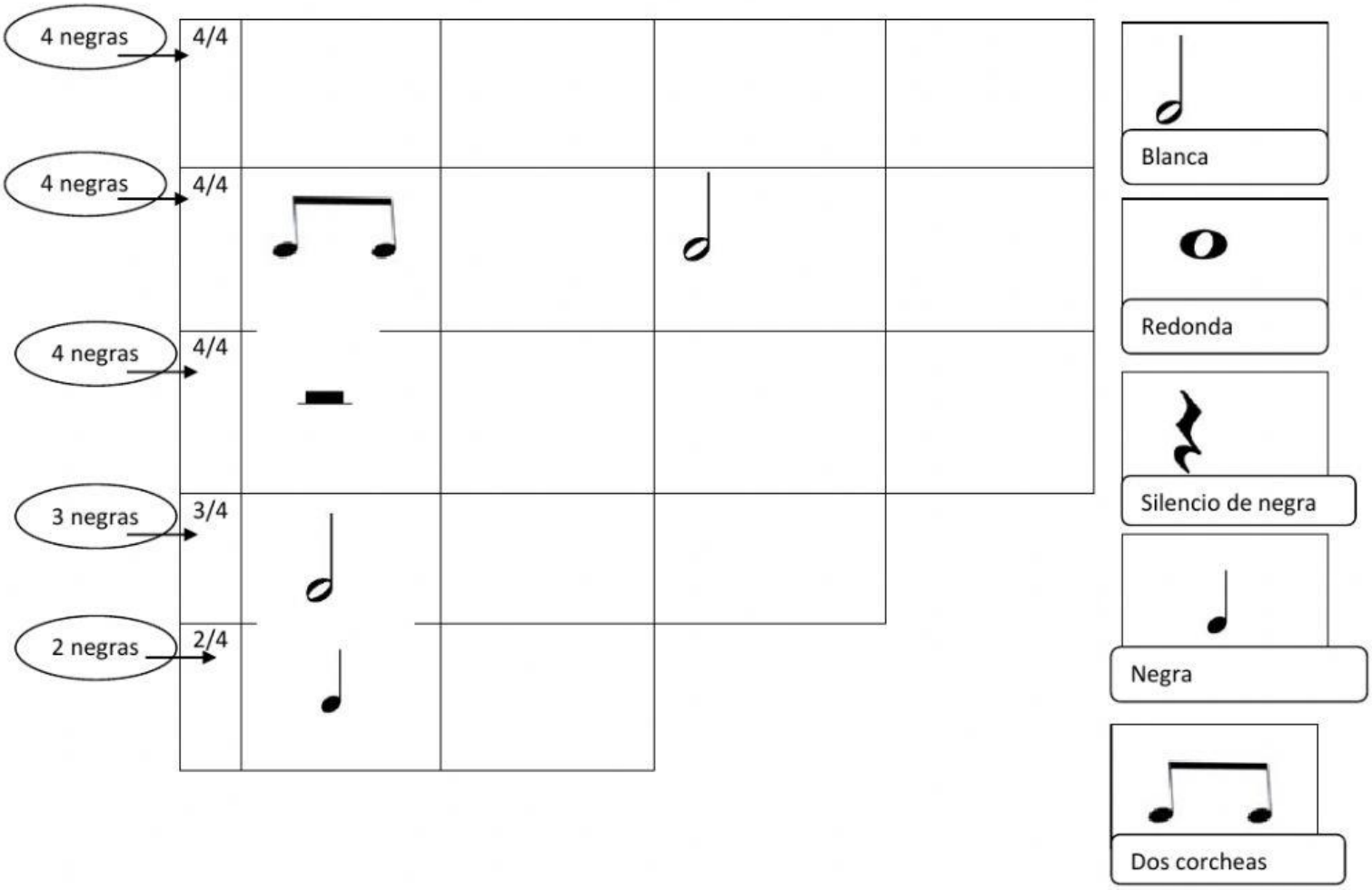

Hay 5 trenes aparcados en las vías y cada uno tiene un número de vagones. Las figuras a la derecha de la tabla quieren subir como pasajeros. ¿Qué asiento les dará el revisor? En el asiento copia el nombre de la figura/as

NOMBRE	FIGURA	SILENCIO	VALOR/PULSOS
Redonda	𝅝	𝄻	4 Tiempos
Blanca	𝅗𝅥	𝄼	2 Tiempos
Negra	𝅘𝅥	𝄽	1 Tiempo
Corchea	𝅘𝅥𝅮	𝄾	1 / 2 Tiempo