Math	5	Révisions – les mesures et les ordres de grandeur

Énoncé 1. **Choisis** l'unité dans laquelle tu vas exprimer chaque mesure : mg – g – kg – T

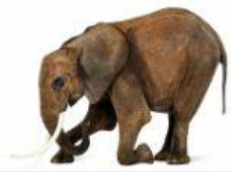	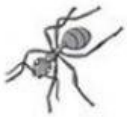	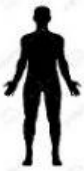	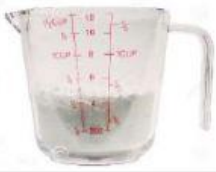
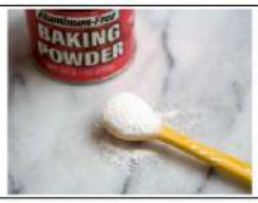	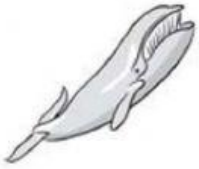	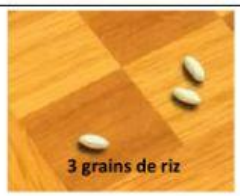	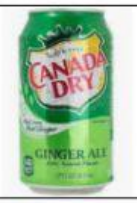
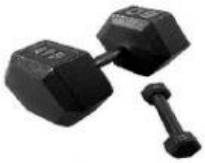	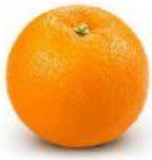	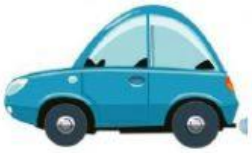	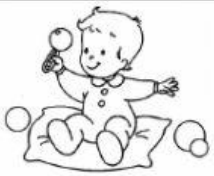

Énoncé 2. **Choisis** l'unité dans laquelle tu vas exprimer chaque mesure : mm – cm – m – km

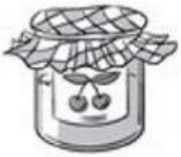	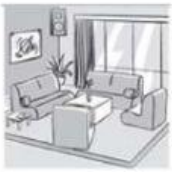	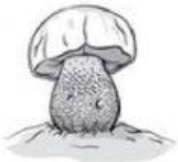	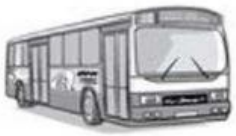
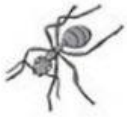	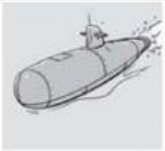	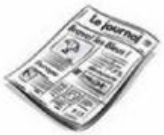	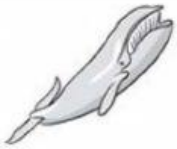
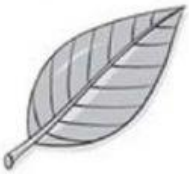	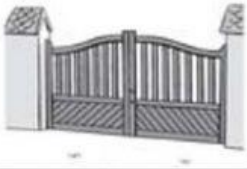	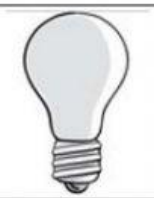	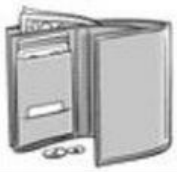

Énoncé 3. **Choisis** l'unité dans laquelle tu vas exprimer chaque mesure : mL – cL – L – kL

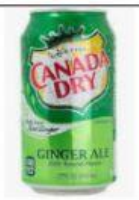	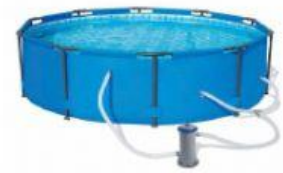	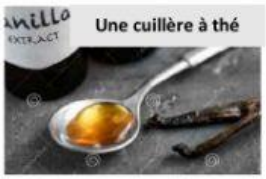 Une cuillère à thé	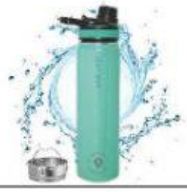
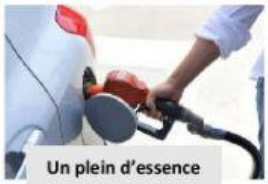 Un plein d'essence	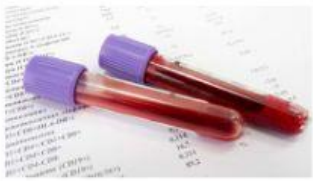	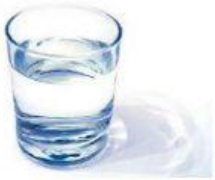	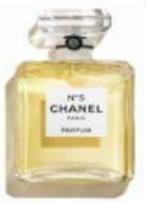
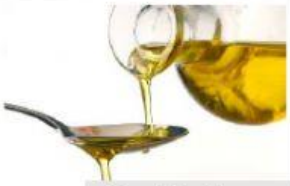 Une cuillère à soupe	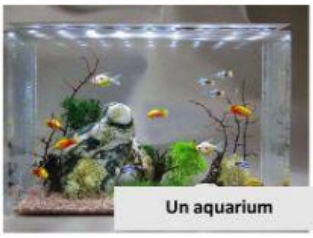 Un aquarium	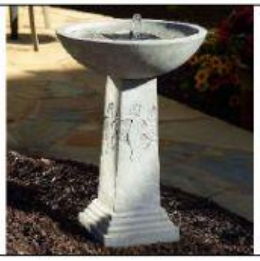	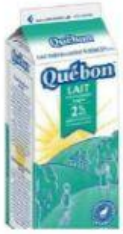