LEMBAR KERJA PESERTA DIDIK VIRUS	NAMA : KELAS : NO.ABSEN :

Tujuan : Siswa dapat mendeskripsikan dan mengidentifikasi ciri-ciri umum, dan reproduksi virus

Petunjuk :

a. Kerjakan soal dibawah ini dengan tepat
b. Analisislah masalah yang ada pada LKPD

Ringkasan Materi

LIVEWORKSHEETS

1.

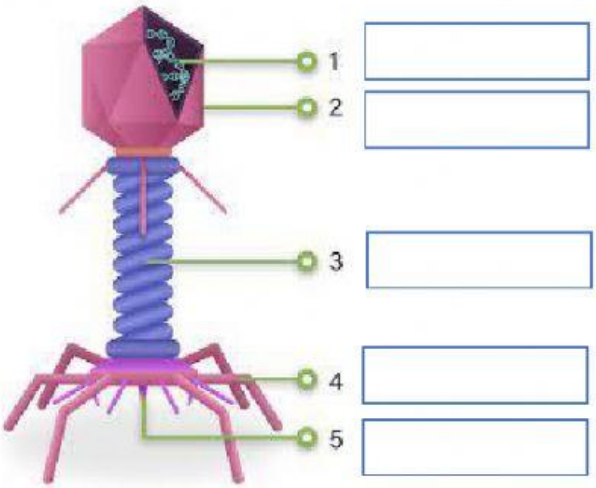

Sturtur Virus Bakteriofag
   Pindahkan keterangan bagian-bagian virus ke dalam kotak yang terdapat dapa gambar

Kapsid

Asam Nukleat

Selubung Ekor

Papan Dasar

Serabut Ekor

2. **Bentuk Virus**
   Pasangkanlah bentuk virus dengan dengan jenis virusnya, dengan cara menarik garis:

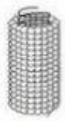

Invluenza virus

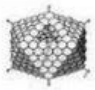

Tobacco mosaic virus

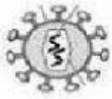

T-even bacteriofag

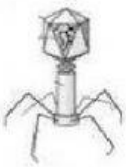

Hepatitis B

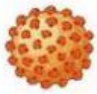

Adenovirus

LIVEWORKSHEETS

3.

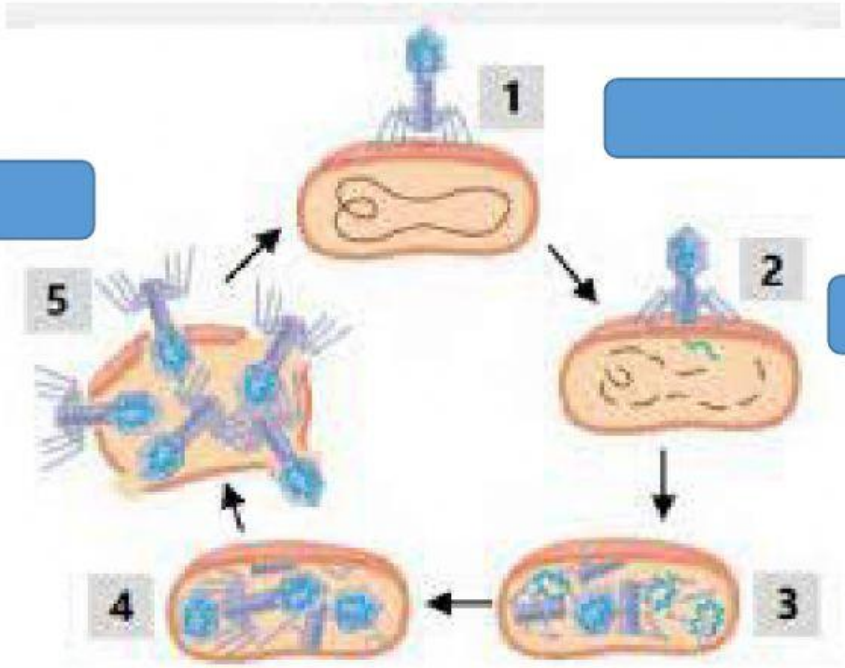

Repruduksi Virus

Cocokanlah Keterangan tentang reproduksi virus dibawah dengan gambar yang ditunjuk dengan angka . .

Absorpsi

Perakitan

Sintesis

Penetrasi

Lisis

LIVEWORKSHEETS