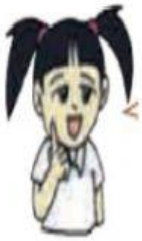

mari kita bantu teman-teman menghitung !!!

tulis namamu disini

_____

1

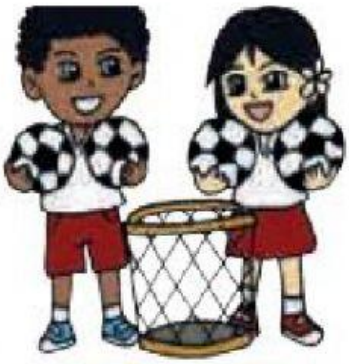

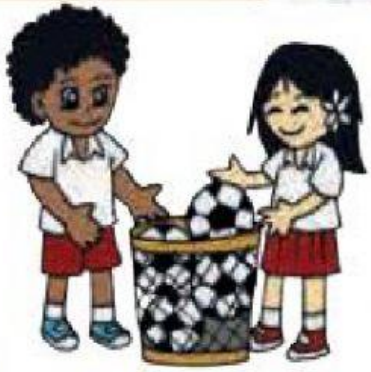

Ada ☐ bola.

Ada ☐ bola.

Ada ☐ bola semuanya.

2

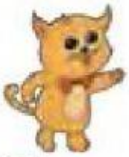

Sekarang, ayo buatlah sebuah cerita dengan balok.

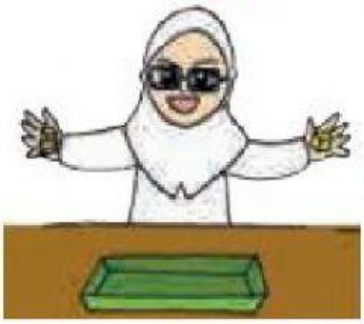

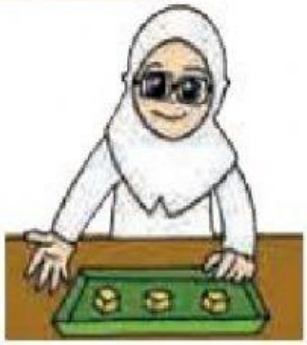

Ada ☐ balok

Ada ☐ balok

Ada ☐ balok semuanya.

LIVEWORKSHEETS

1

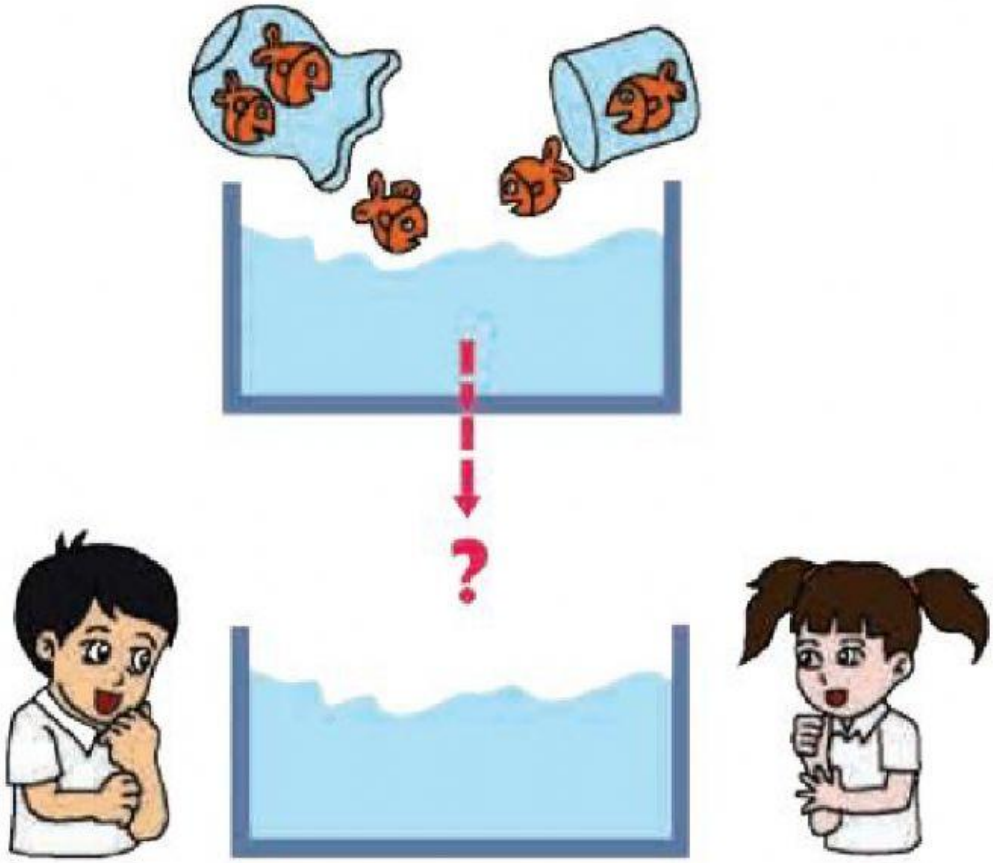

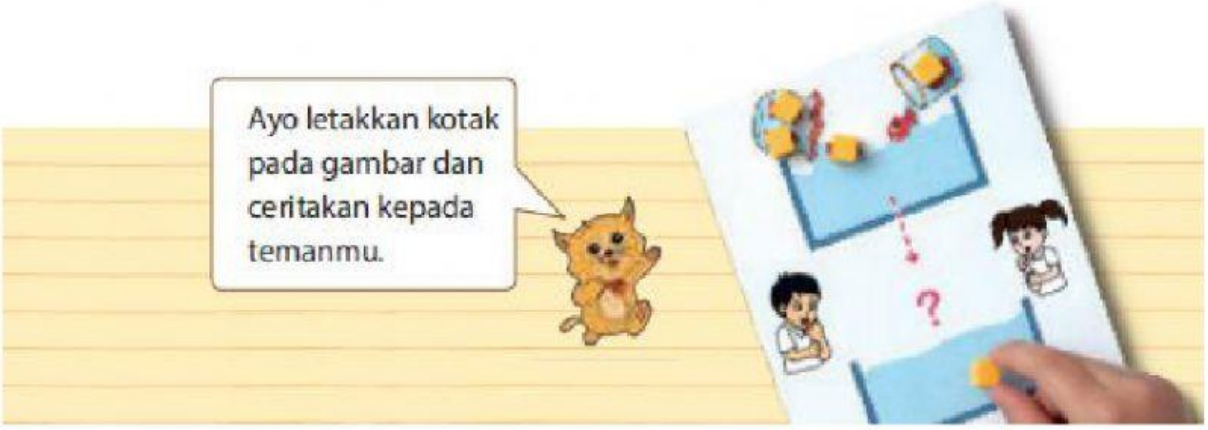

Berapa banyak ikan emas semuanya?

LIVEWORKSHEETS

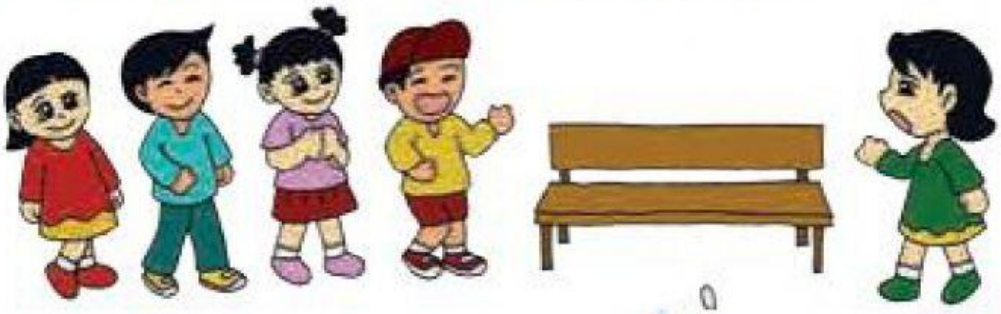

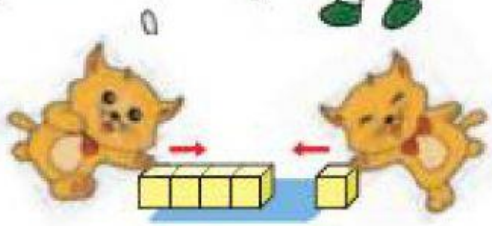

2 Berapa banyak anak semuanya?

Kalimat matematika:

☐ + ☐

Jawaban: ☐ anak

LIVEWORKSHEETS