Colegio Torricelli
Preparatoria
Destrezas de Aprendizaje
Prueba corta 4to bimestre

Serie I

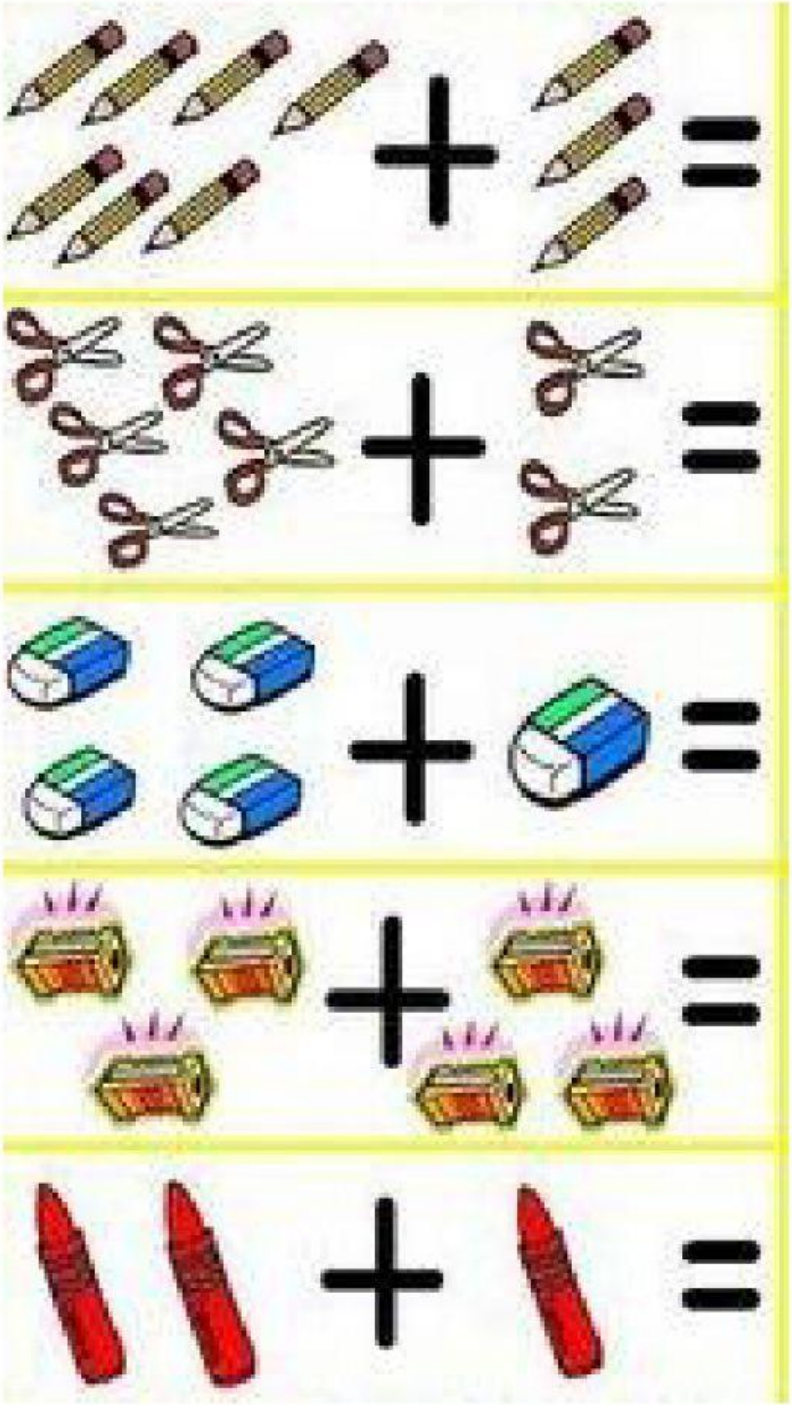

Instrucciones: Une con una línea la suma grafica con su resultado.

3

5

6

7

10

LIVEWORKSHEETS

Serie II

Instrucciones: selecciona la respuesta correcta de las siguientes sumas.

1 + 4 = ☐

6 + 4 = ☐

0 + 5 = ☐

3 + 2 = ☐

4 + 1 = ☐

LIVEWORKSHEETS

Serie III

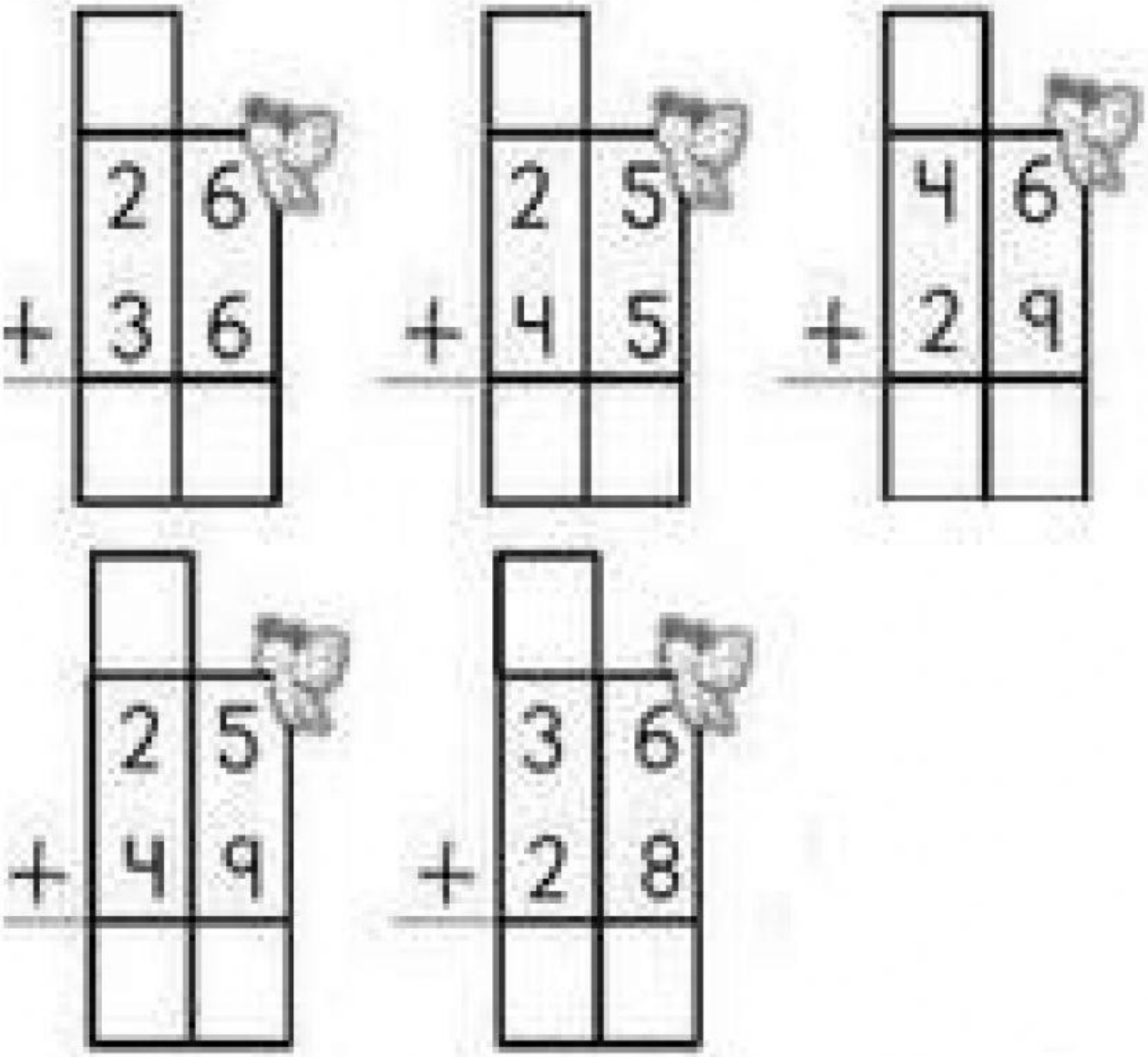

Instrucciones: resuelve las siguientes sumas con llevadas.

LIVEWORKSHEETS