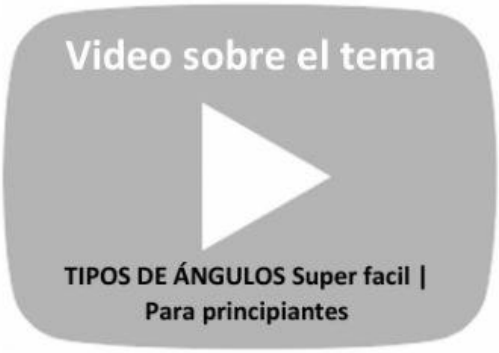

Actividad numero 1: Selecciona el tipo de ángulo y escribe cuantos grados mide.

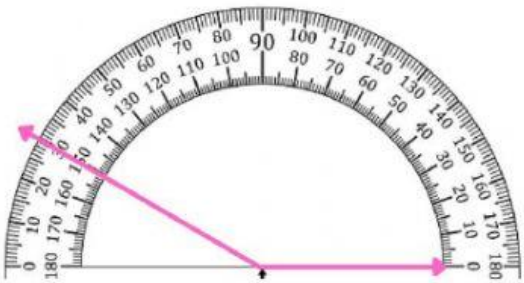		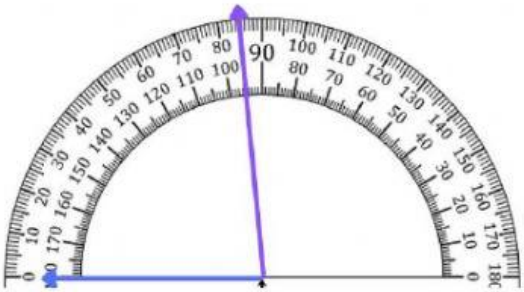	
tipo de ángulo		**tipo de ángulo**	
Grado de ángulo		**Grado de ángulo**	
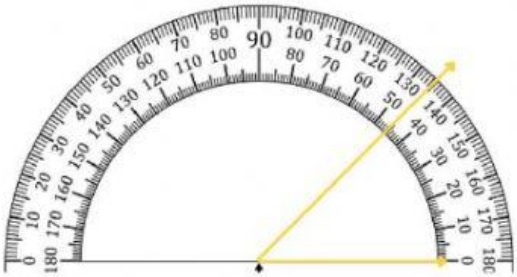		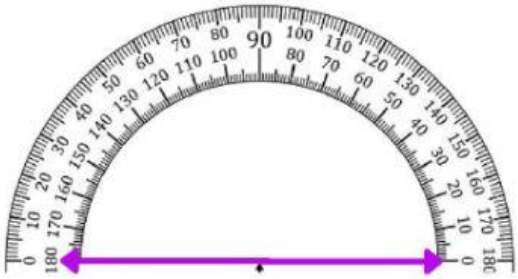	
tipo de ángulo		**tipo de ángulo**	
Grado de ángulo		**Grado de ángulo**	
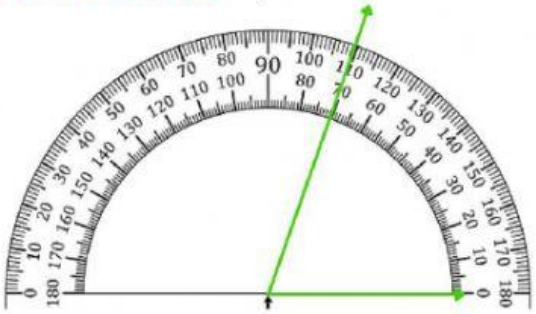		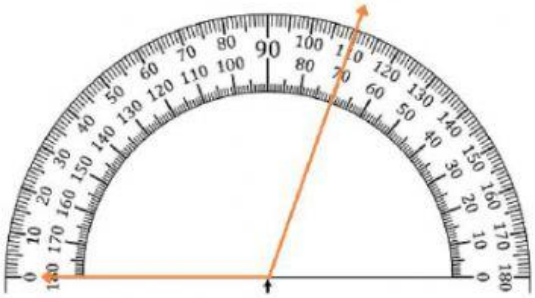	
tipo de ángulo		**tipo de ángulo**	
Grado de ángulo		**Grado de ángulo**	

LIVEWORKSHEETS

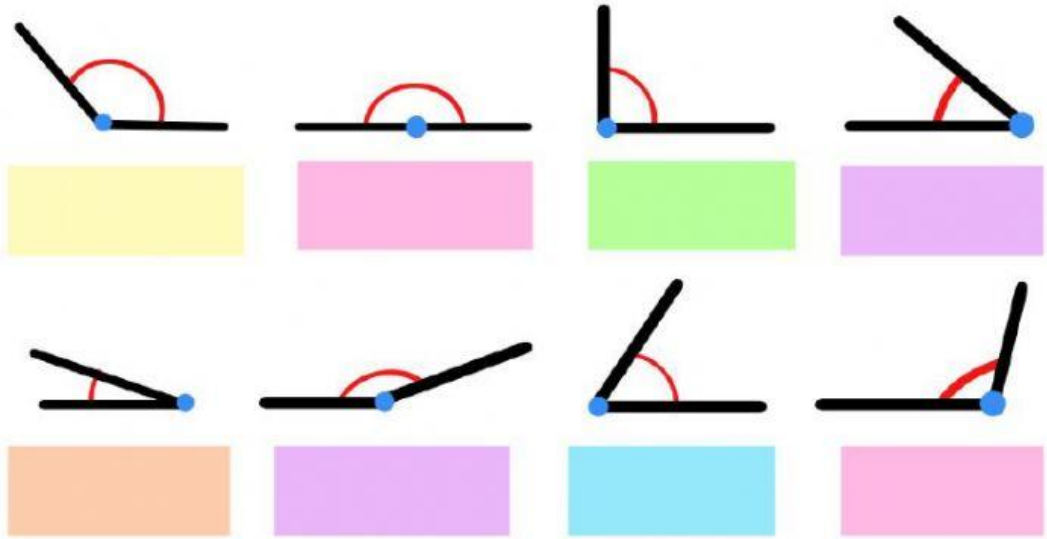

Actividad numero 2: escribe (correctamente) el nombre del ángulo

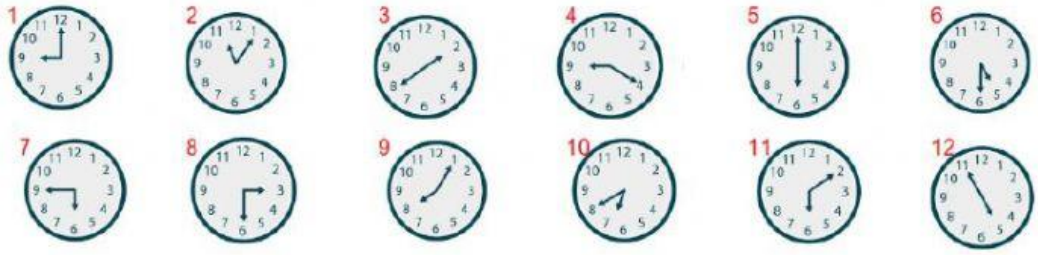

Actividad numero 3: Observa la posición de las agujas del reloj, clasifica los ángulos coloca donde corresponda.

Agudo	Recto
Obtuso	llano

LIVEWORKSHEETS