CLASIFICACIÓN DE TRIÁNGULOS

SEGÚN SUS LADOS:

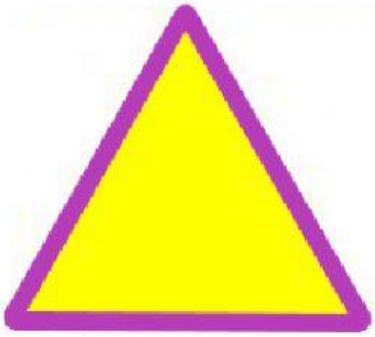	**EQUILÁTEROS**	3 LADOS **IGUALES**
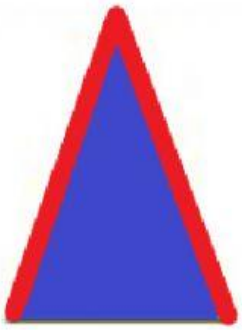	**ISÓSCELES**	2 LADOS **IGUALES**
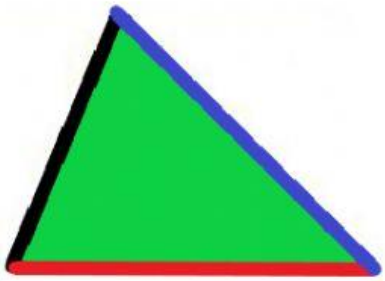	**ESCALENOS**	3 LADOS **DESIGUALES**

LIVEWORKSHEETS

1.UNÍ CON FLECHAS

EQUILÁTERO

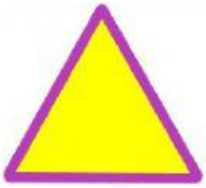

ISÓSCELES

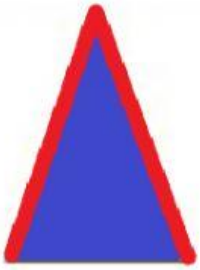

ESCALENOS

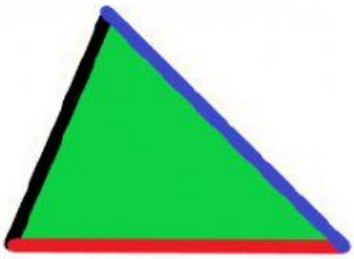

3 LADOS DESIGUALES

3 LADOS IGUALES

2 LADOS IGUALES

LIVEWORKSHEETS

2.

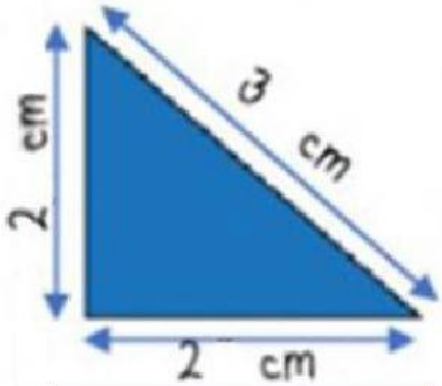

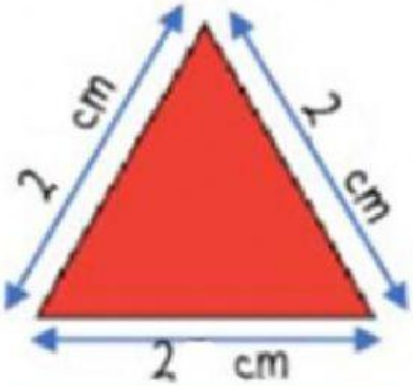

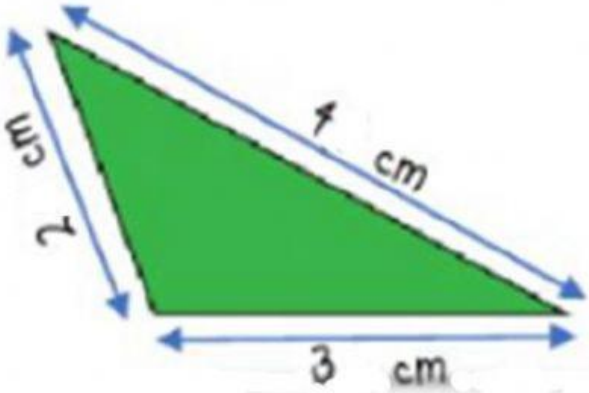

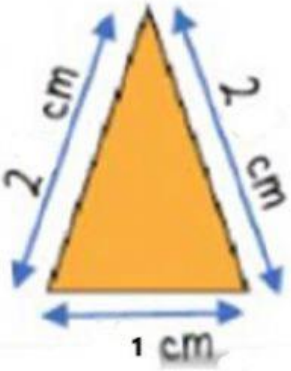

OBSERVA LOS LADOS DE CADA TRIÁNGULO Y SELECCIONA SU NOMBRE SEGÚN SUS LADOS.

LIVEWORKSHEETS

3.

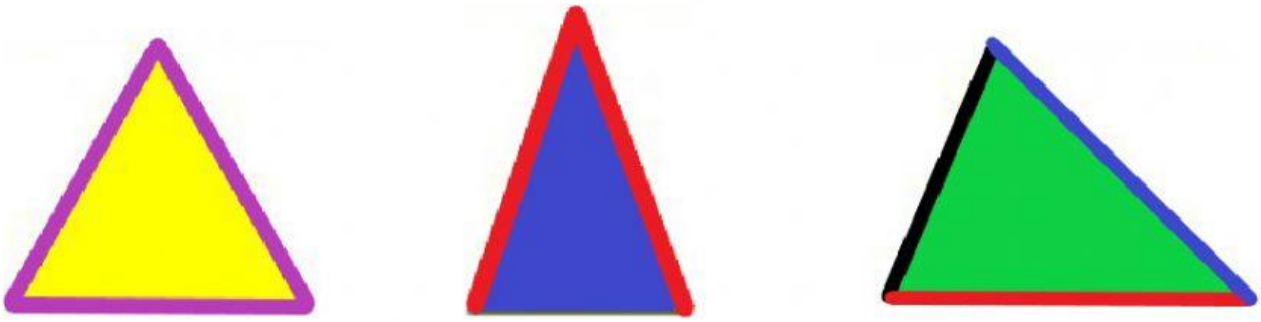

OBSERVA LOS SIGUIENTES TRIANGULOS Y MARCA CON UNA X EN LAS CASILLAS CORRESPONDIENTES.

	EQUILÁTEROS	ISÓSCELES	ESCALENOS
3 LADOS IGUALES			
2 LADOS IGUALES			
3 LADOS DESIGUALES			

LIVEWORKSHEETS