UNIDAD EDUCATIVA PARTICULAR "SAN AGUSTÍN"
Año lectivo 2021 - 2022
EXAMEN CORRESPONDIENTE AL SEGUNDO QUIMESTRE
Ámbito: Relaciones Lógico Matemático

1.

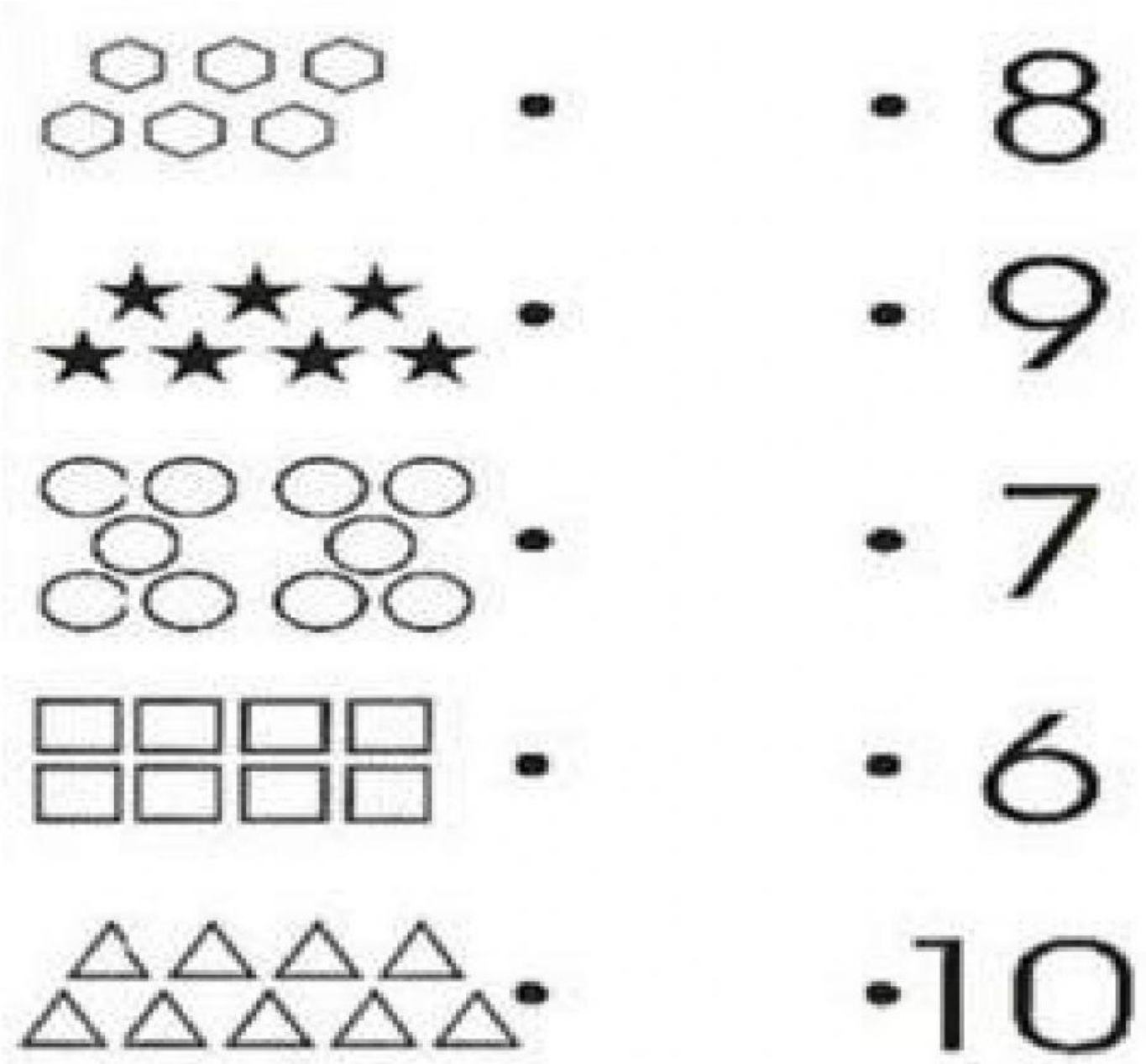

Unir con una línea el numero con su respectiva cantidad. (2.5p)

LIVEWORKSHEETS

2. **Arrastre los elementos y número que se indica. (2p)**

3=

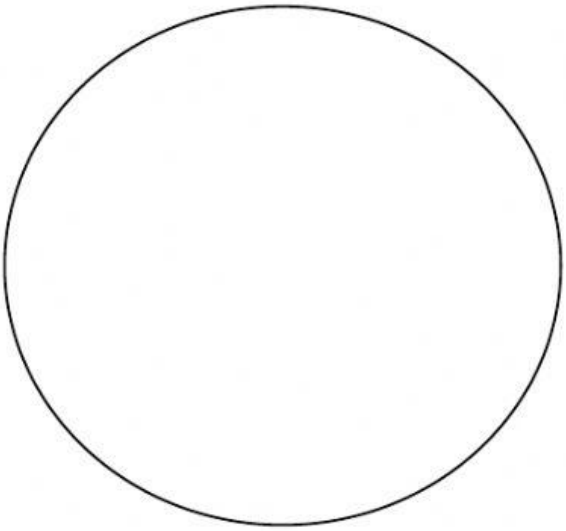

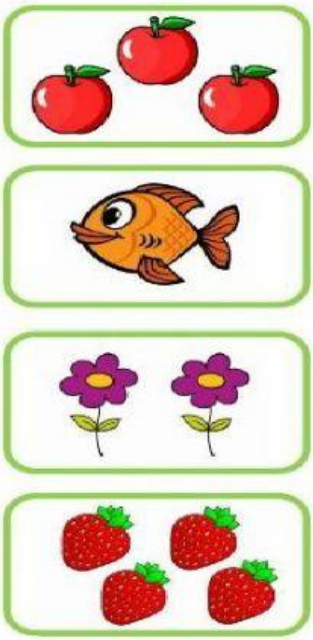

_____ **=**

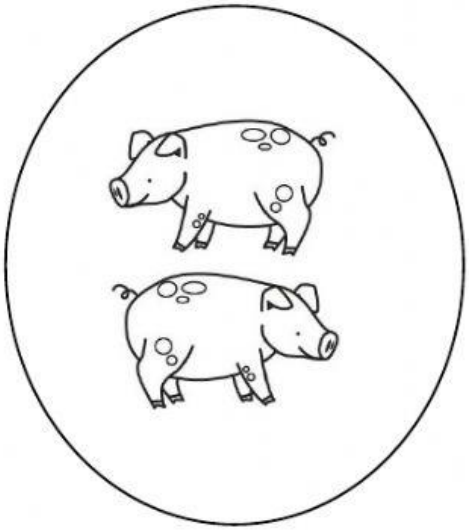

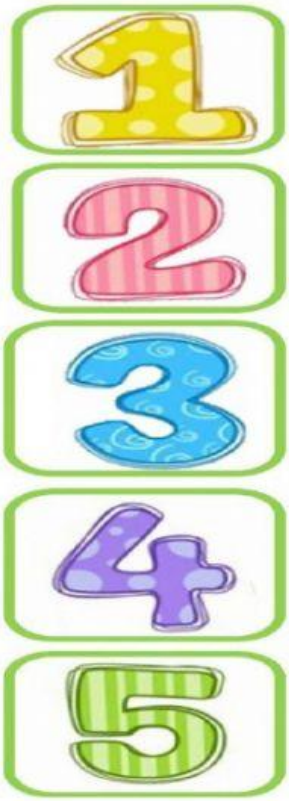

LIVEWORKSHEETS

3.

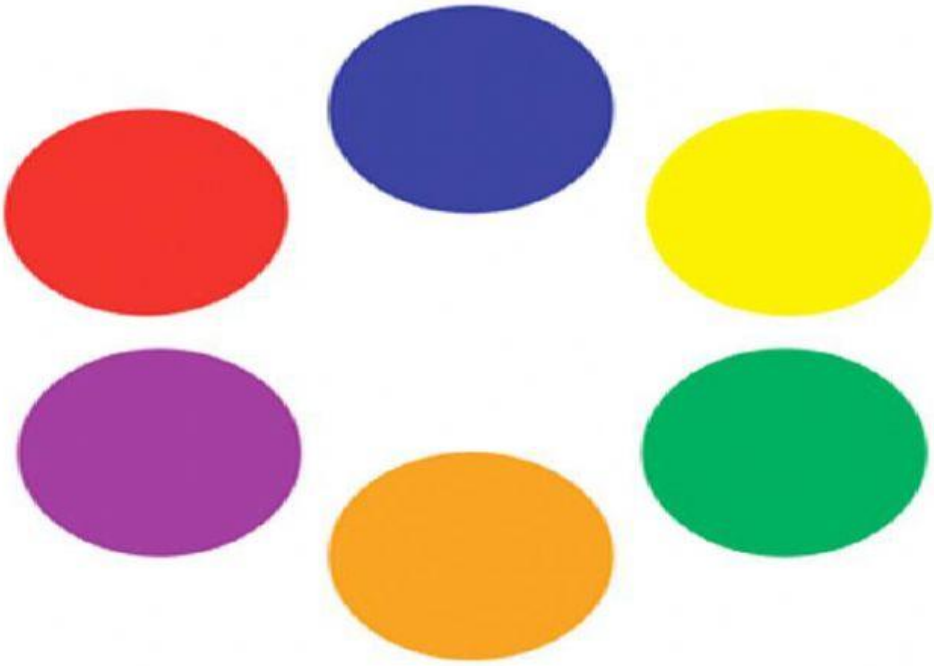

Seleccionar los colores secundarios. (3p)

4. **Arrastre la imagen donde corresponda las actividades que realiza en el día y la noche. (3p)**

1	2	3	4

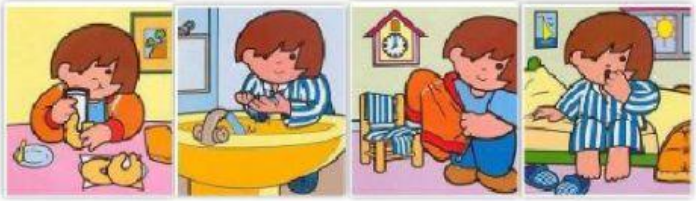

1	2	3	4

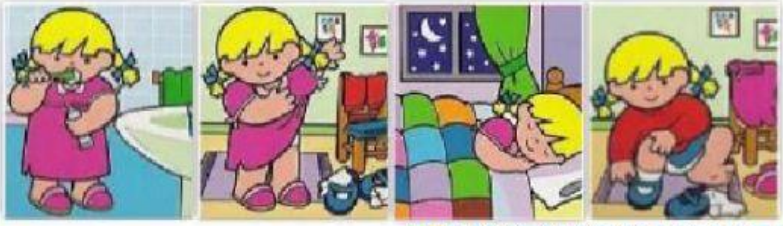

LIVEWORKSHEETS

5.

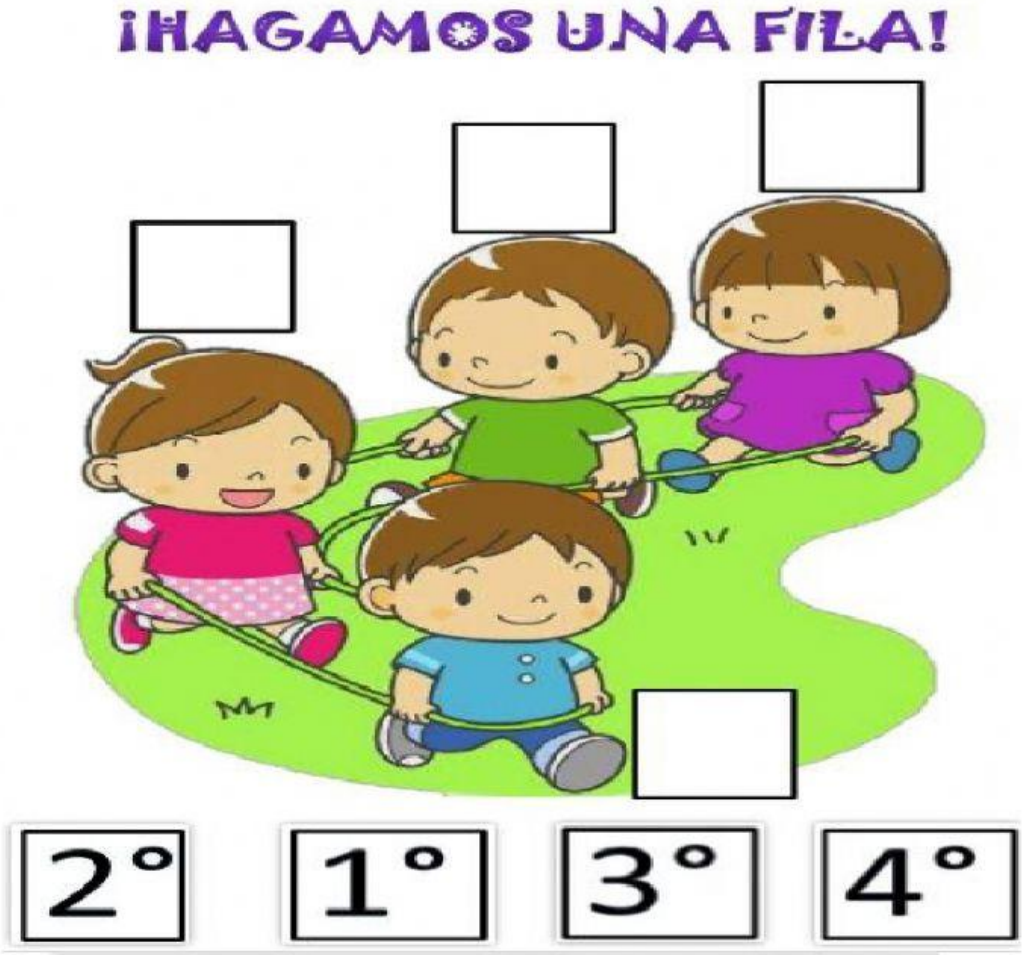

Ubique el numero ordinar en cada uno de los niños de la fila. (1p)

6.

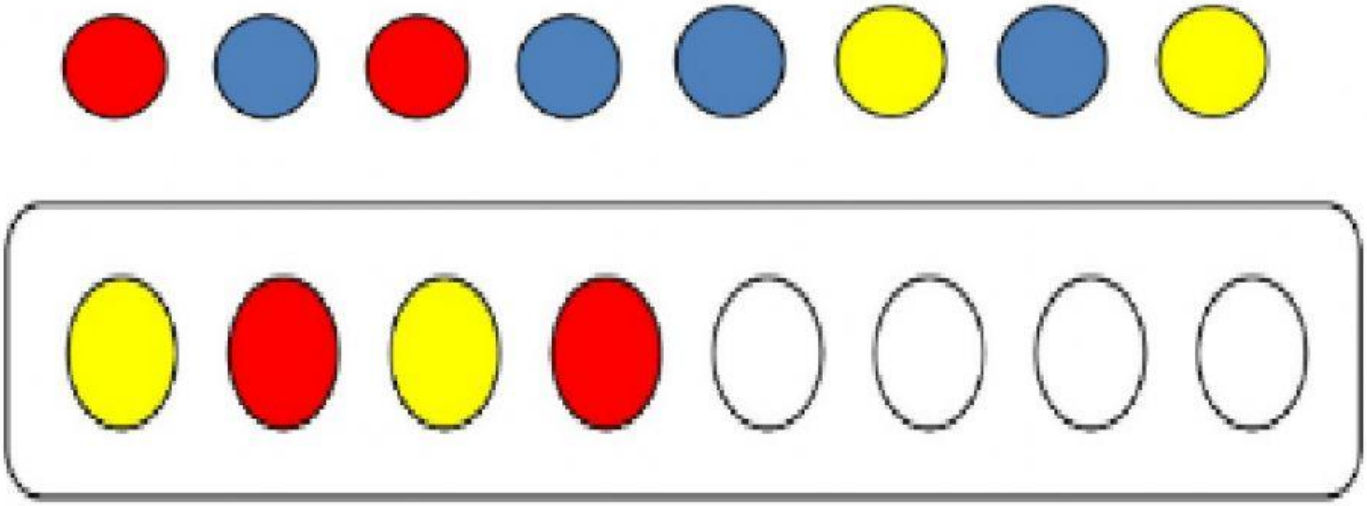

Arrastre los colores para completar la secuencia de colores. (2p)

LIVEWORKSHEETS

7. **Seleccionar el objeto que se parece a una pirámide. (1p)**

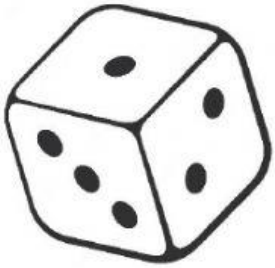

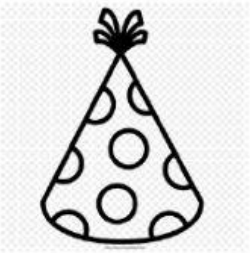

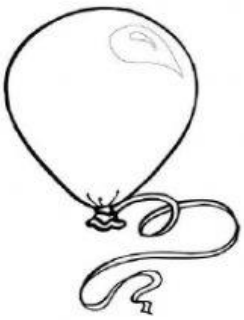

8. **unir con una línea la figura bidimensional con el objeto de la misma forma. (1.5p)**

Piramide

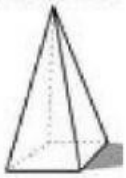

Cubo

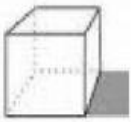

Esfera

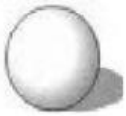

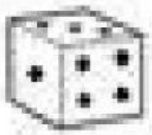

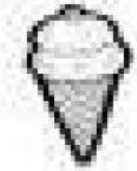

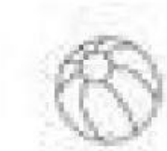

LIVEWORKSHEETS