German Méndez, Pablo Chavarría
Lic. Xinia M. Rodríguez Castillo
(BMT-29)
18-06-2022

PRÁCTICA

I. Mencione cuántos ejes de simetría tienen las diferentes figuras geométricas:

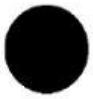	
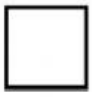	
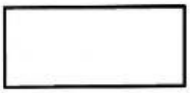	
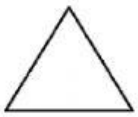	
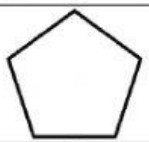	
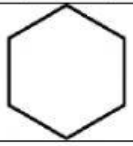	

GMH y PCP

LIVEWORKSHEETS