EVALUACIÓN SEGUNDA UNIDAD
DESTREZAS DE APRENDIZAJE
MARTES 7 DE JUNIO

I SERIE (10 puntos)

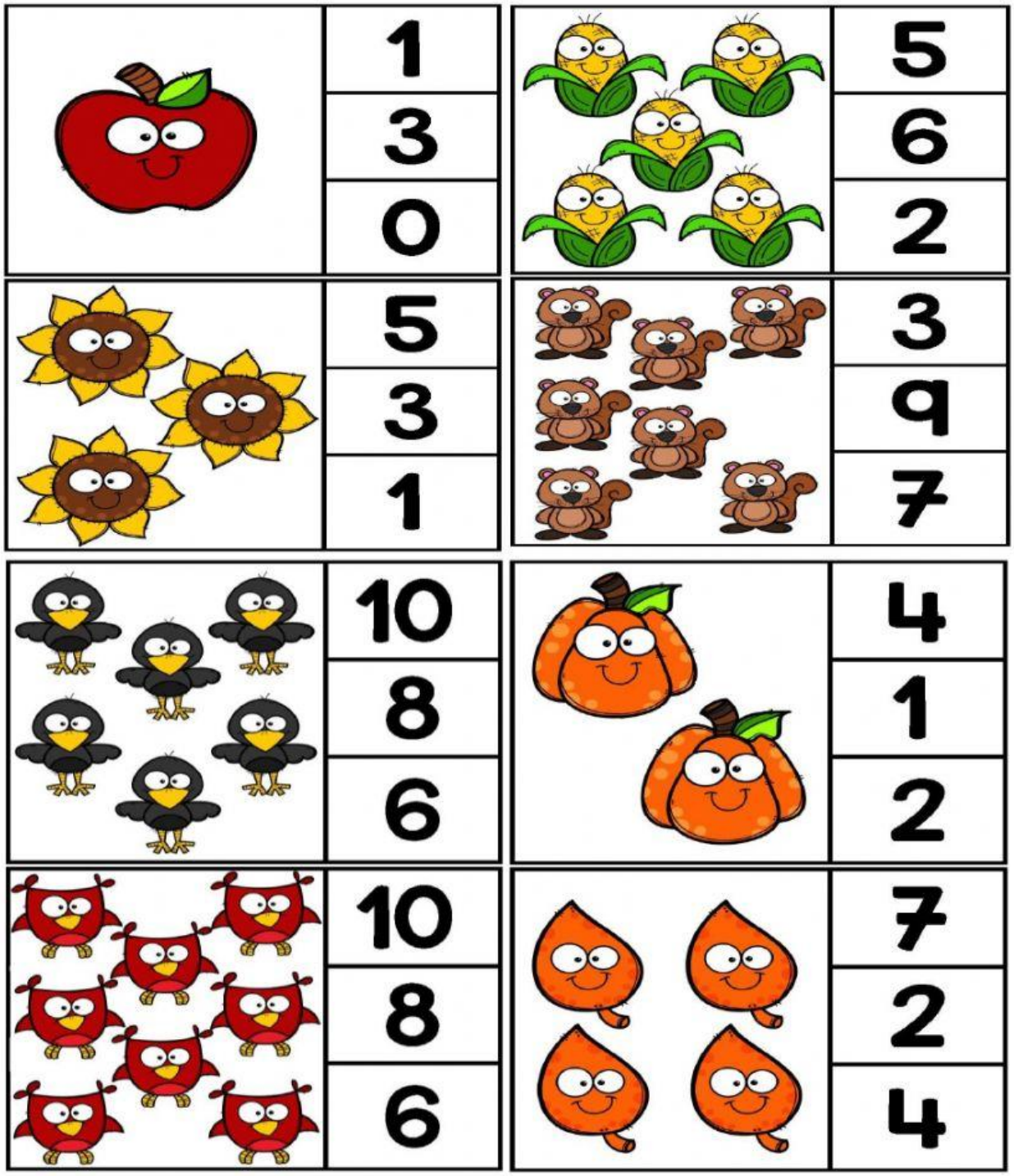

Instrucciones:

- Cuenta los elementos que se encuentran dentro de cada cuadrito.
- Colorea con tu crayón favorito, el número correcto.

LIVEWORKSHEETS