Nombre: _____ Fecha: _____

Unidad 2.4: En aventuras de medición

2.M.15.1

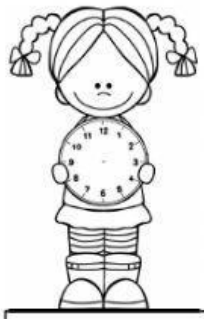

Horas

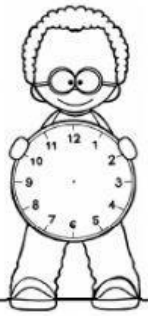

Escribe la hora en el reloj digital que indica el reloj análogo.

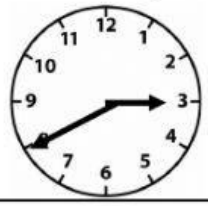

:

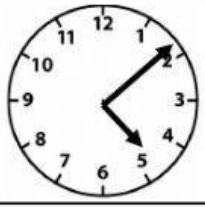

:

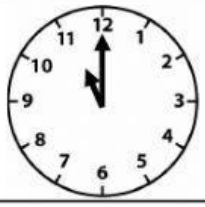

:

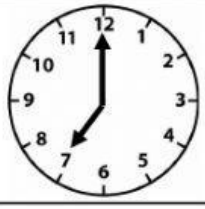

:

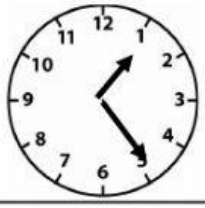

:

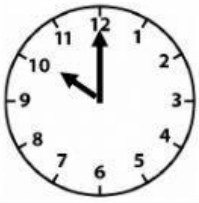

:

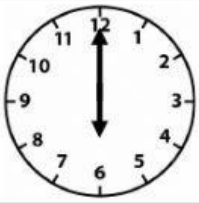

:

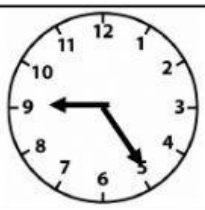

:

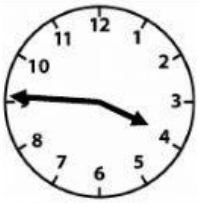

:

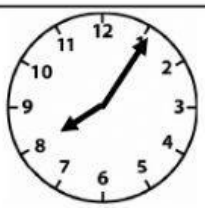

:

SMN2018©ETI

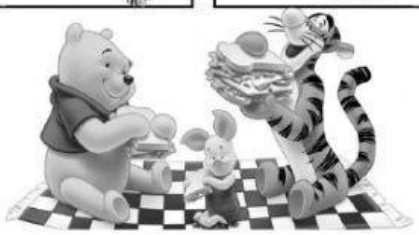

LIVEWORKSHEETS