Primero Primaria

Instrucciones: Cuenta, suma y completa.

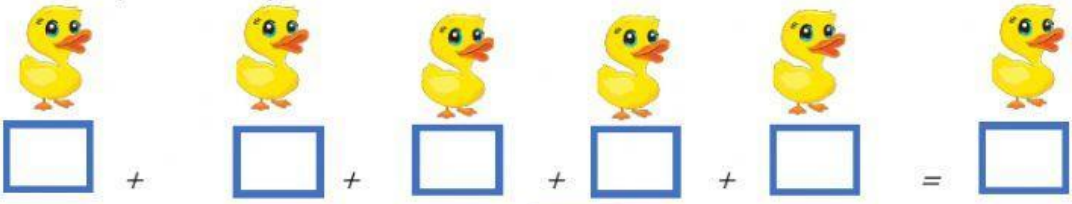

¿Cuántas patitas hay en total?

☐ + ☐ + ☐ + ☐ + ☐ = ☐

5 veces 2 = ☐

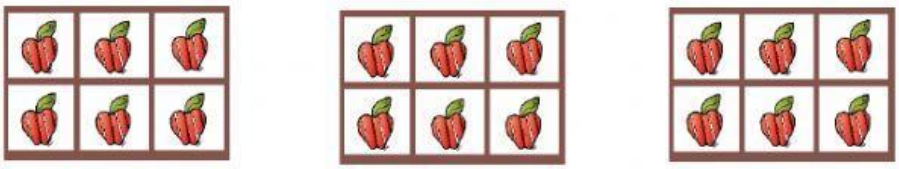

☐ + ☐ + ☐ = ☐

3 veces 6 = ☐

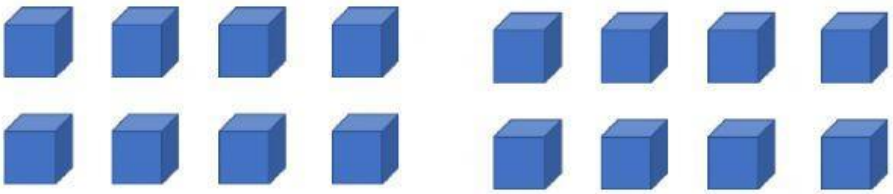

☐ + ☐ = ☐

2 veces 8 = ☐

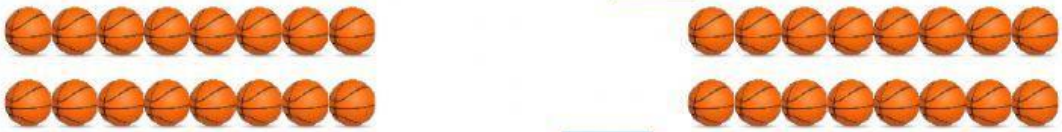

☐ + ☐ + ☐ + ☐

4 veces 8 = ☐

LIVEWORKSHEETS

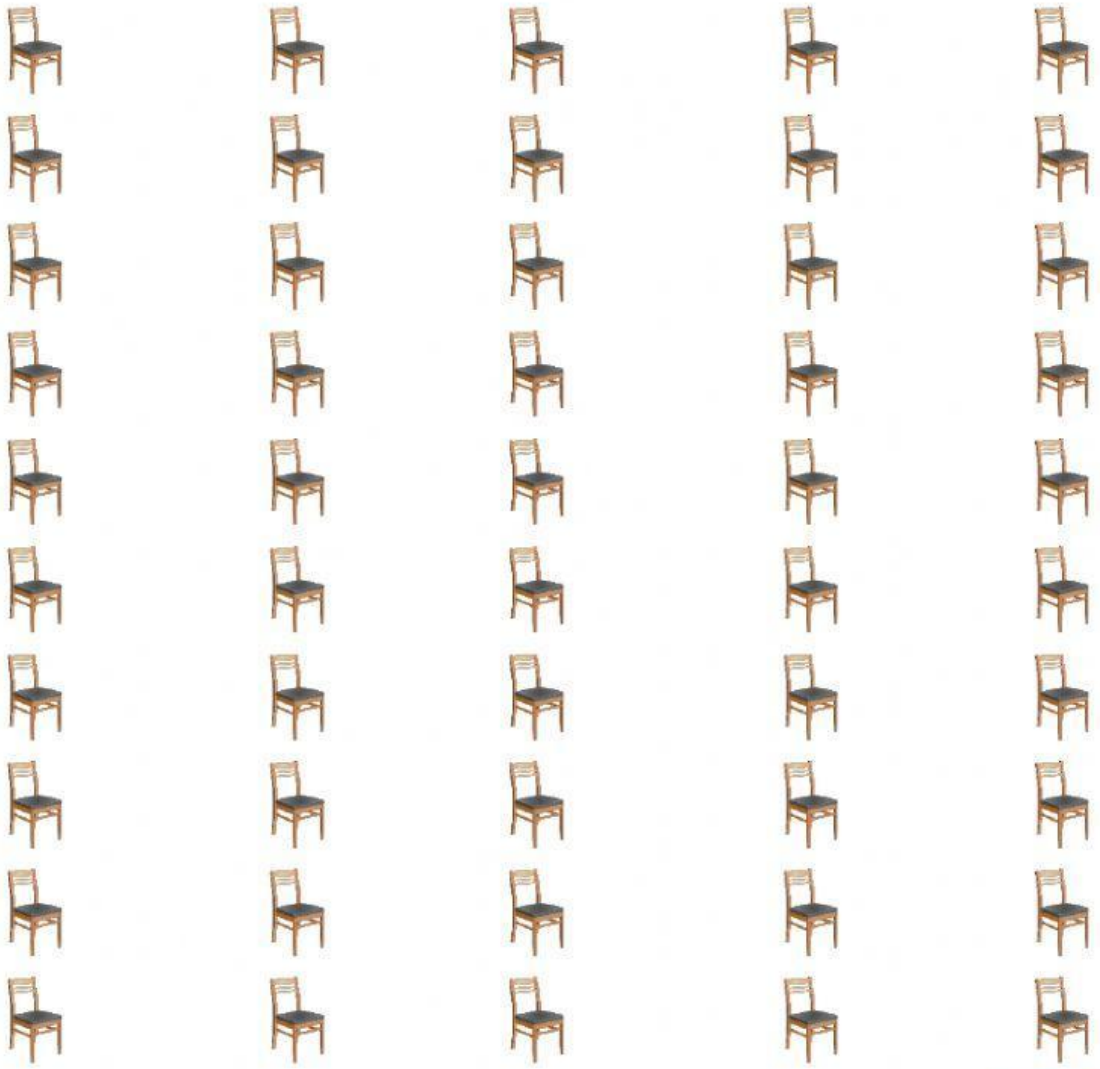

____ + ____ + ____ + ____ + ____

5 veces 10 = ____

LIVEWORKSHEETS