DESARROLLO DEL PENSAMIENTO LÓGICO MATEMÁTICO

Marca los conjuntos unitarios

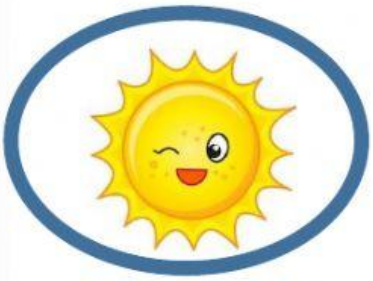
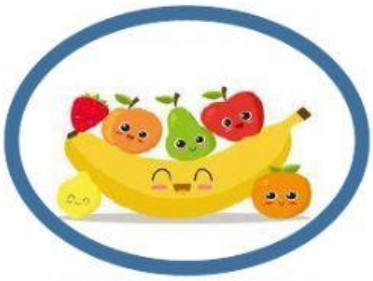
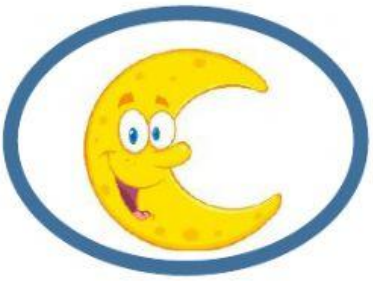

Marca los conjuntos finitos

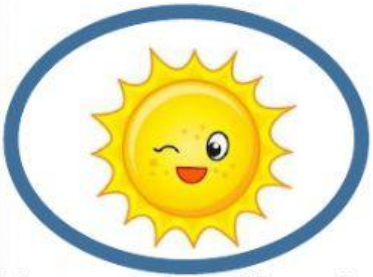
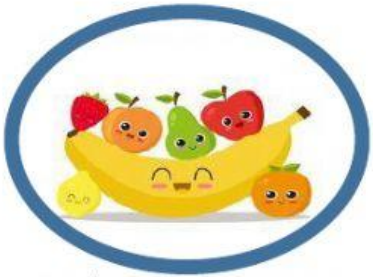
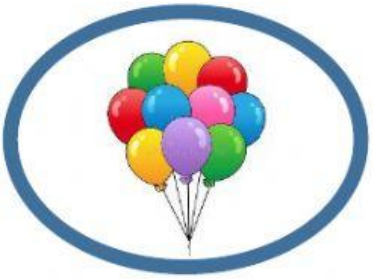

Une con una línea la correspondencia uno a uno

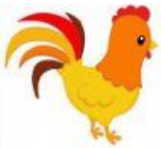
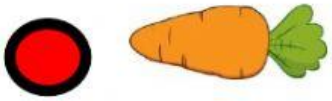
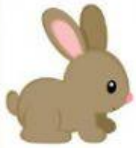
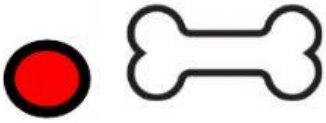
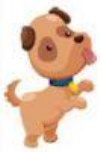
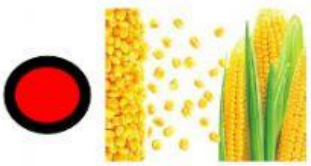

LIVEWORKSHEETS

Marca el conjunto que tiene más elementos

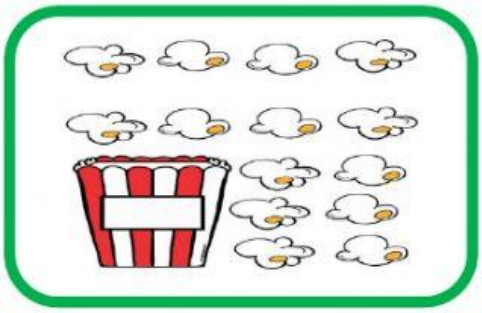

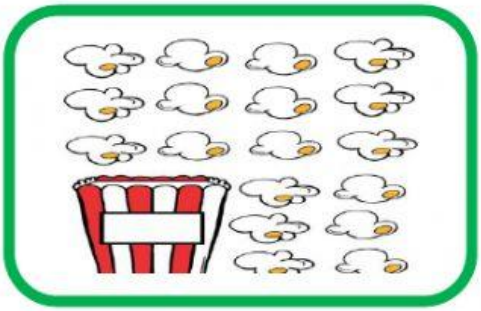

Marca un cuadro por cada futa

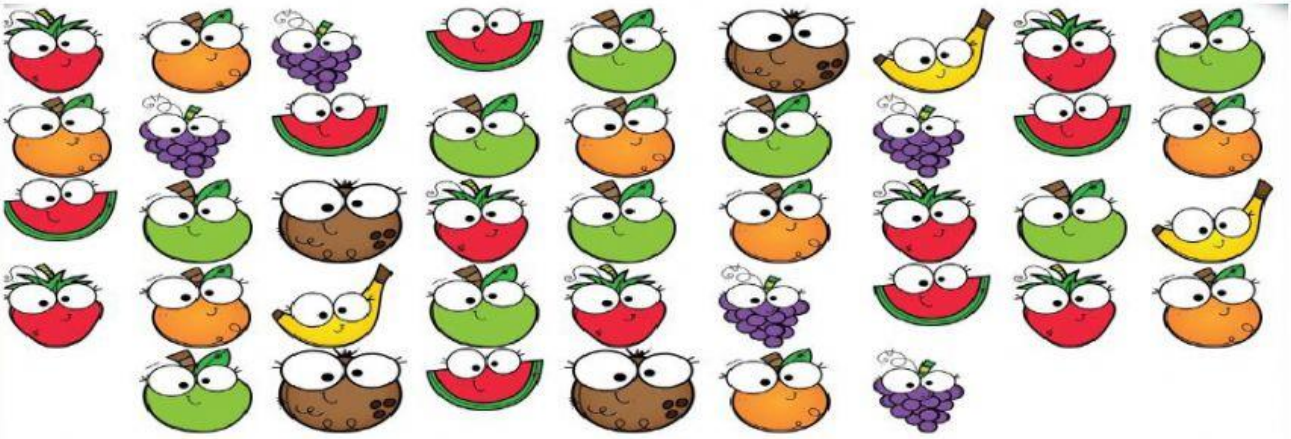

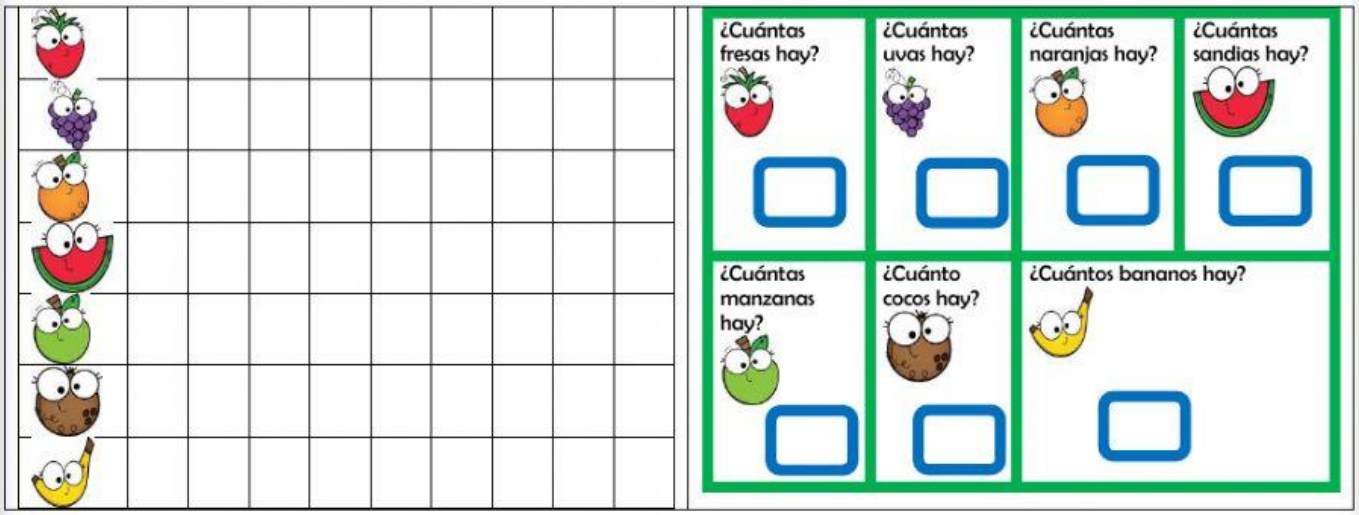

LIVEWORKSHEETS