DESARROLLO DEL PENSAMIENTO LÒGICO MATEMÀTICO

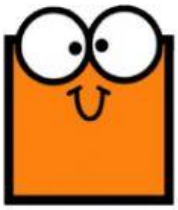

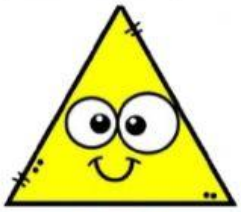

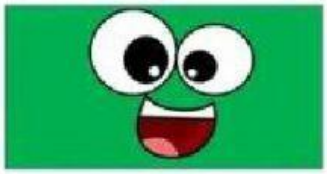

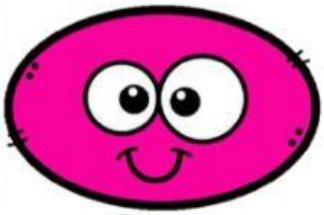

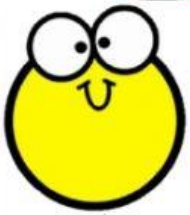

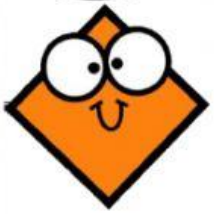

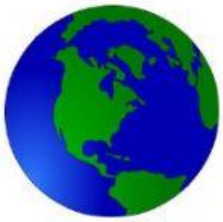

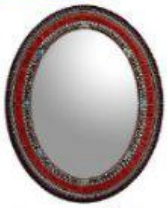

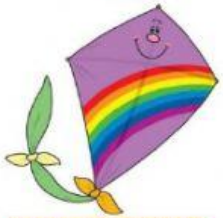

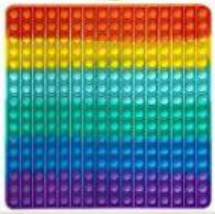

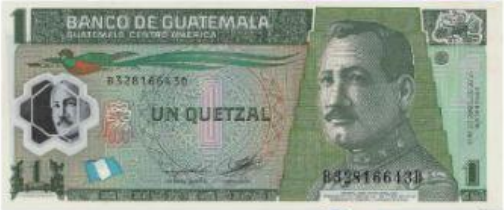

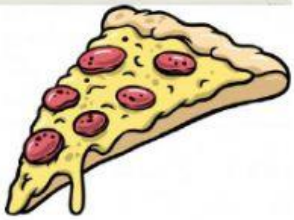

Une con una línea la figura geométrica con la imagen que tiene la misma forma.

LIVEWORKSHEETS

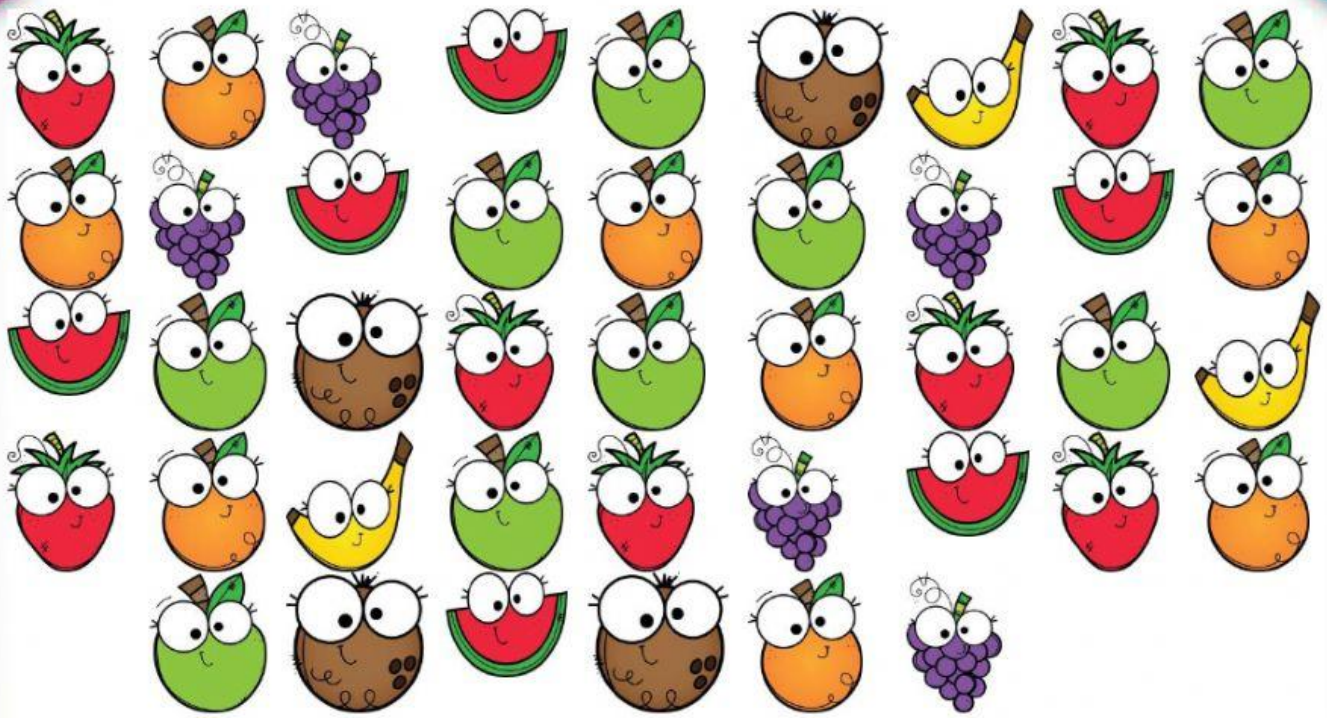

Marca un cuadro por cada futa

¿Cuántas fresas hay?

¿Cuántas uvas hay?

¿Cuántas naranjas hay?

¿Cuántas sandias hay?

¿Cuántas manzanas hay?

¿Cuánto cocos hay?

¿Cuántos bananos hay?

LIVEWORKSHEETS

LIVEWORKSHEETS