LATIHAN BENTUK 3D

Bahagian A

Isikan tempat kosong dengan jawapan yang betul.

1

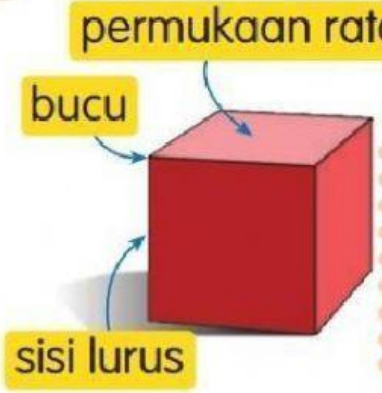

Kubus

_____ permukaan rata
_____ bucu
_____ sisi lurus

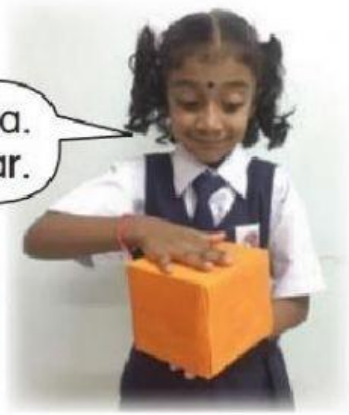

2

Kuboid

_____ permukaan rata
_____ bucu
_____ sisi lurus

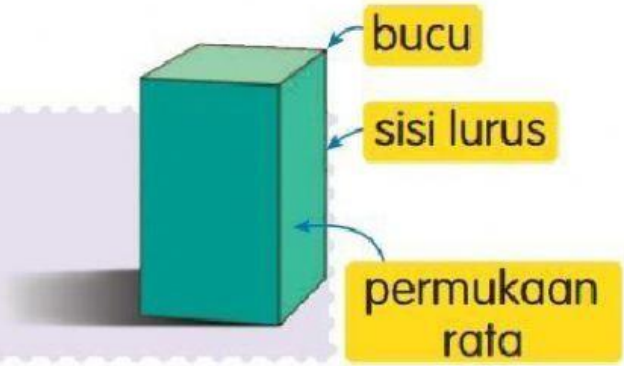

3

Piramid

_____ permukaan rata
_____ bucu
_____ sisi lurus

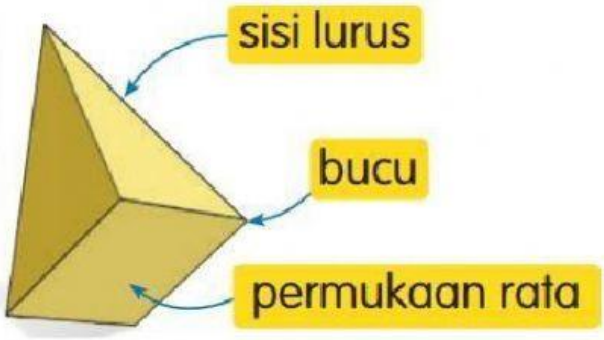

LIVEWORKSHEETS

4

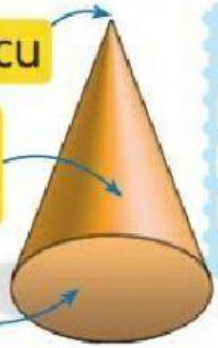

Kon

- permukaan rata
- permukaan melengkung
- bucu

5

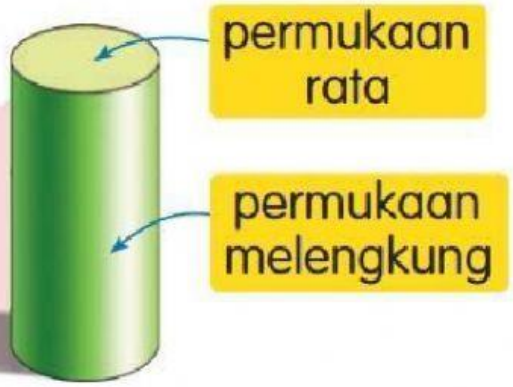

Silinder

- permukaan rata
- permukaan melengkung

6

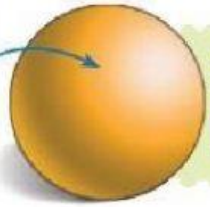

Sfera

- permukaan melengkung

LIVEWORKSHEETS