RESTAS

Escribe las respuestas correctas de las restas, antes de enviar revisa los resultados.

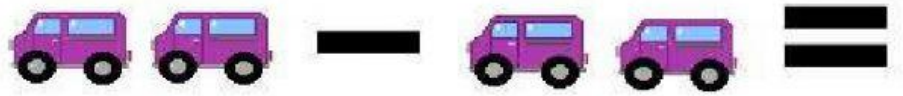	
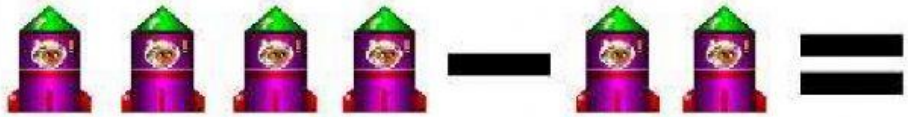	
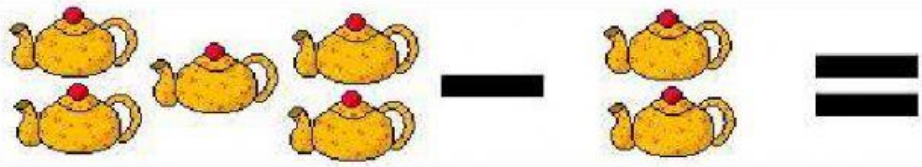	
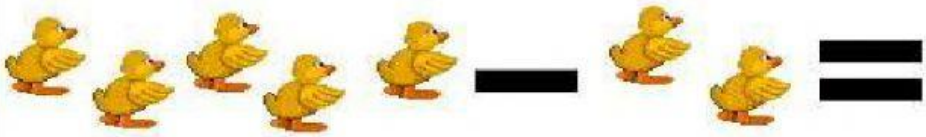	
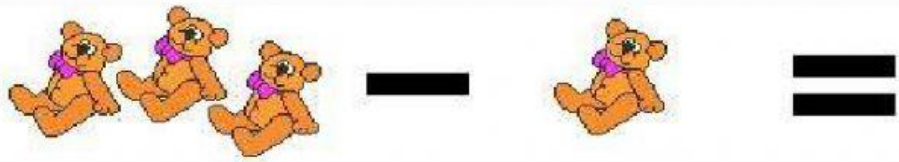	
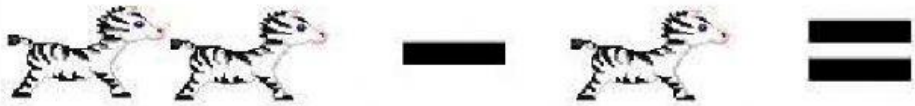	

4 - 1 =	7 - 2 =
8 - 2 =	9 - 7 =
7 - 6 =	6 - 6 =

LIVEWORKSHEETS