- **Completa:**

	NOMBRE	DURACIÓN
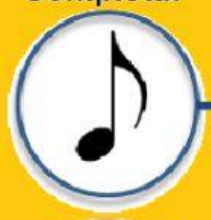		
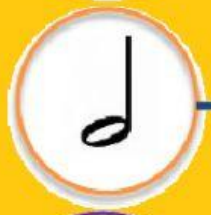		
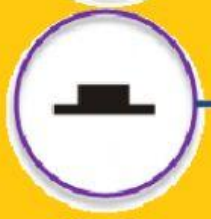		
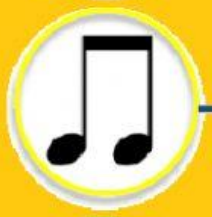		
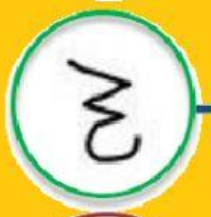		
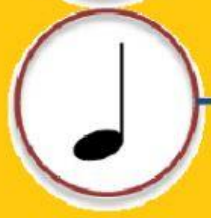		

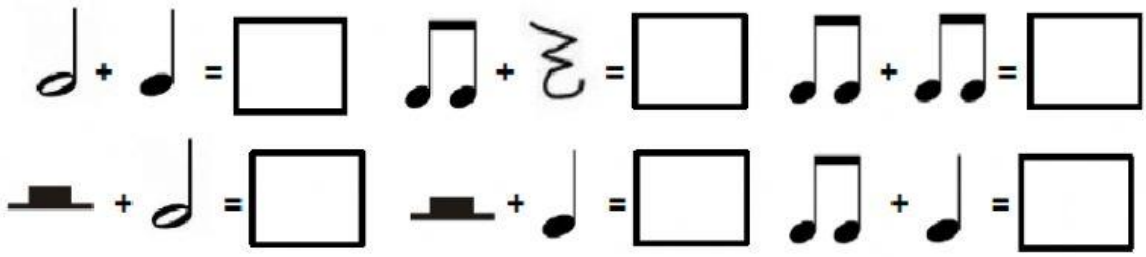

- **Sumas musicales:**

LIVEWORKSHEETS

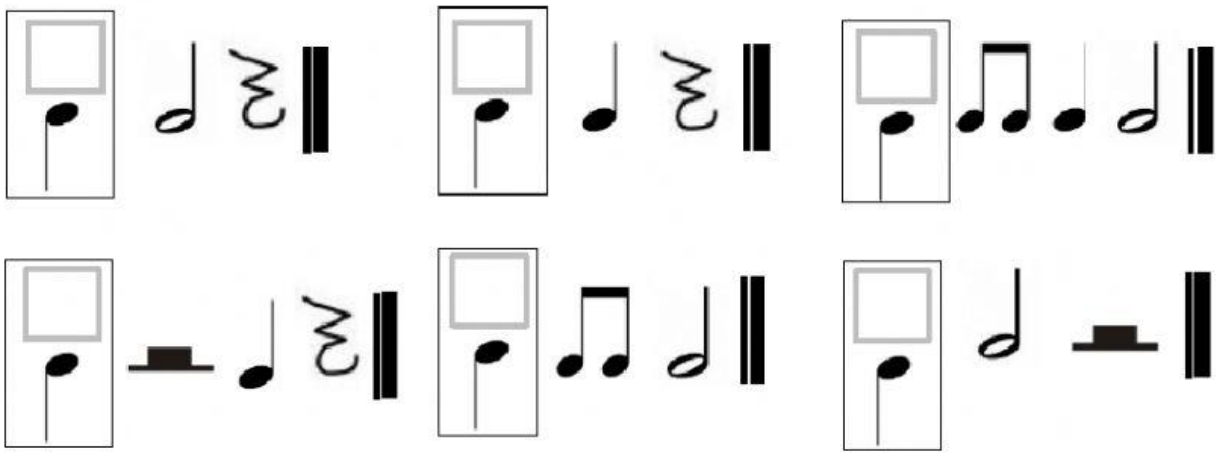

- Cuenta los tiempos y adivina el número que falta en cada símbolo de compás,

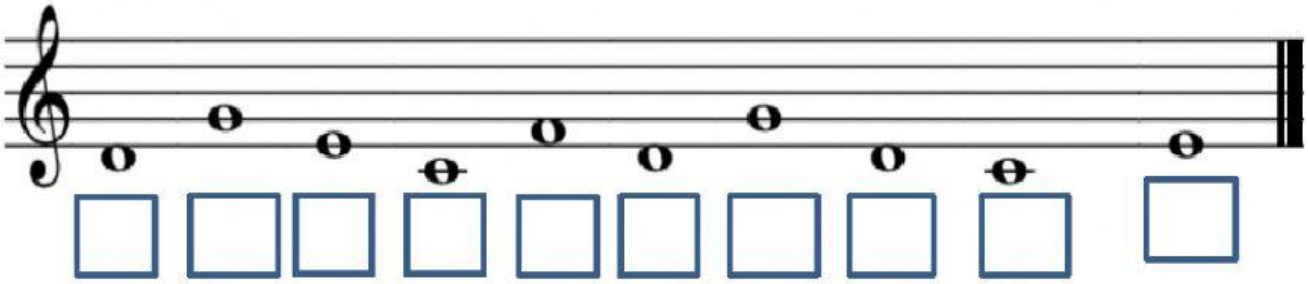

- ¿Cómo se llaman estas notas musicales?

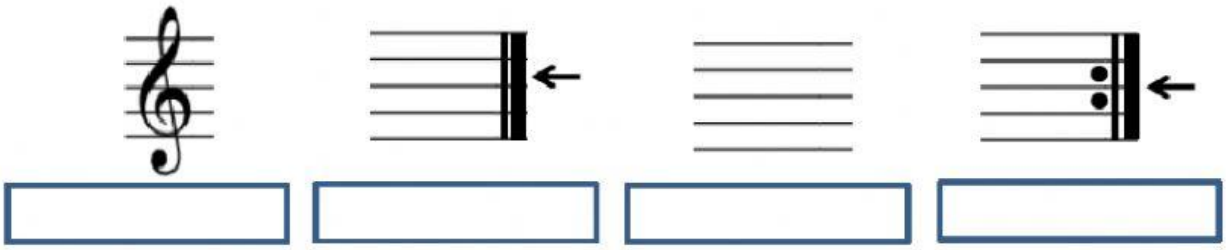

- Elige el nombre que corresponda en cada símbolo musical:

LIVEWORKSHEETS