EVALUACIÓN FINAL DE CIENCIAS Y PERSONAL SOCIAL

1.

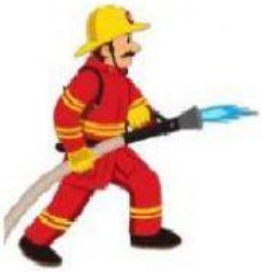

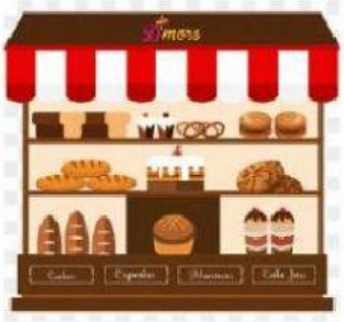

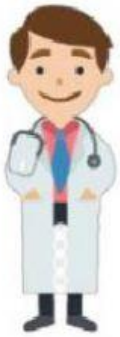

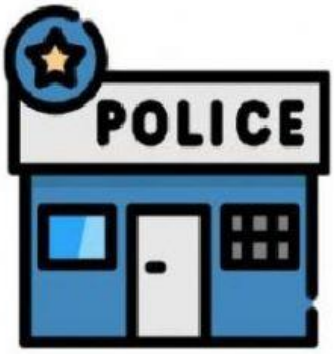

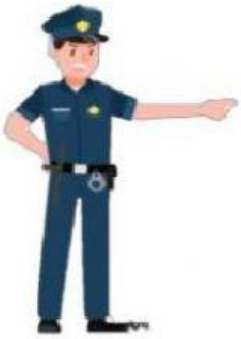

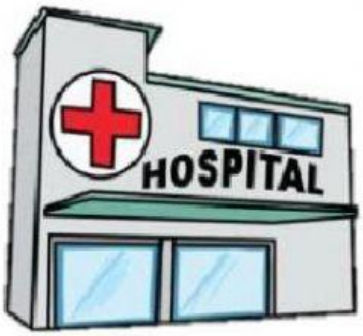

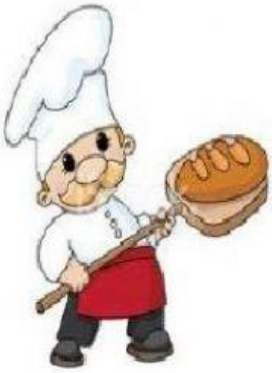

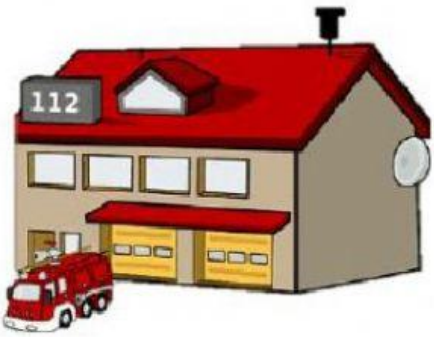

UNE CON LINEAS LOS SERVIDORES DE LA COMUNIDAD CON SUS LUGARES DE TRABAJO.

LIVEWORKSHEETS

1.

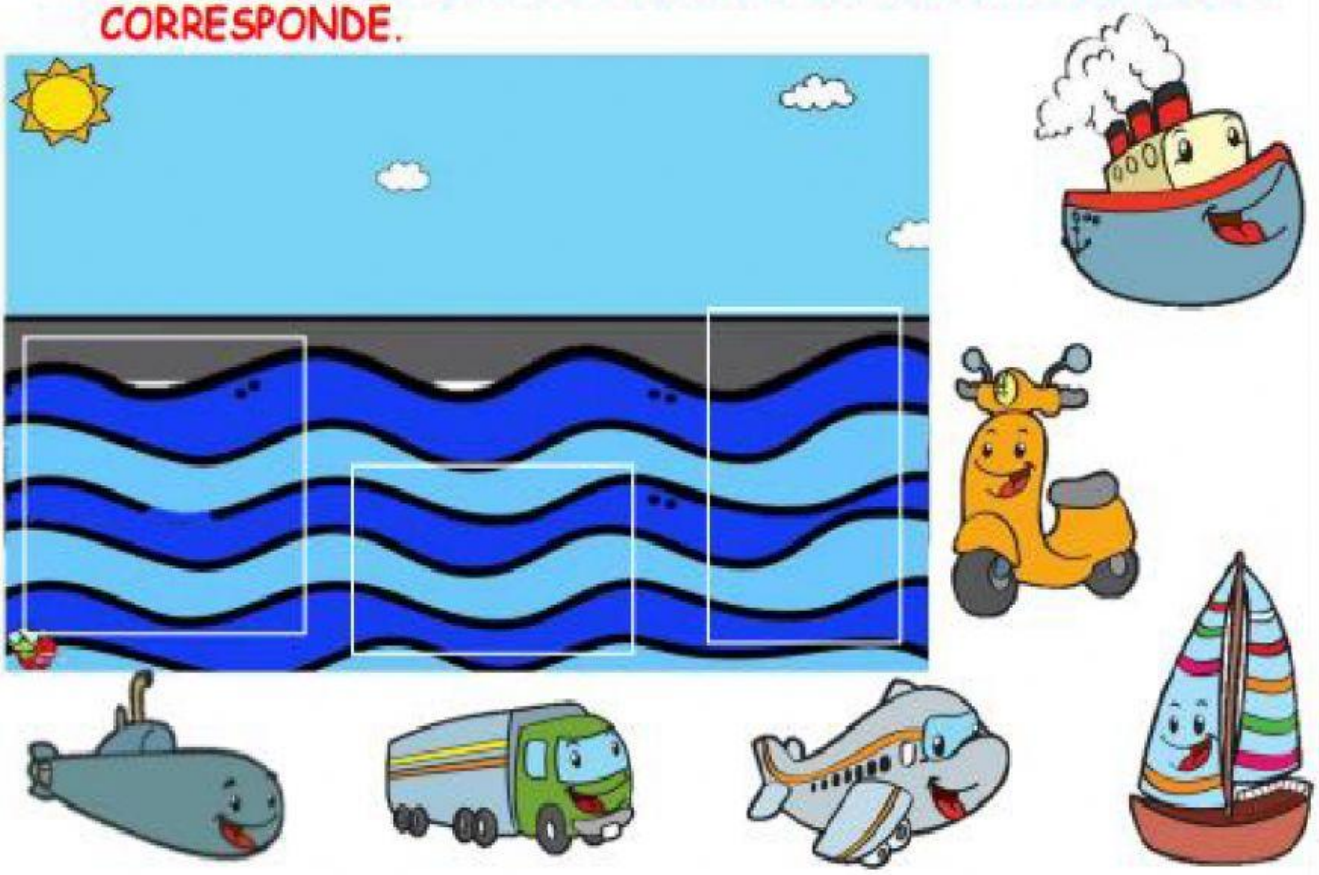

ARRASTRA A LOS TRANSPORTES ACUÁTICOS EN DONDE CORRESPONDE.

3. ARRASTRA A LOS TRANSPORTES AÉREOS EN DONDE CORRESPONDE.

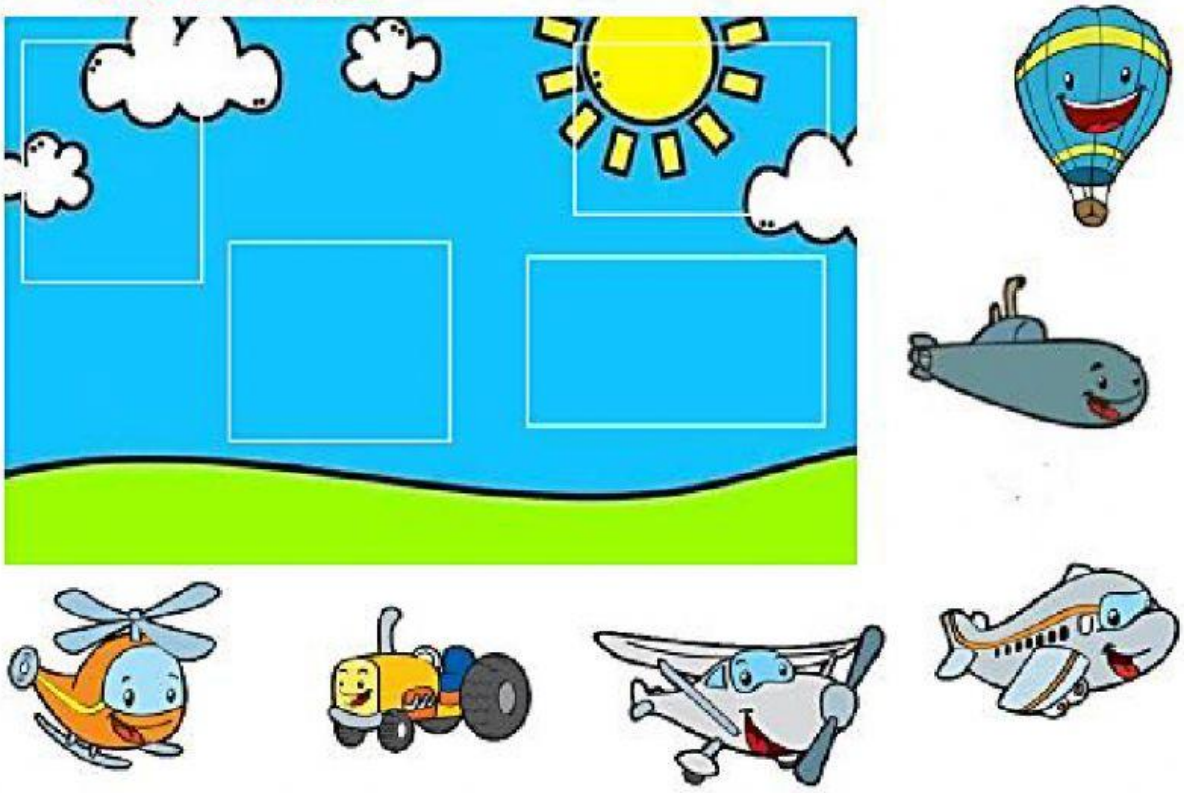

LIVEWORKSHEETS

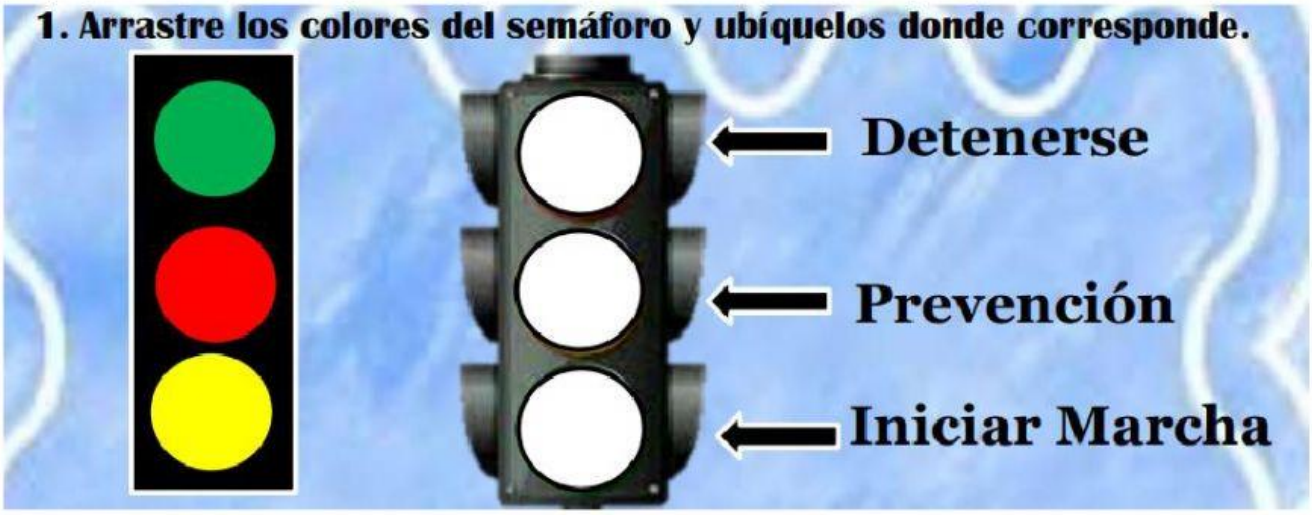

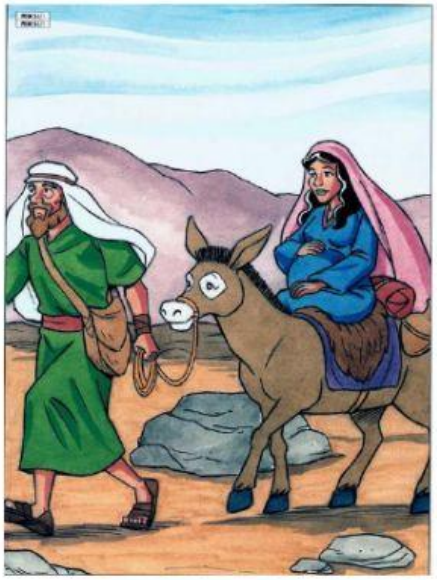

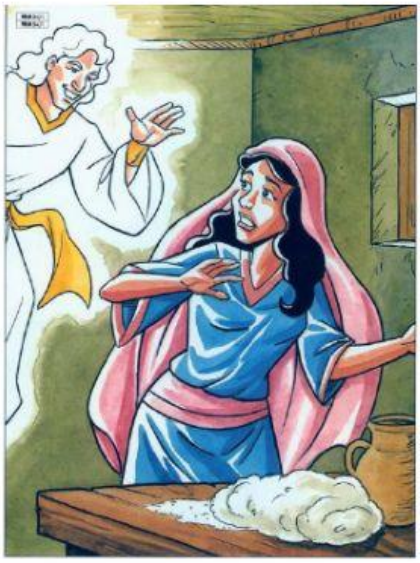

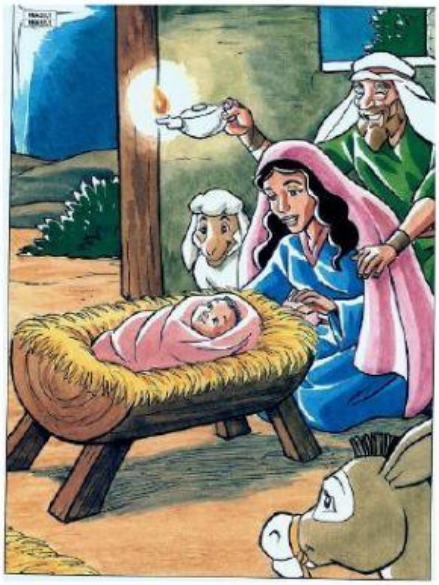

Ordena según corresponde la historia del nacimiento de Jesús

1

2

3

LIVEWORKSHEETS

MEDIOS DE COMUNICACIÓN

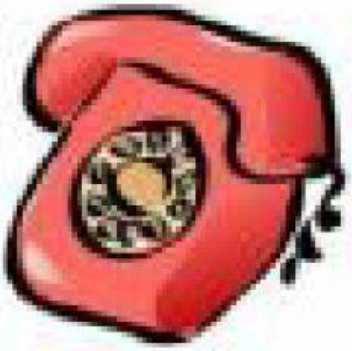

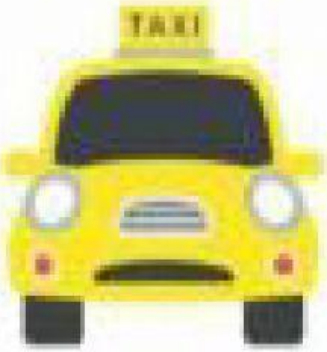

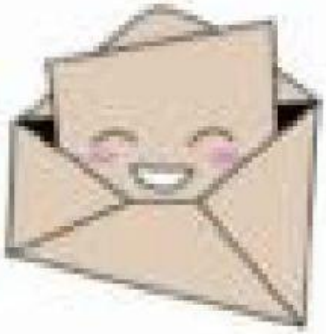

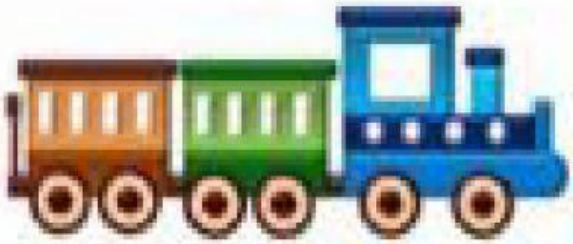

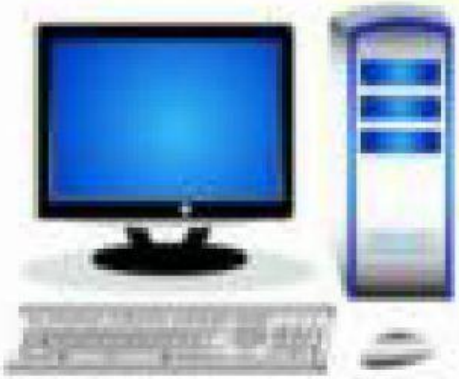

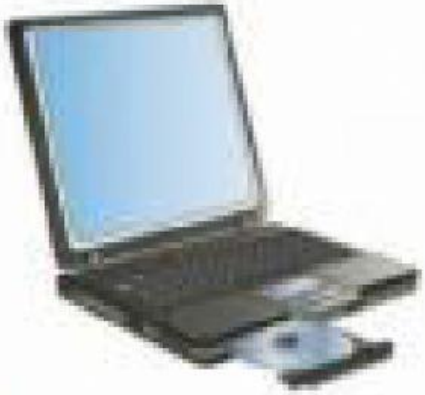

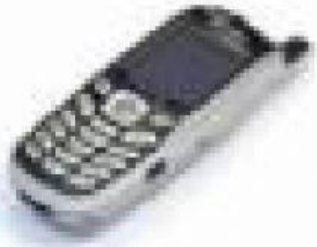

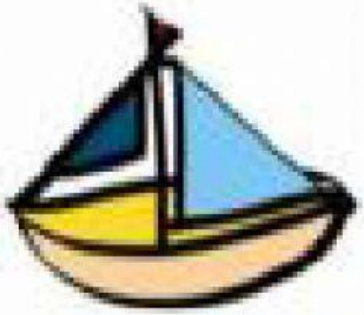

Escoge los medios de comunicación.

LIVEWORKSHEETS

ESTACIONES DEL AÑO

SEGÚN LA ESTACIÓN DEL AÑO EL PAISAJE CAMBIA.

1. RELACIONA

PRIMAVERA

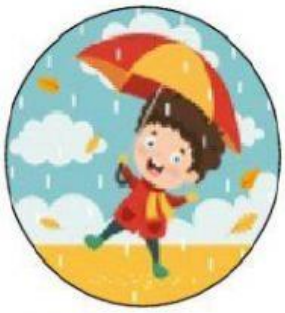

VERANO

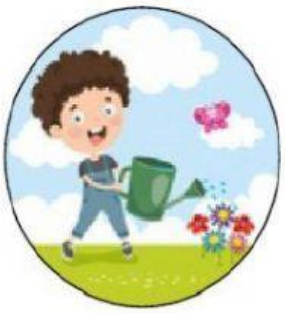

OTOÑO

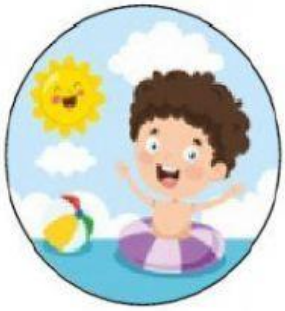

INVIERNO

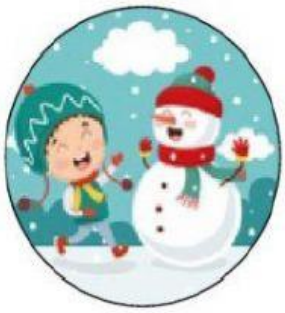

LIVEWORKSHEETS

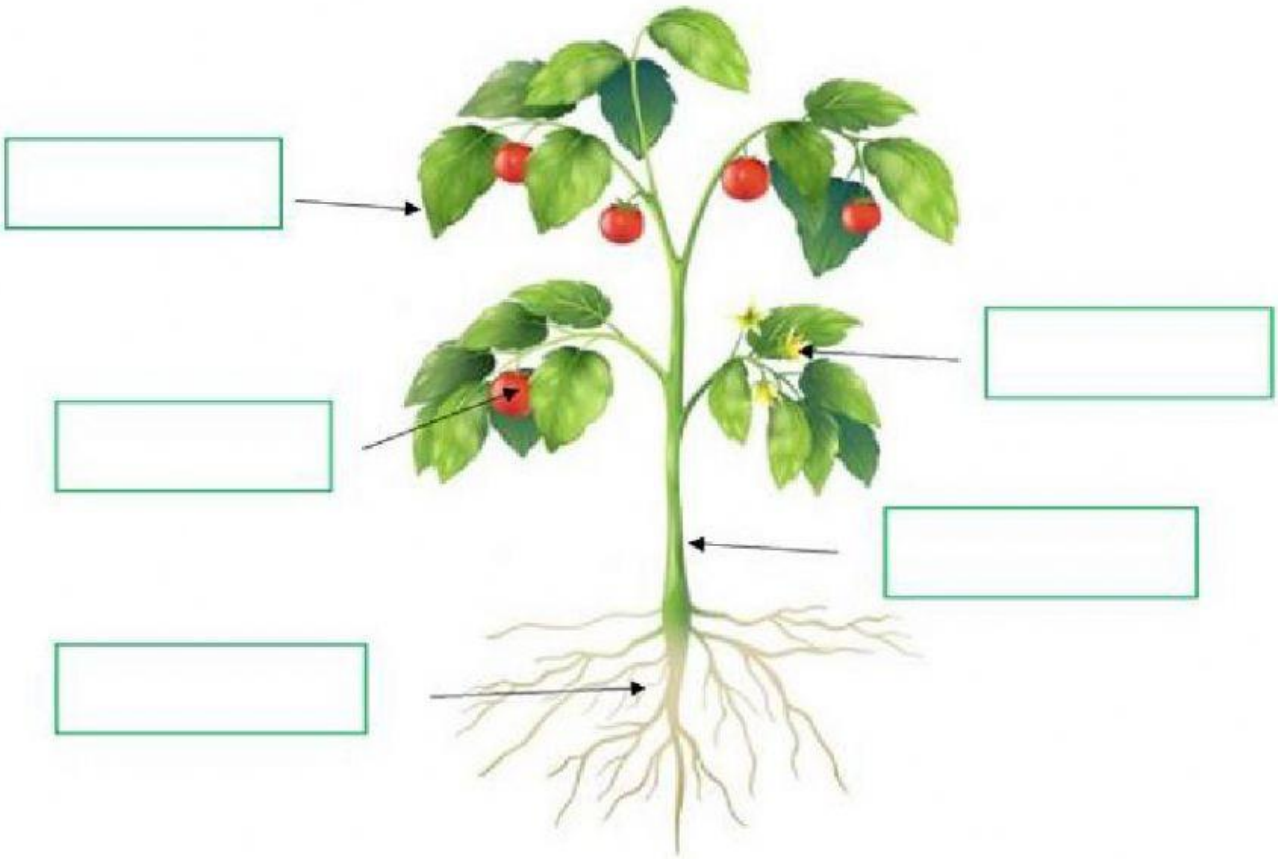

2.

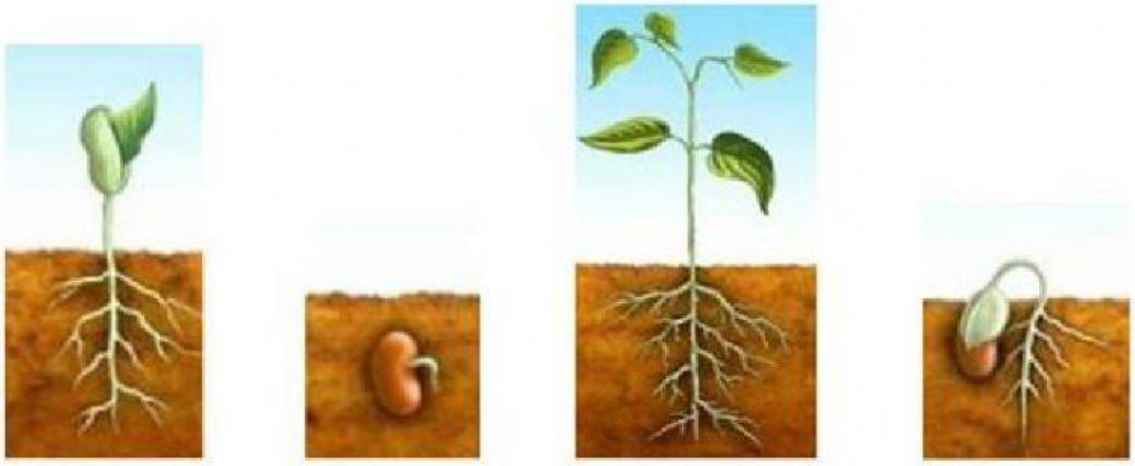

Enumera las etapas del proceso de germinación.

Hoja | Raíz | Flor | Fruto

Tallo | 1 | 2 | 3 | 4

LIVEWORKSHEETS

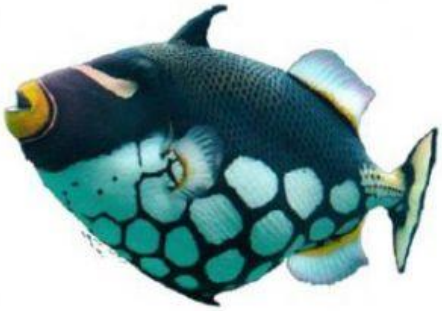

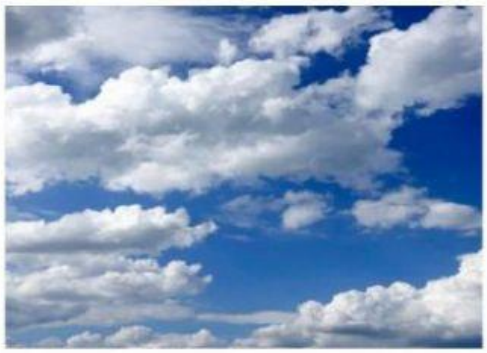

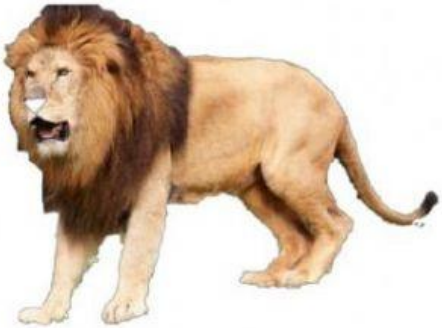

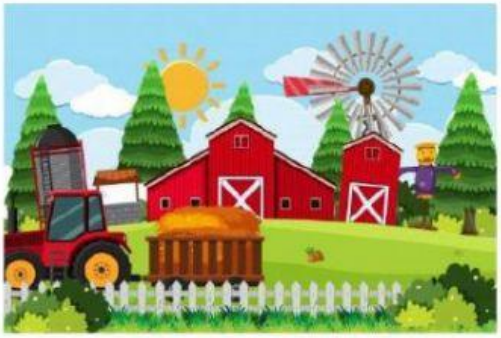

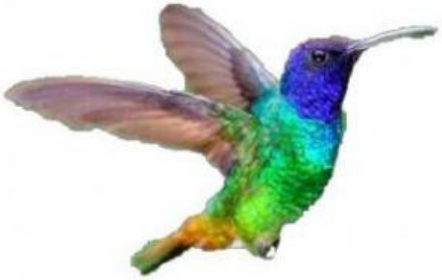

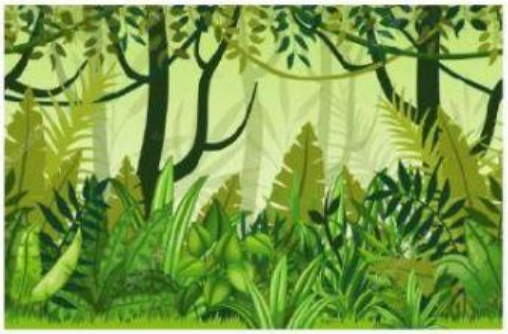

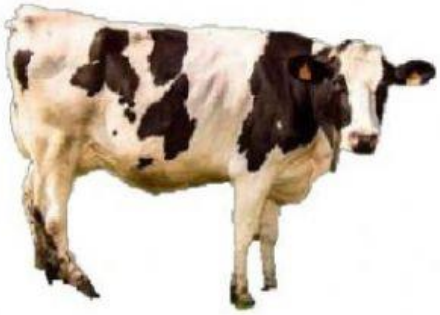

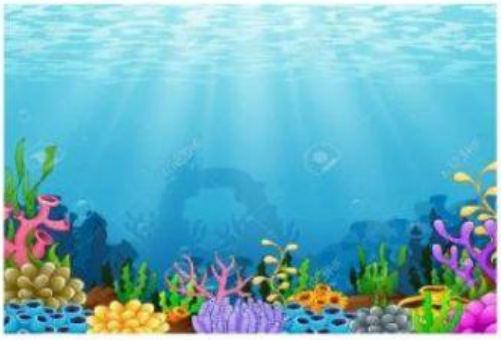

¿DÓNDE VIVEN ESTOS ANIMALES?

LLEVA A CADA UNO A SU LAGUAR

LIVEWORKSHEETS

CLASIFICANDO MATERIALES

Selecciona la respuesta correcta.

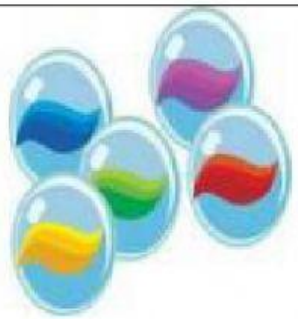

sólido
líquido
gaseoso

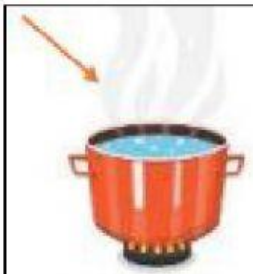

sólido
líquido
gaseoso

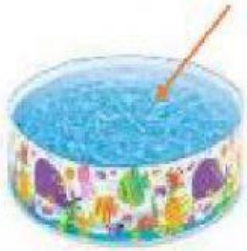

sólido
líquido
gaseoso

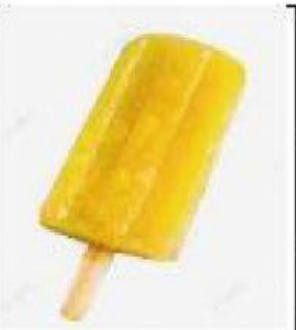

sólido
líquido
gaseoso

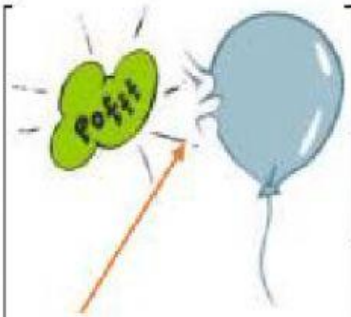

sólido
líquido
gaseoso

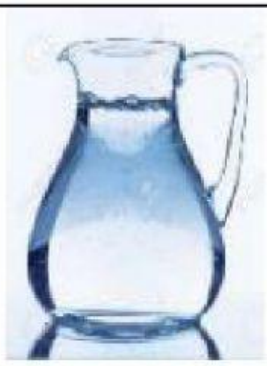

sólido
líquido
gaseoso

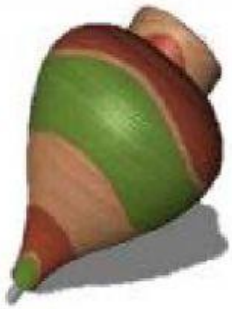

sólido
líquido
gaseoso

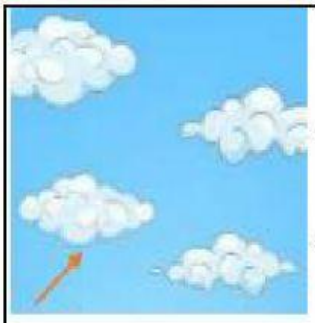

sólido
líquido
gaseoso

LIVEWORKSHEETS