I.E.P "LA FAYETTE"

IV EXAMEN DE MATEMÁTICA

NOMBRE..... GRADO: 4 AÑOS

FECHA: 14/12/2021

1.

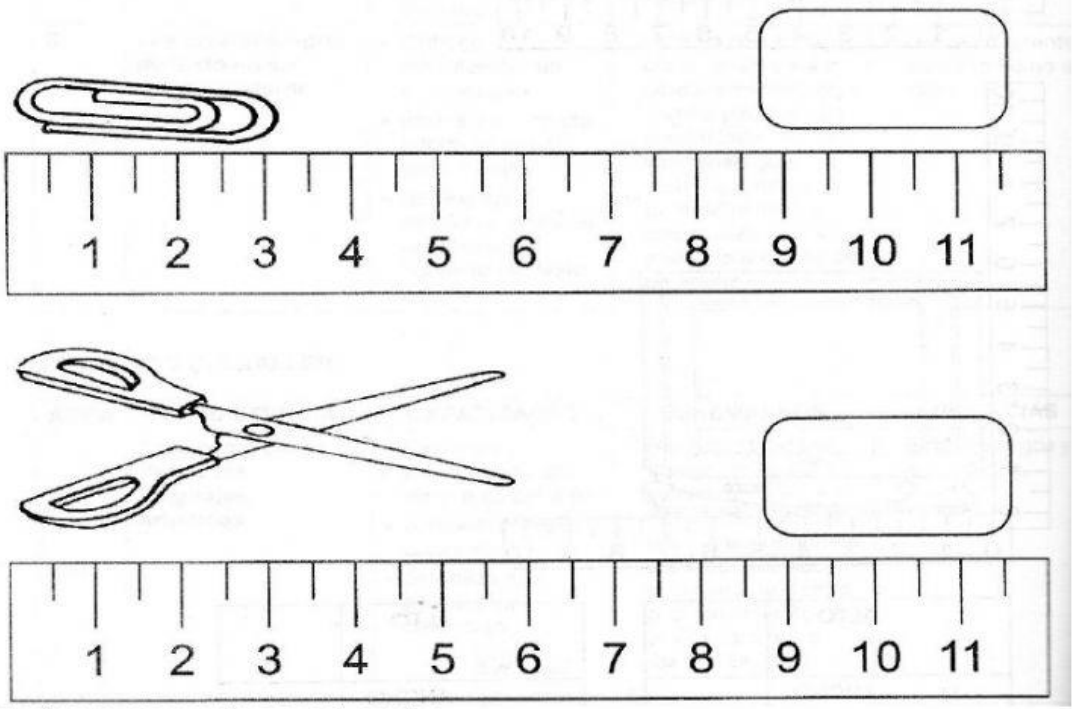

Cuenta cuanto mide cada objeto y anótalo en la casilla.

2.

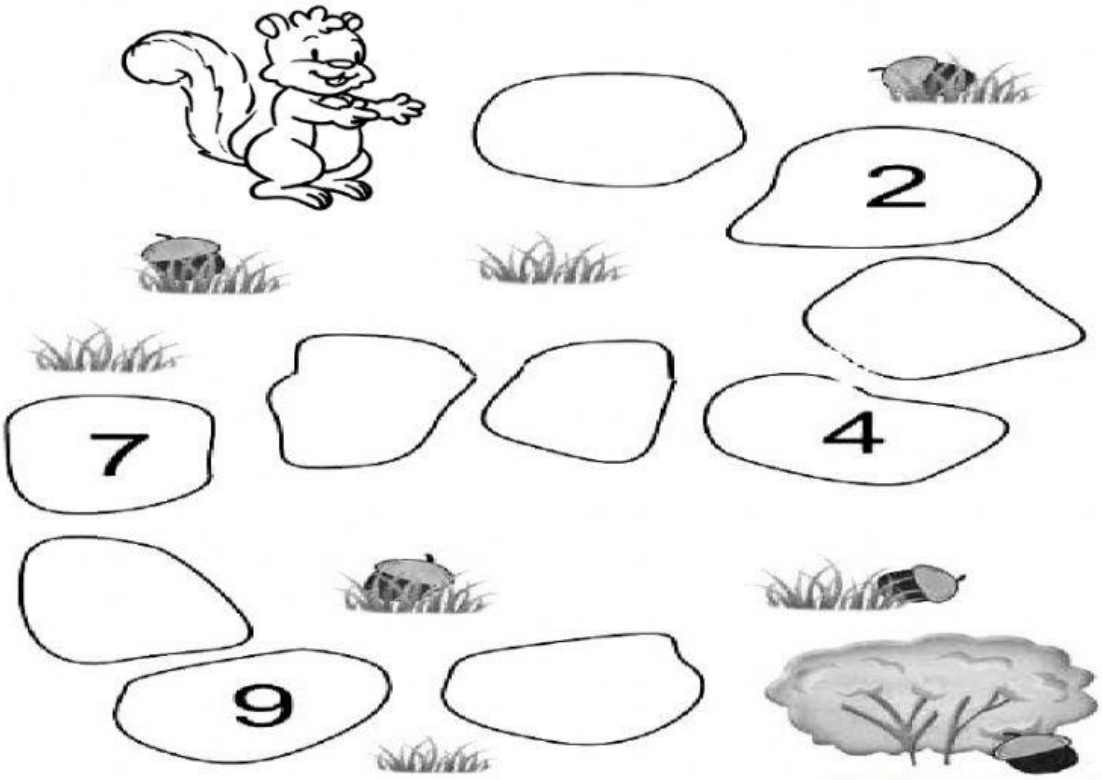

Escribe el número que continua en el camino.

LIVEWORKSHEETS

4.- Dictado de números

3.

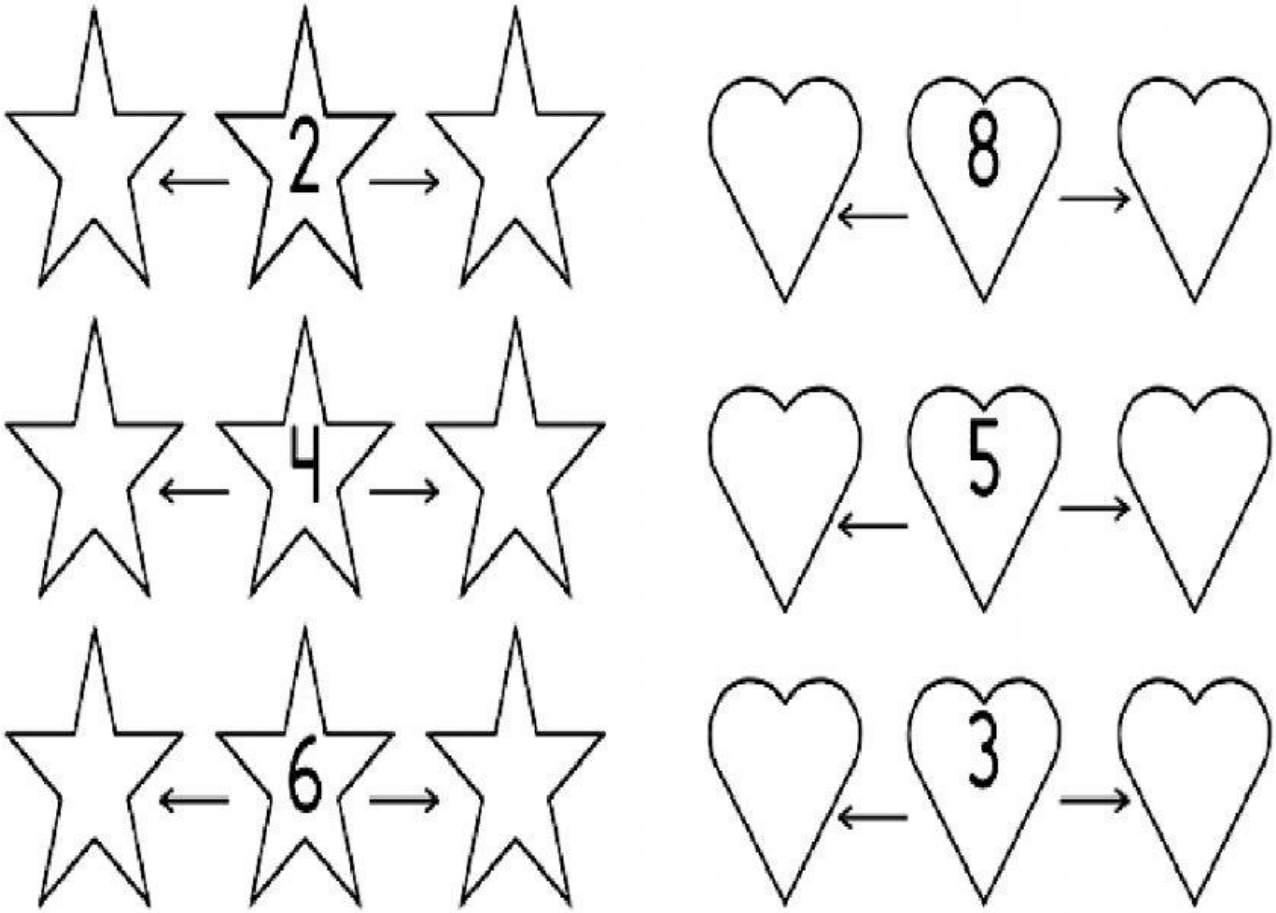

ESCRIBE EL NÚMERO ANTERIO Y POSTERIOR.

0 - 1 - 2 - 3 - 4 - 5 - 6 - 7 - 8 - 9

LIVEWORKSHEETS

4.

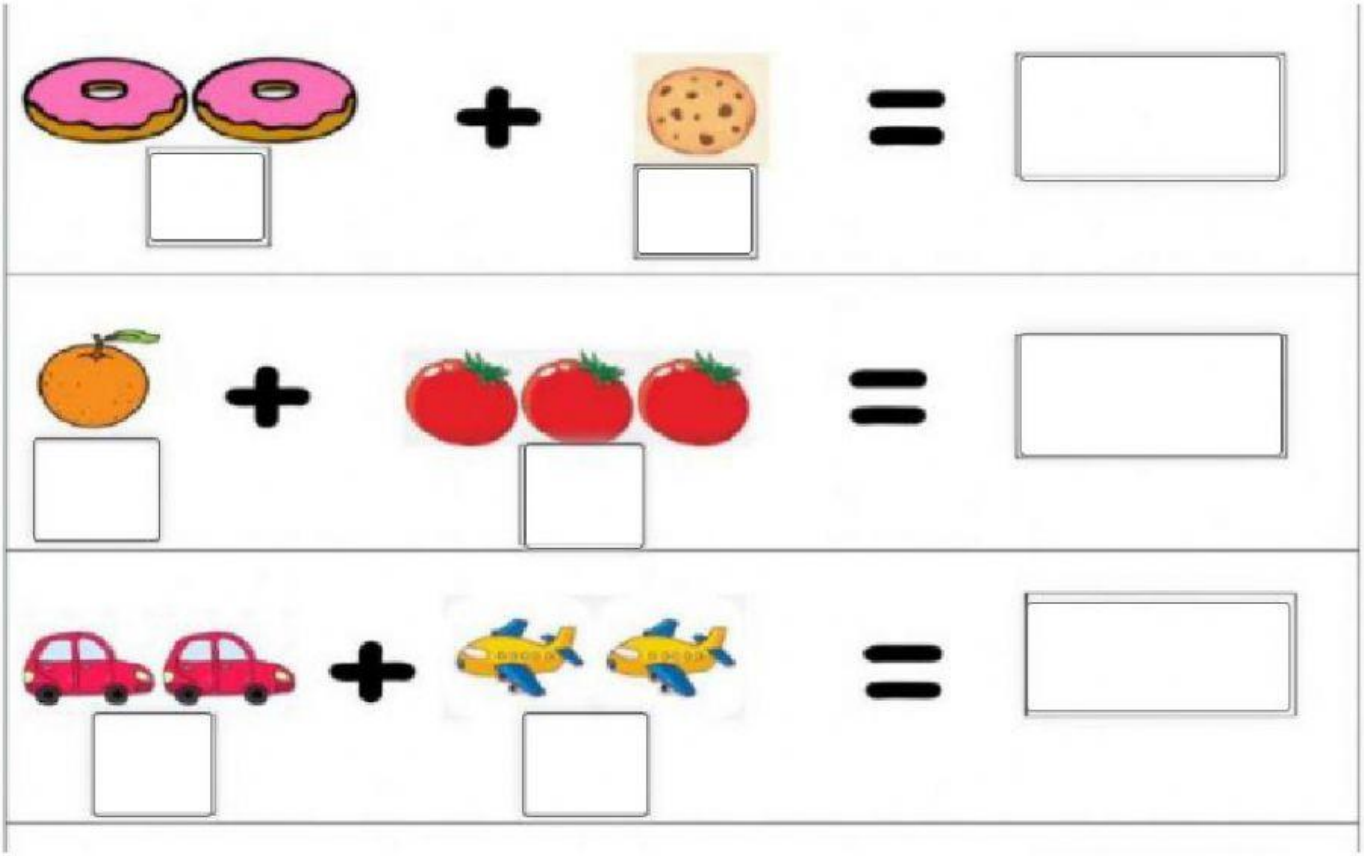

Realiza las siguientes sumas. (puedes usar tu máquina de sumar)

5.

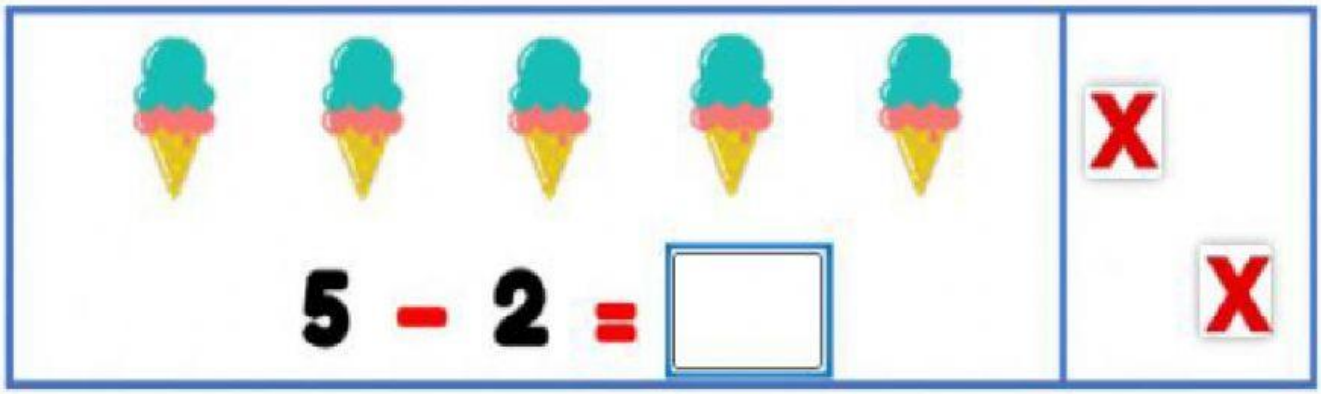

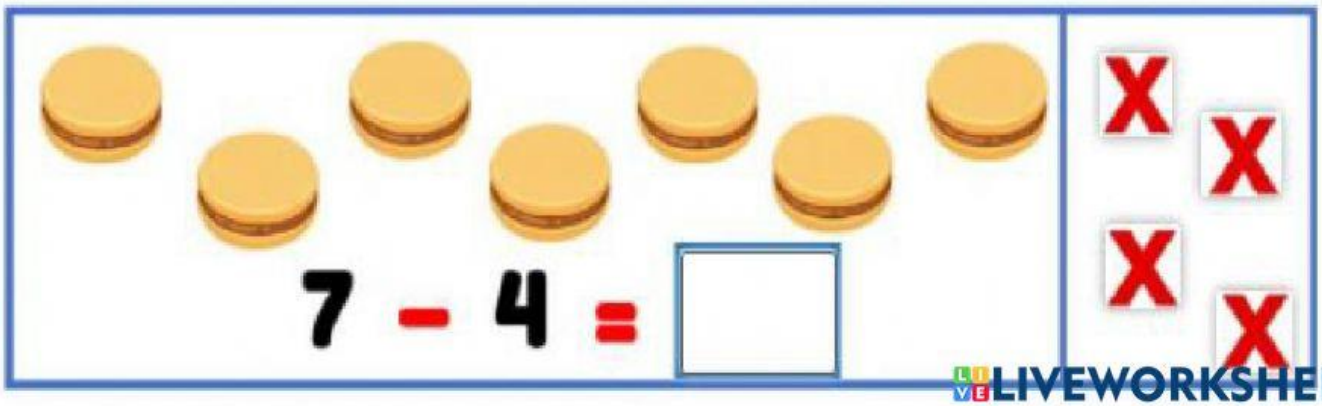

Observa y tacha los objetos de izquierda a derecha, resuelve las restas.(puedes usar tu máquina de restas)

LIVEWORKSHEETS

6.

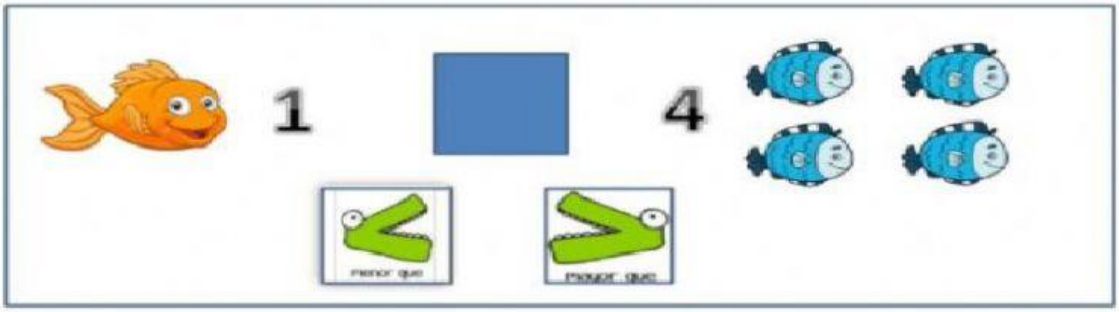

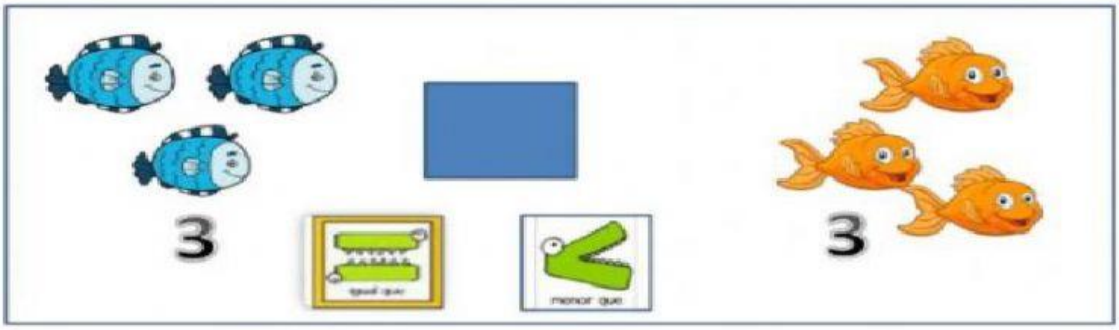

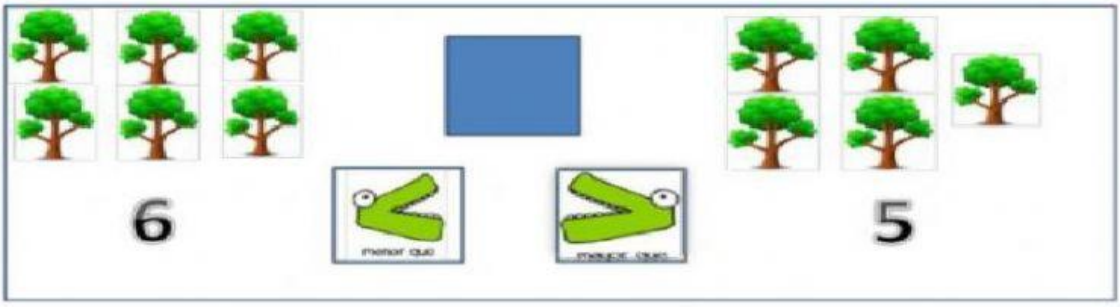

Cuenta las cantidades y arrastra la boca del cocodrilo que corresponde a mayor que, menor que o igual.

8.

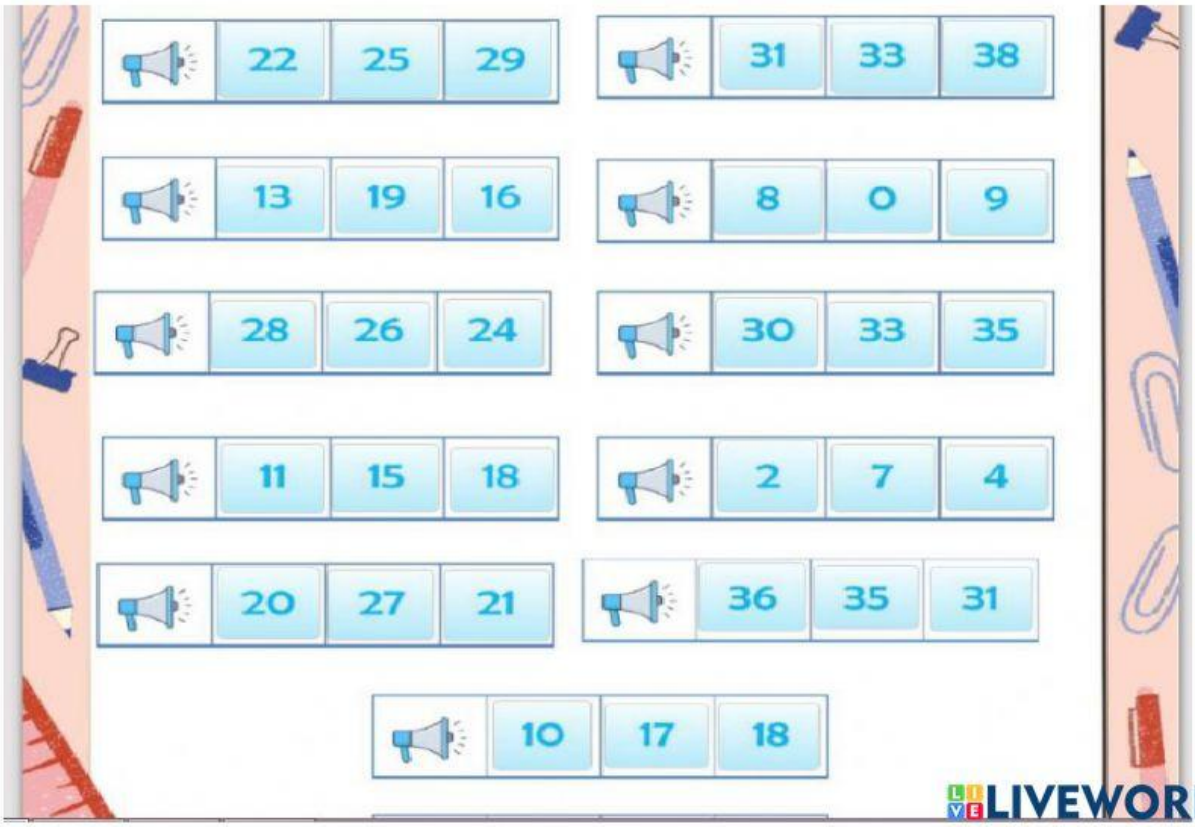

Escucha y elige el número.

LIVEWORKSHEETS