COLEGIO PEDAGÓGICO AMÉRICAS

Primaria

"Si puedes soñarlo, puedes hacerlo"

Tercer grado

Matemáticas

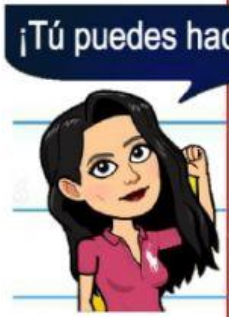

Escribe tu nombre completo:

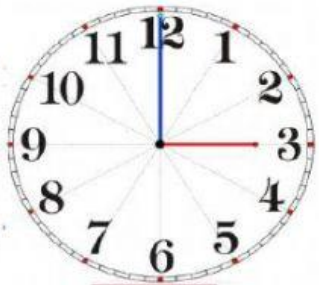

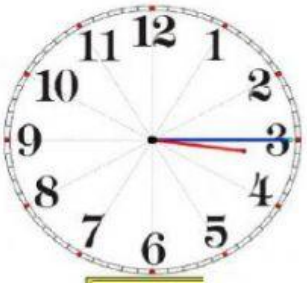

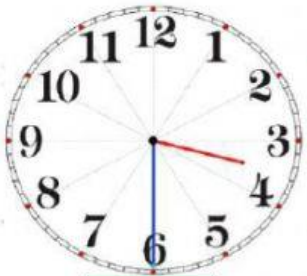

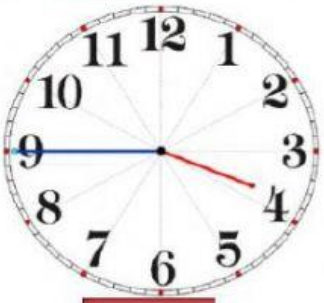

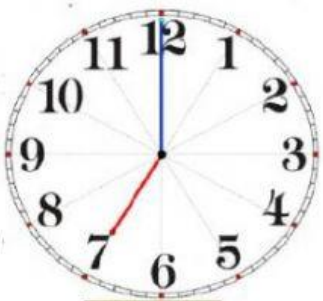

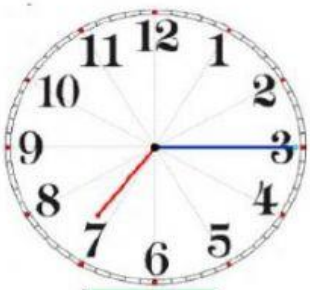

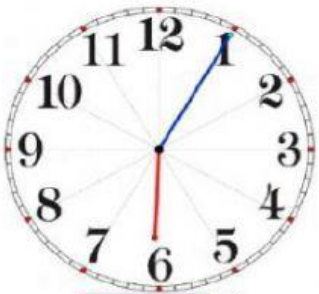

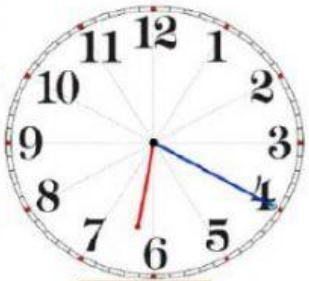

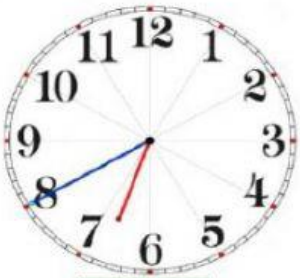

Observa los relojes y escribe la hora correcta.

LIVEWORKSHEETS

COLEGIO PEDAGÓGICO AMÉRICAS

Primaria

"Si puedes soñarlo, puedes hacerlo"

Tercer grado

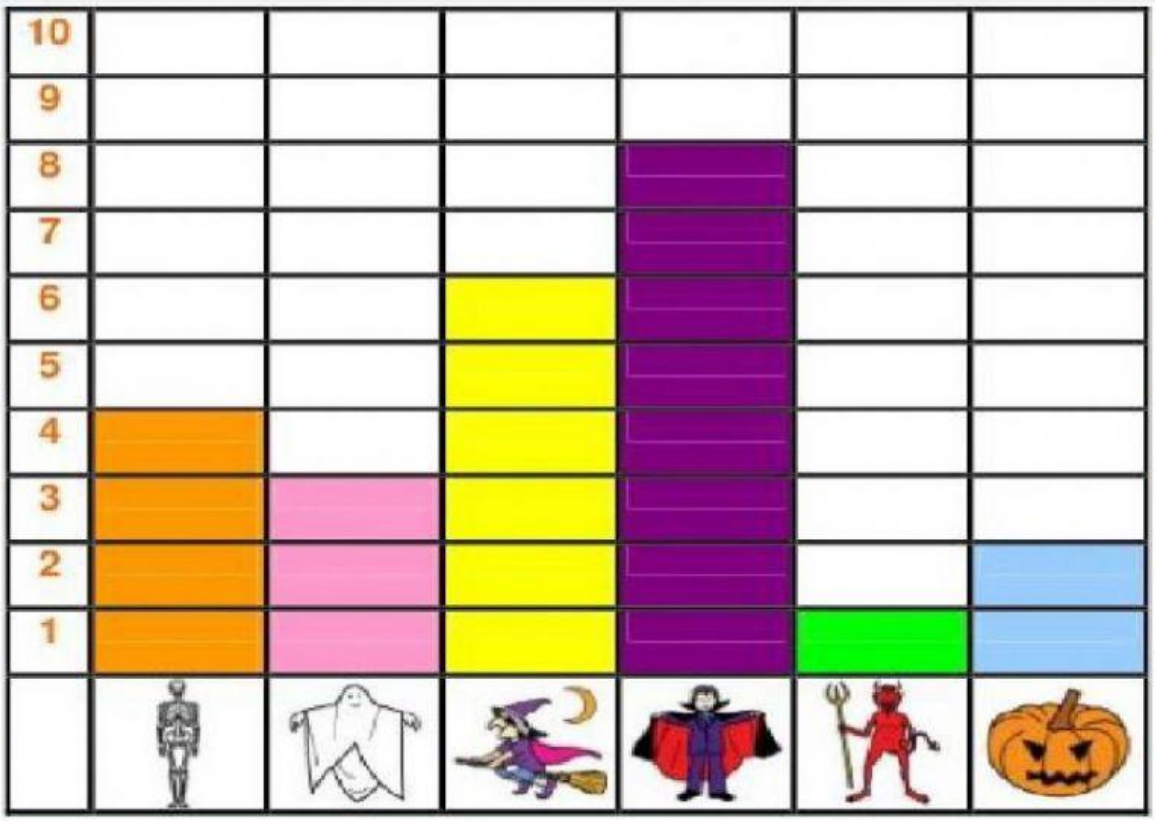

Observa la gráfica y contesta.

Completa la tabla:

DISFRAZ						
Niños/as						

LIVEWORKSHEETS

COLEGIO PEDAGÓGICO AMÉRICAS

Primaria

"Si puedes soñarlo, puedes hacerlo"

Tercer grado

Contesta:

¿Cuál es el disfraz que han usado más niños/as? .....

¿Cuántos niños/as se han disfrazado? .....

Escribe V (verdadero) o F (falso):

Tres personas se disfrazaron de esqueleto. .....

El disfraz que menos hemos visto ha sido el de demonio . .....

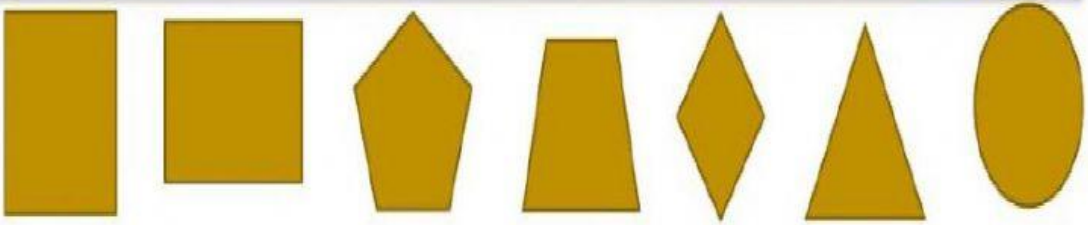

UNE CON FLECHAS CADA FIGURA PLANA CON SU NOMBRE

PENTÁGONO | CUADRADO | RECTÁNGULO | CÍRCULO | TRIÁNGULO | ROMBO | TRAPECIO

Suerte!!

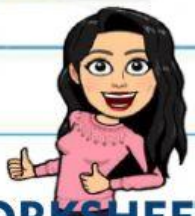

LIVEWORKSHEETS