1.

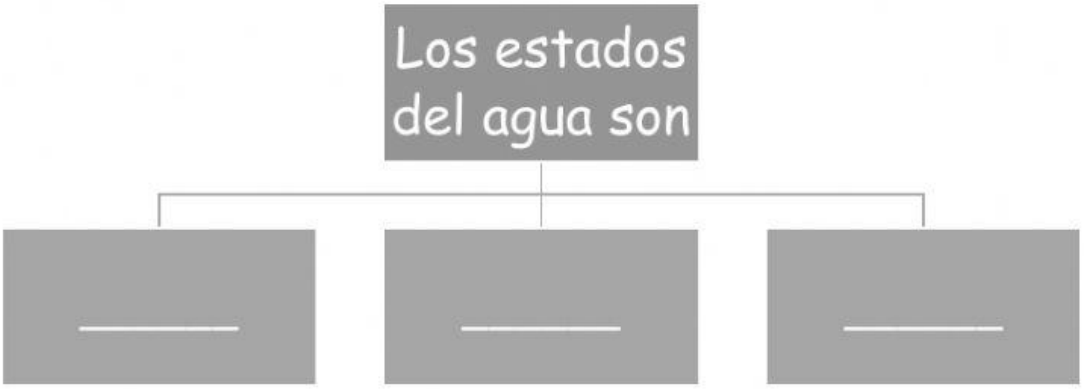

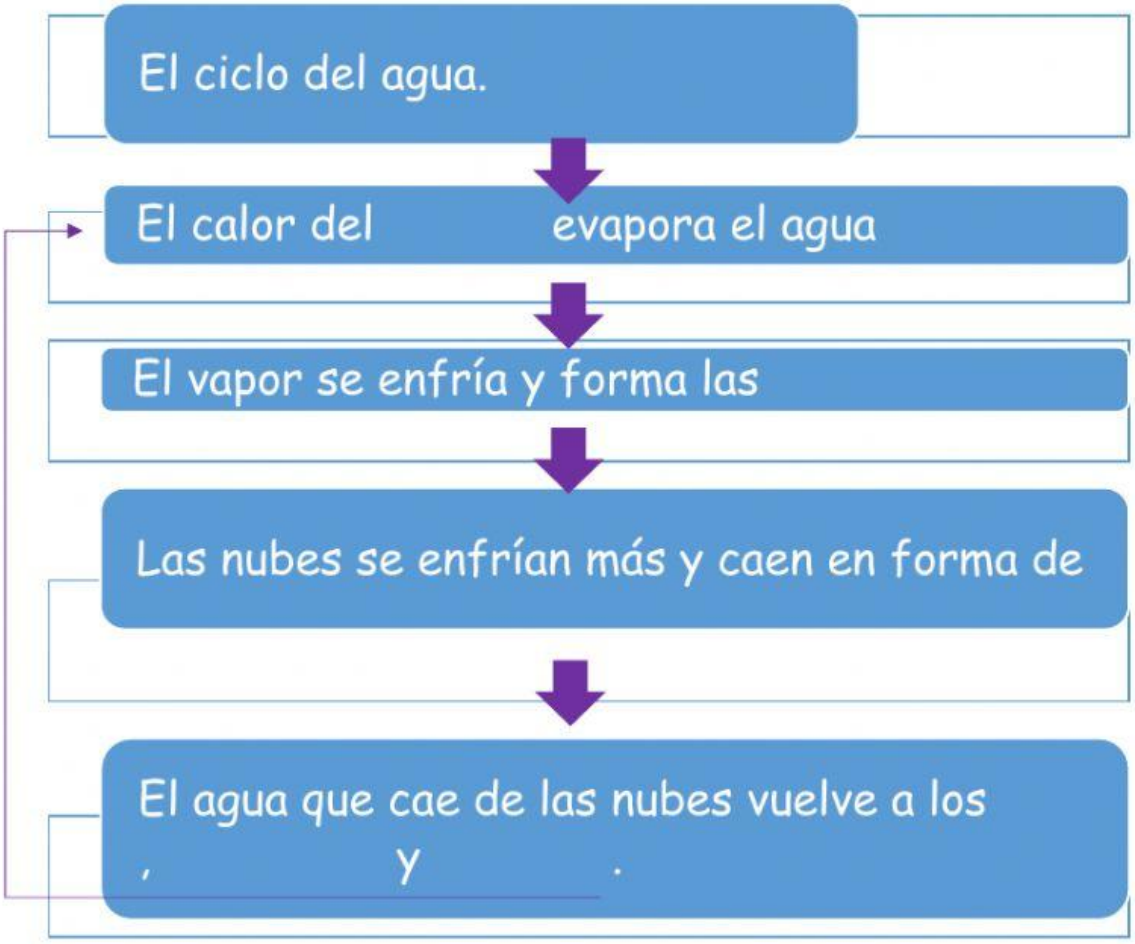

Completa los mapas conceptuales.

LIVEWORKSHEETS

2.

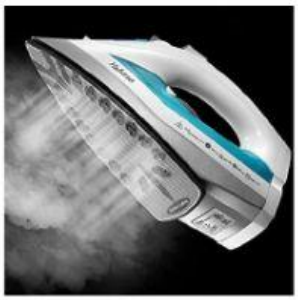

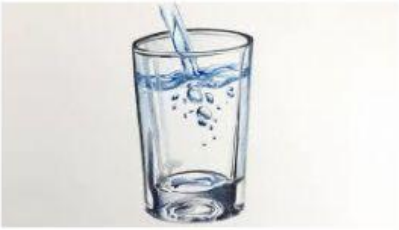

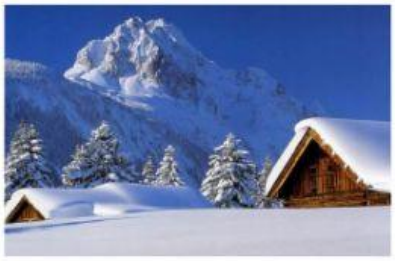

Observa las imágenes y selecciona cuál es el estado del agua en cada caso.

3.

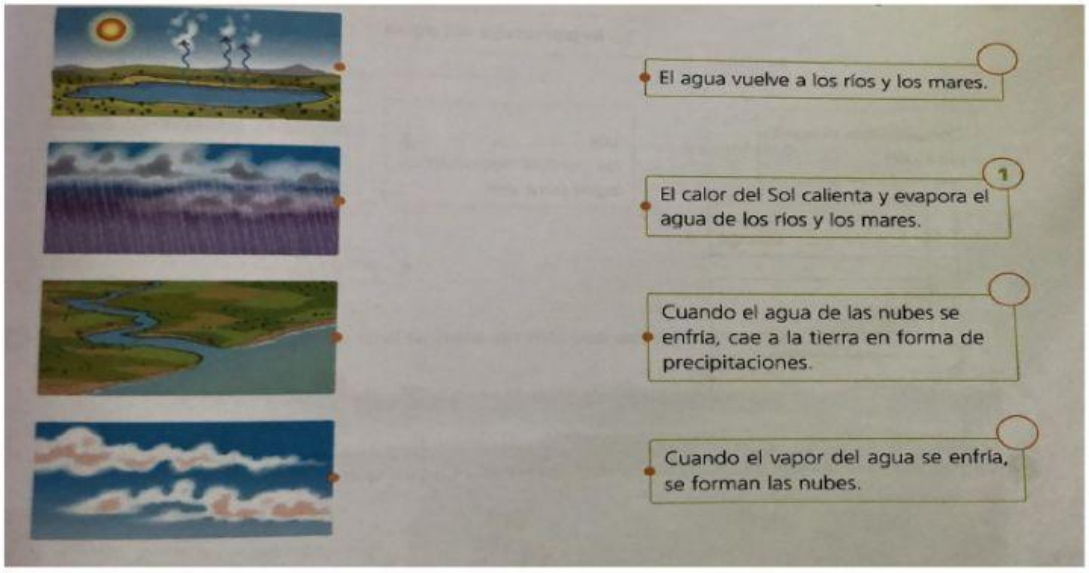

Relaciona los elementos de las dos columnas y numera los pasos del ciclo del agua.

4.

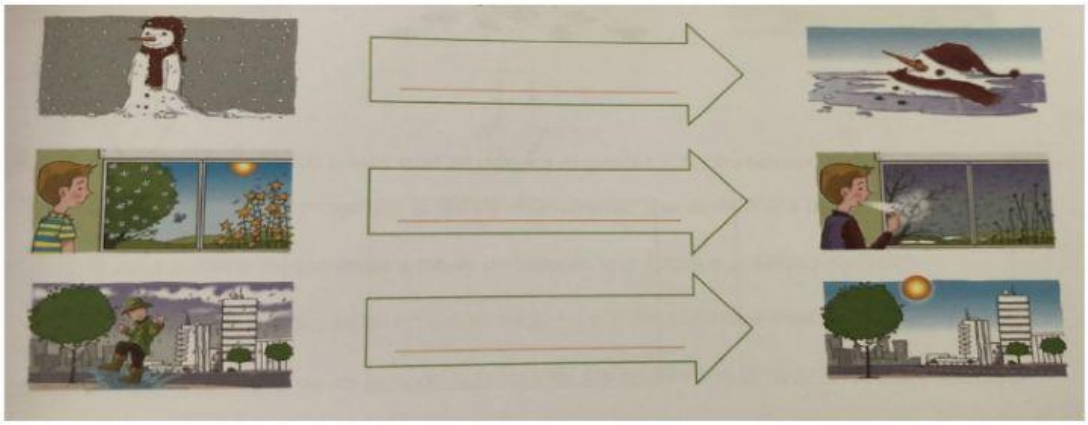

Observa cada pareja de dibujos y selecciona las palabras **aumento** o **disminución** según lo que haya ocurrido con la temperatura.

LIVEWORKSHEETS

LIVEWORKSHEETS