

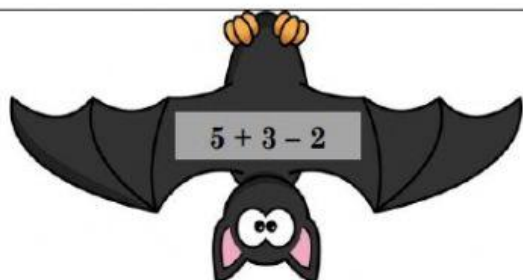
4º PRIMARIA – MATEMÁTICAS




**OPERACIONES
COMBINADAS**
CON NÚMEROS NATURALES

4º Primaria


LEE LA OPRACIÓN QUE HAY DENTRO DEL MURCIÉLAGO, APRIETA DONDE PONE SOLUCIÓN Y SELECCIONA LA RESPUESTA CORRECTA.




SOLUCIÓN



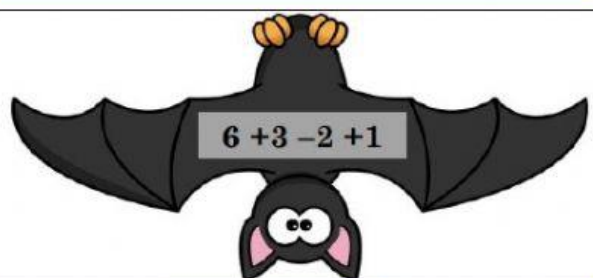
SOLUCIÓN



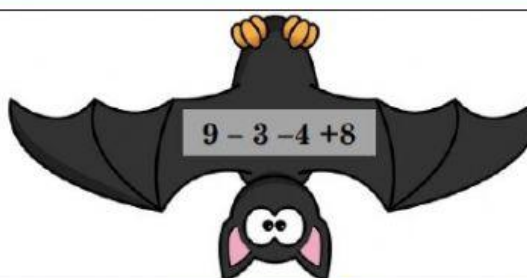
SOLUCIÓN



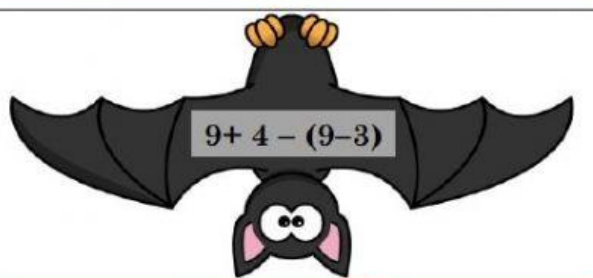
SOLUCIÓN



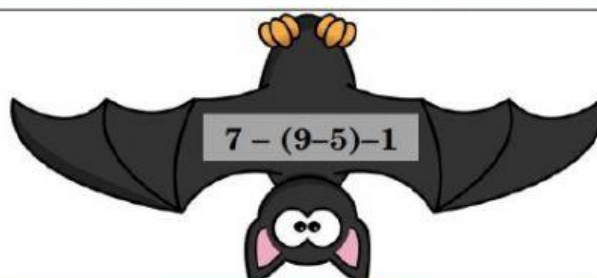
SOLUCIÓN



SOLUCIÓN



SOLUCIÓN



SOLUCIÓN