Nombre de Notas en Espacios del pentagrama
Por: Heraldo Siam.

Alumno: _____

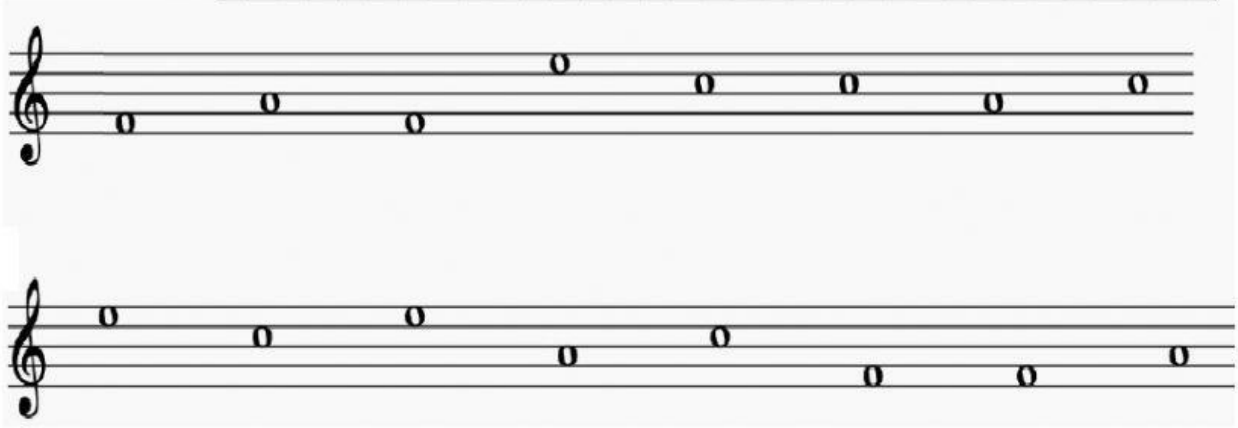

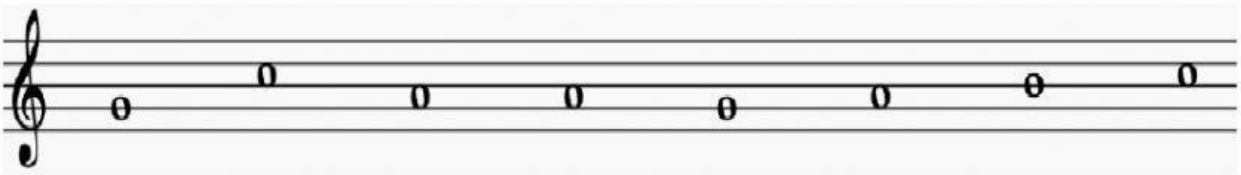

Estudiar los nombres de las siguientes notas sobre líneas.

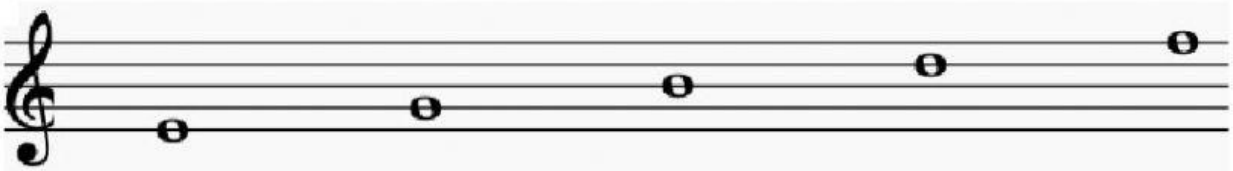

Mi Sol Si Re8 Fa8

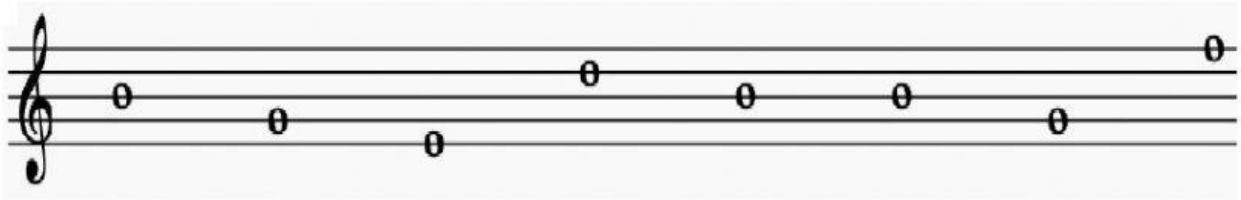

Resuelve el siguiente pentagrama.

LIVEWORKSHEETS